3-4 года

Развиваем интеллект

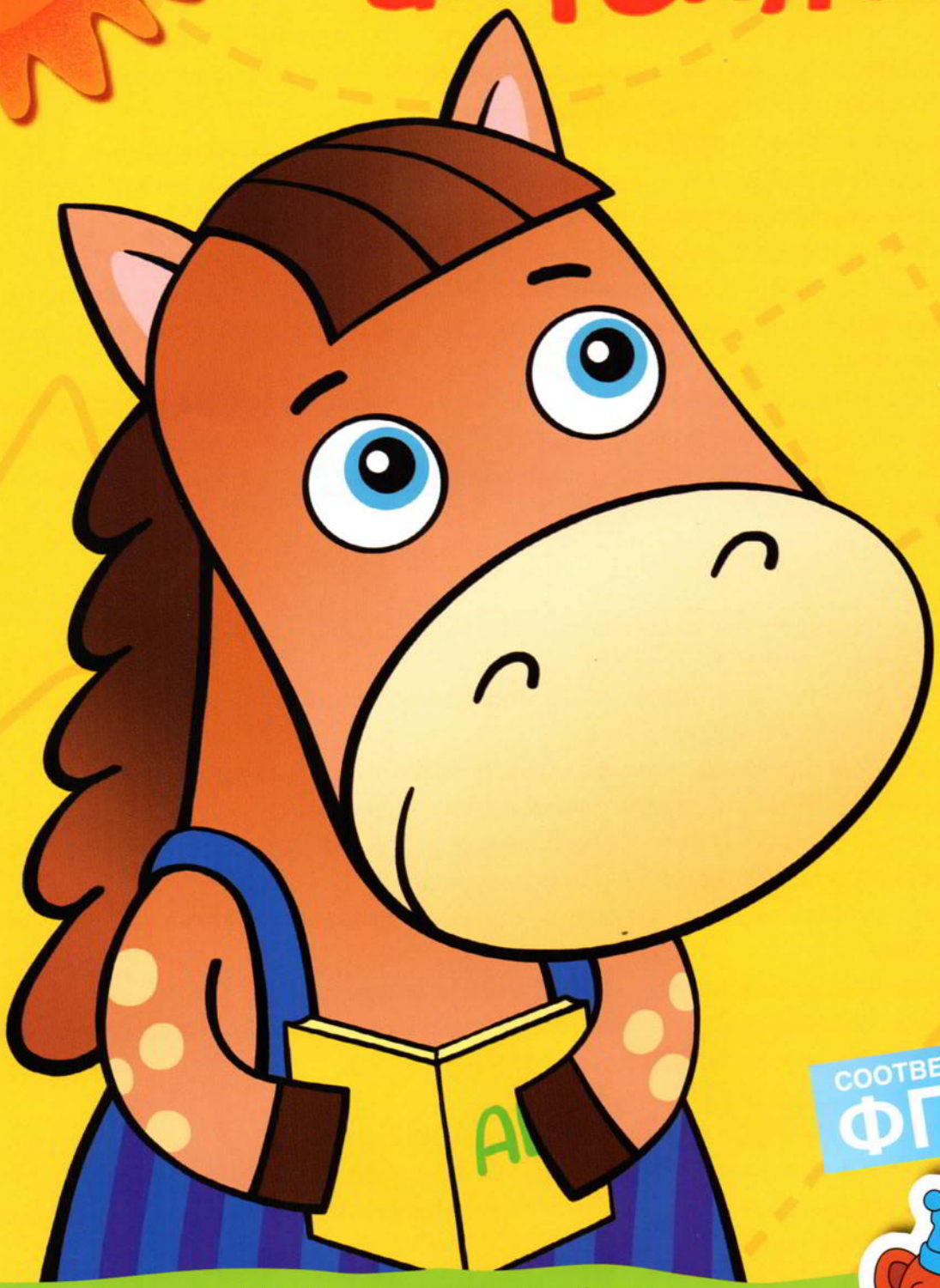

СООТВЕТСТВУЕТ ФГОС

Дошкольная мозаика

с наклейками

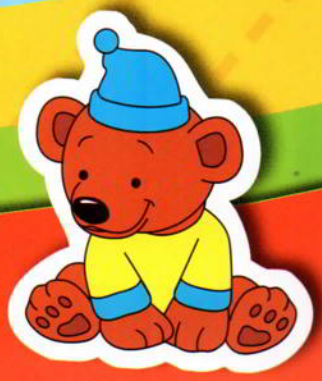

КОНТУРЫ ПРЕДМЕТОВ

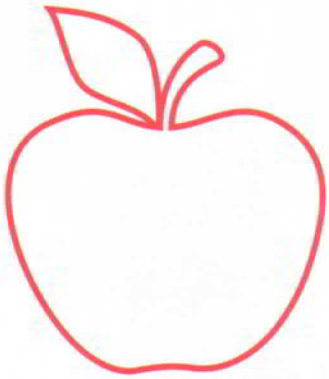

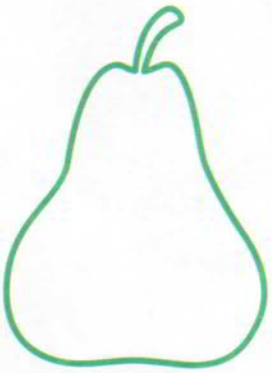

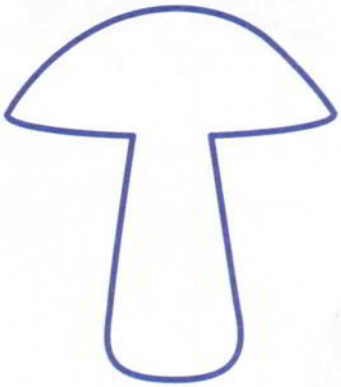

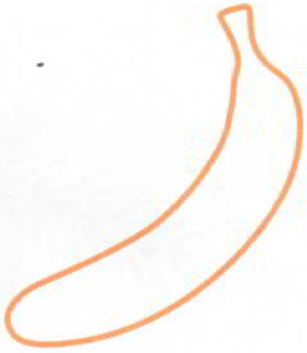

Контуры каких предметов изображены на картинке?
Найди в наклейках эти предметы и приклей
на страничку поверх контуров.

ФРАГМЕНТЫ ИЗОБРАЖЕНИЯ

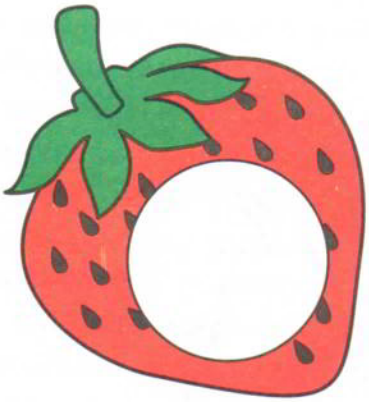

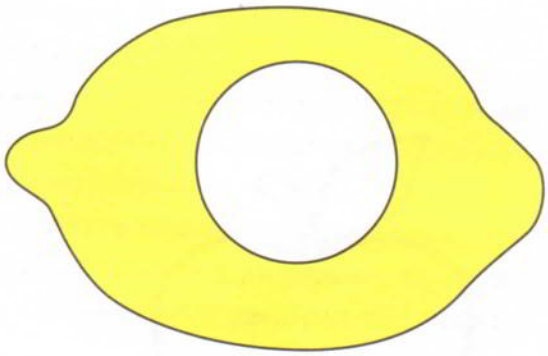

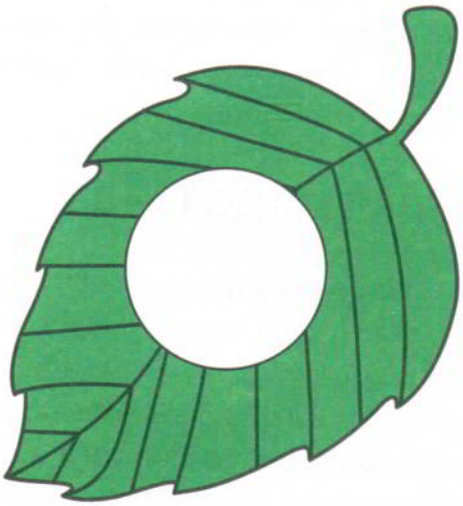

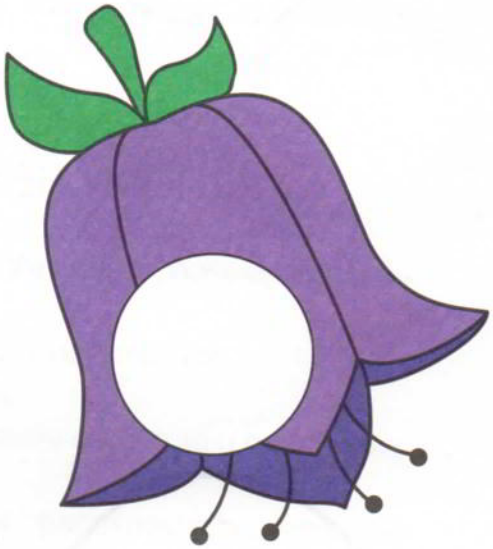

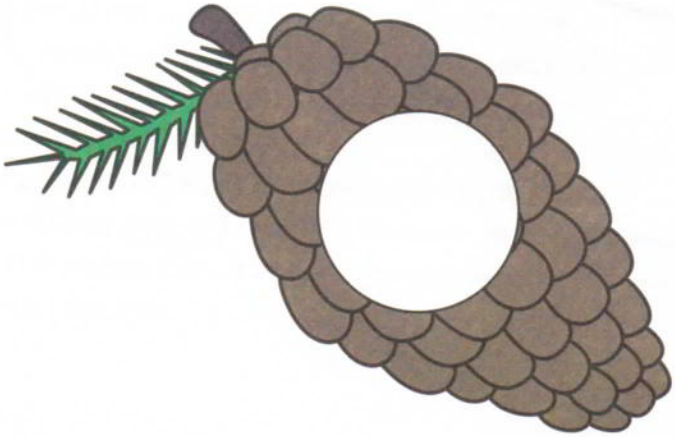

Подбери в наклейках недостающие фрагменты предметов и приклей в пустые кружки́.

ФРАГМЕНТЫ ИЗОБРАЖЕНИЯ

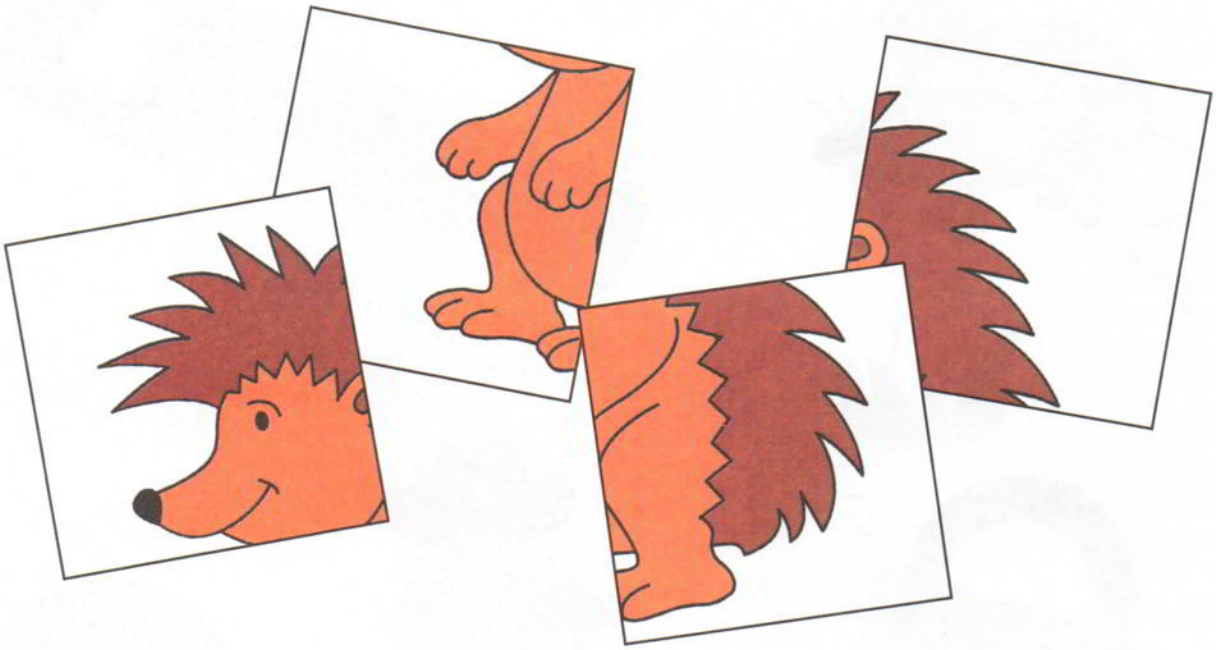

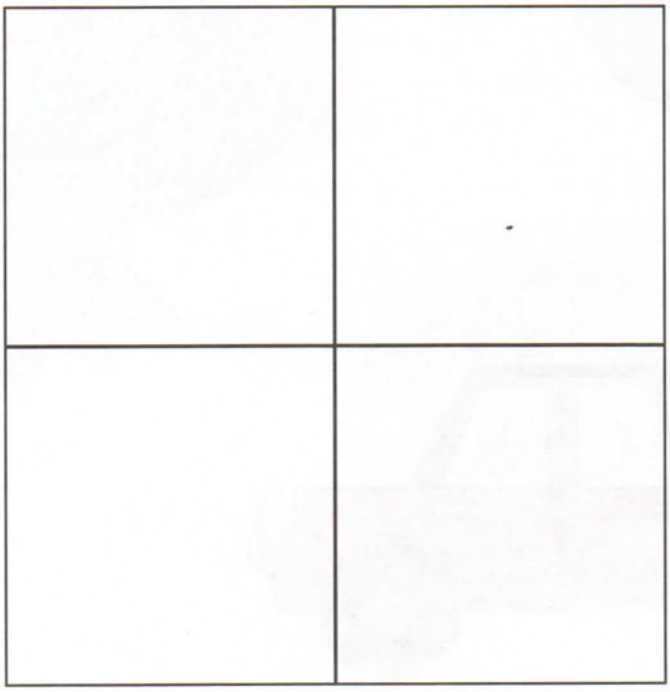

Рассмотри части картинки. Кто на них нарисован? Соедини части линиями с пустыми клетками так, чтобы получилась целая картинка.

НЕДОСТАЮЩИЕ ДЕТАЛИ

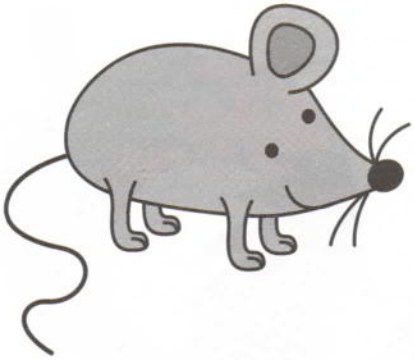

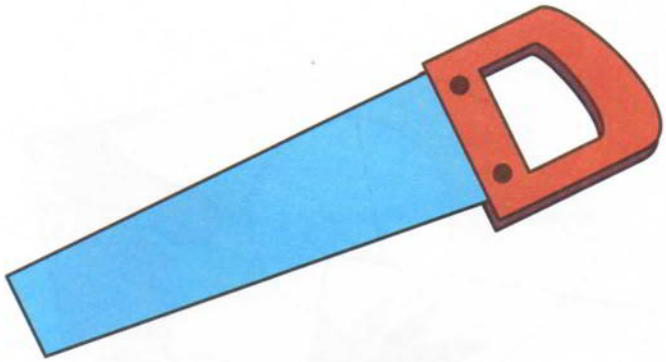

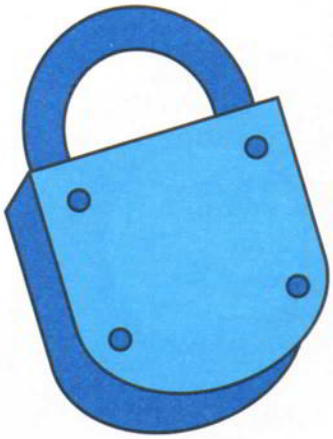

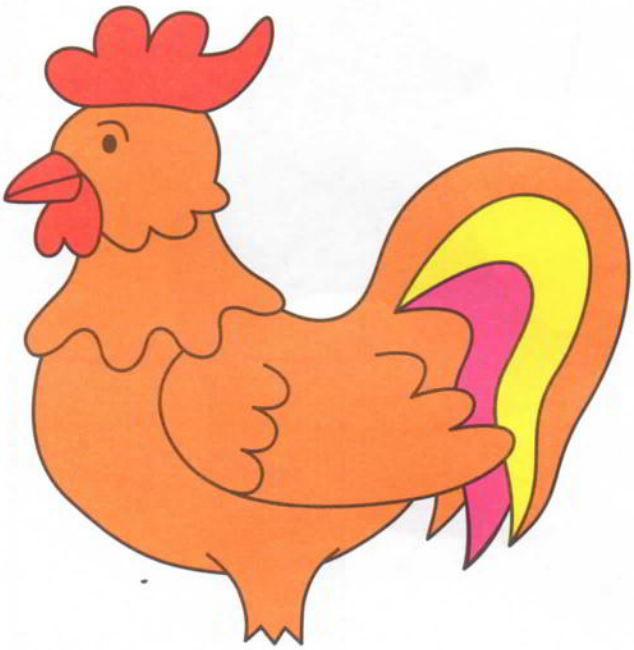

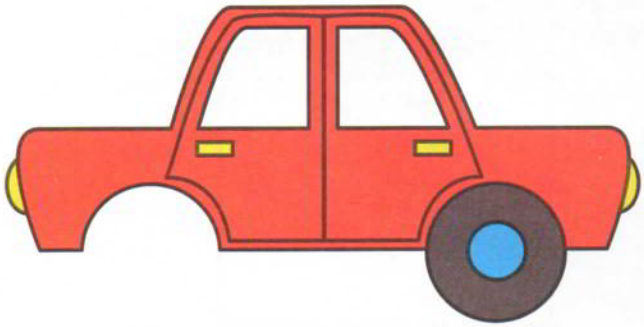

Рисунки на этой странице не дорисованы.
Чего не хватает на каждом?

НЕДОСТАЮЩИЕ ДЕТАЛИ

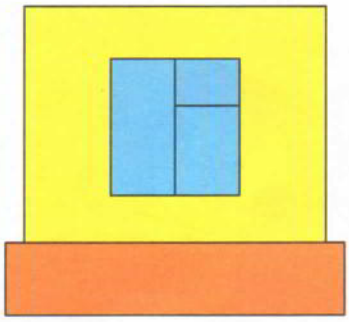

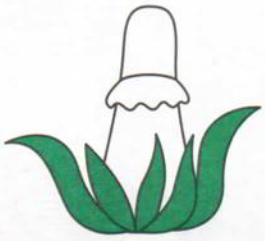

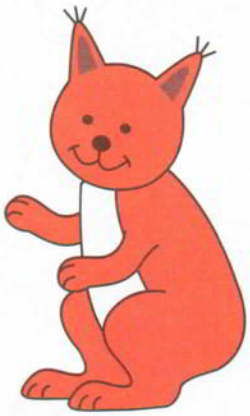

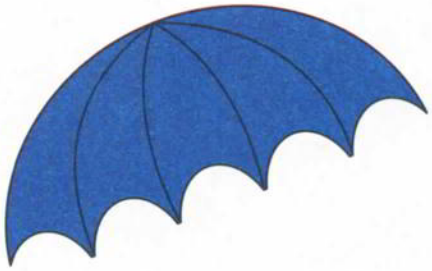

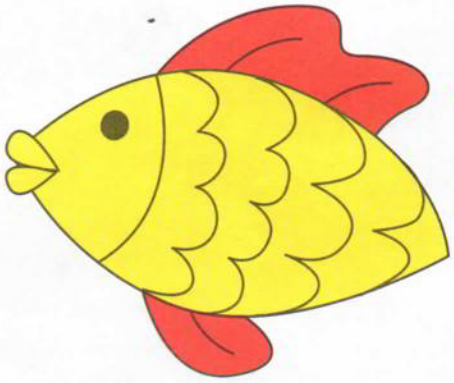

Рассмотри и назови рисунки. Чего на них не хватает? Найди недостающие детали в наклейках и приклей.

СРАВНЕНИЕ КАРТИНОК

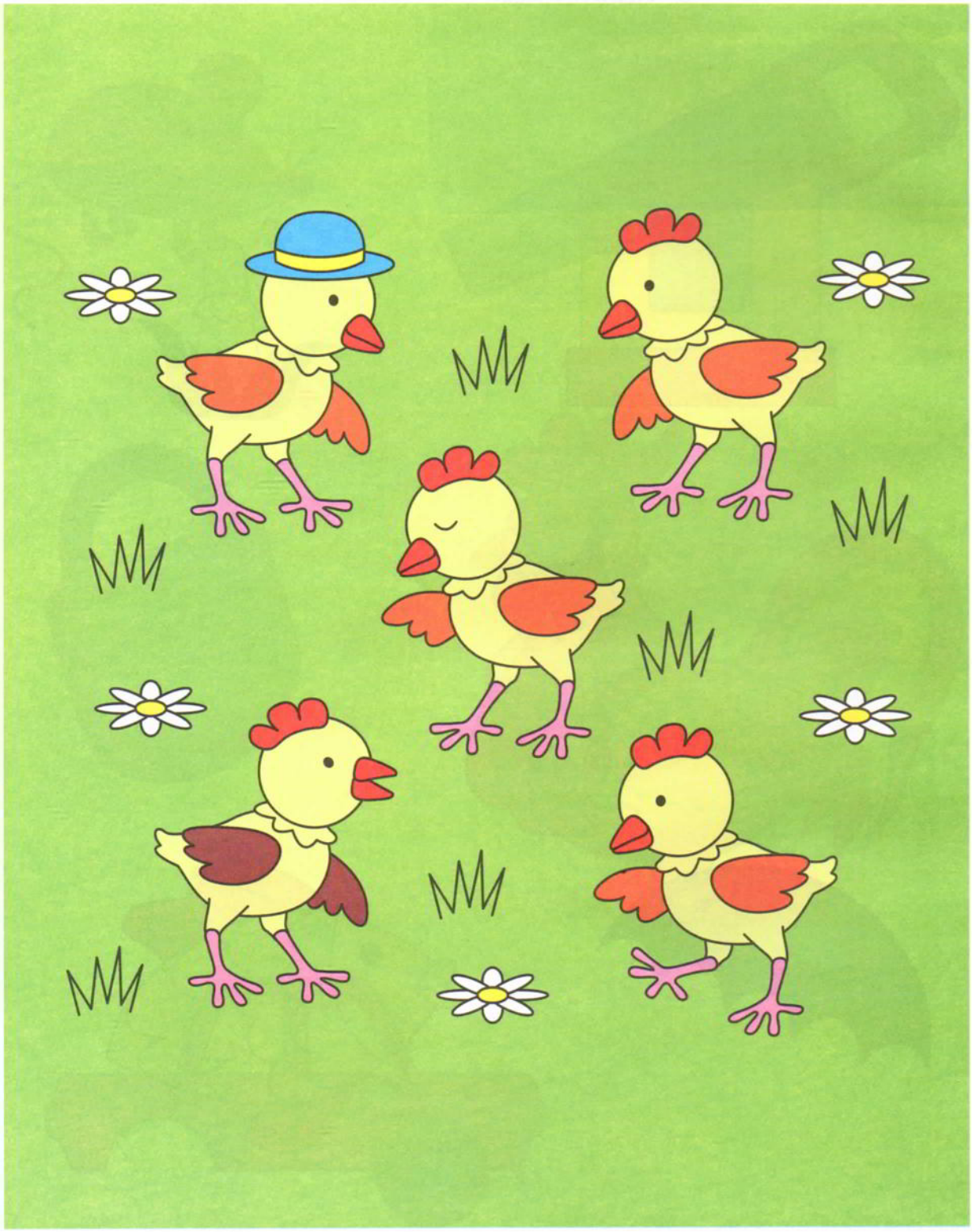

Чем похожи все цыплята на картинке?
А чем они различаются?

СРАВНЕНИЕ КАРТИНОК

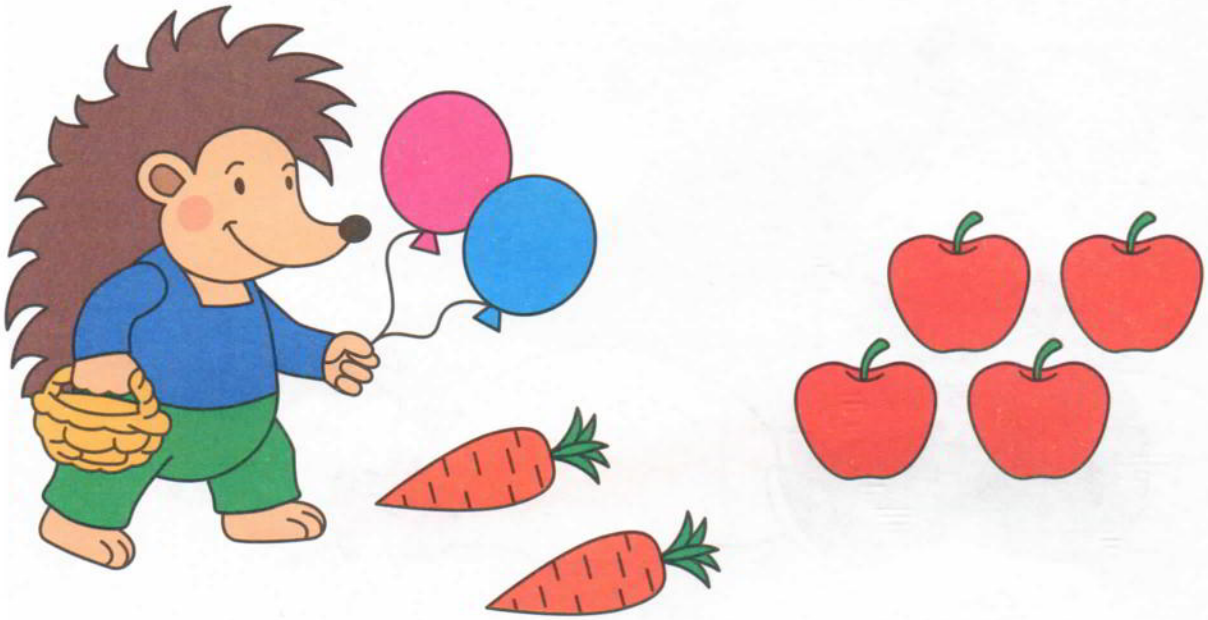

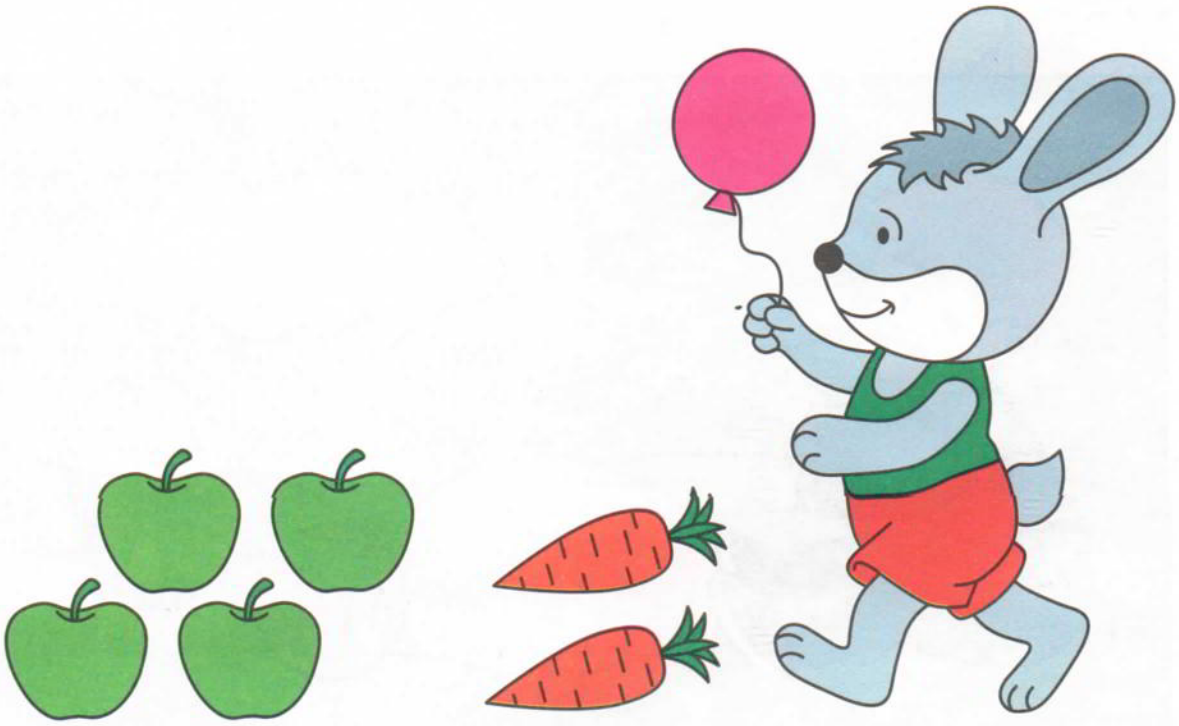

Назови зверят и предметы рядом с ними.
Что на картинках одинаковое, а что – разное?

СРАВНЕНИЕ КАРТИНОК

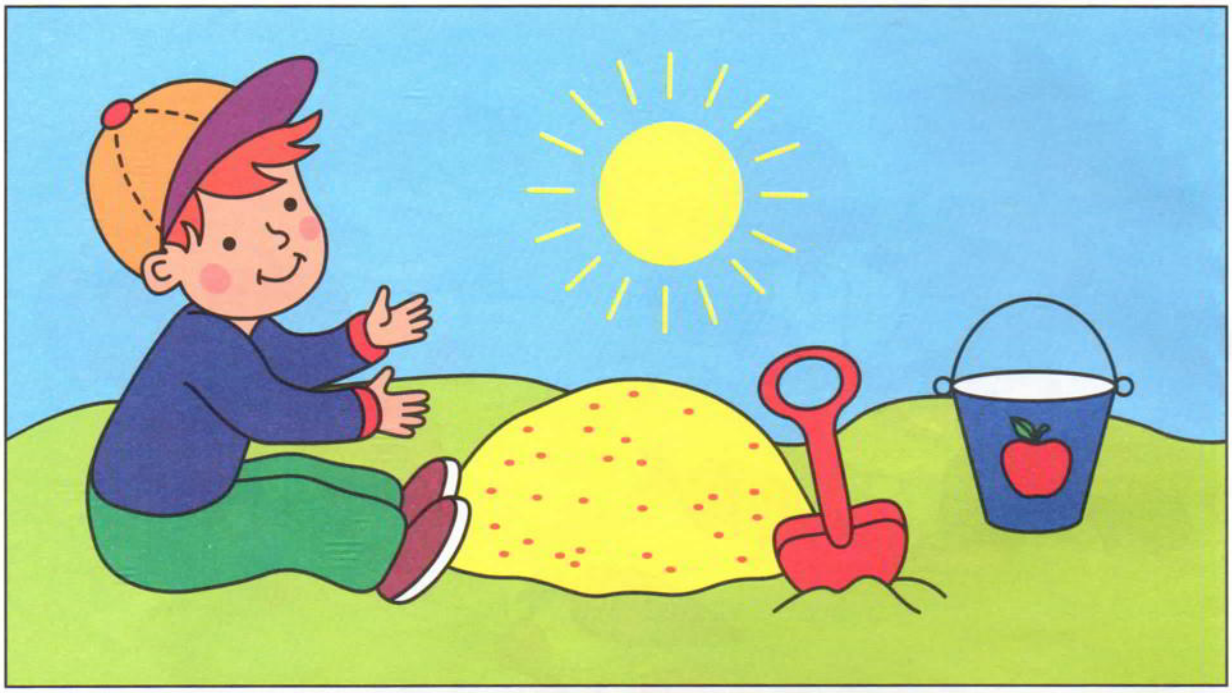

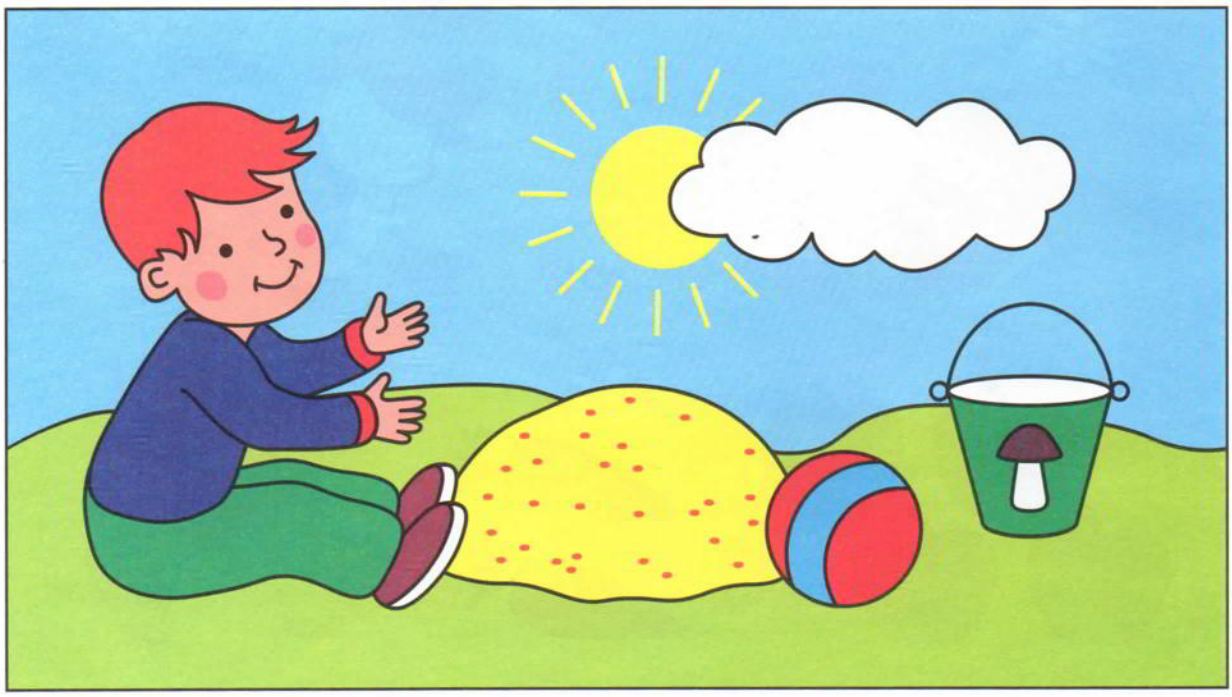

Найди четыре отличия между картинками.

СКРЫТАЯ КАРТИНКА

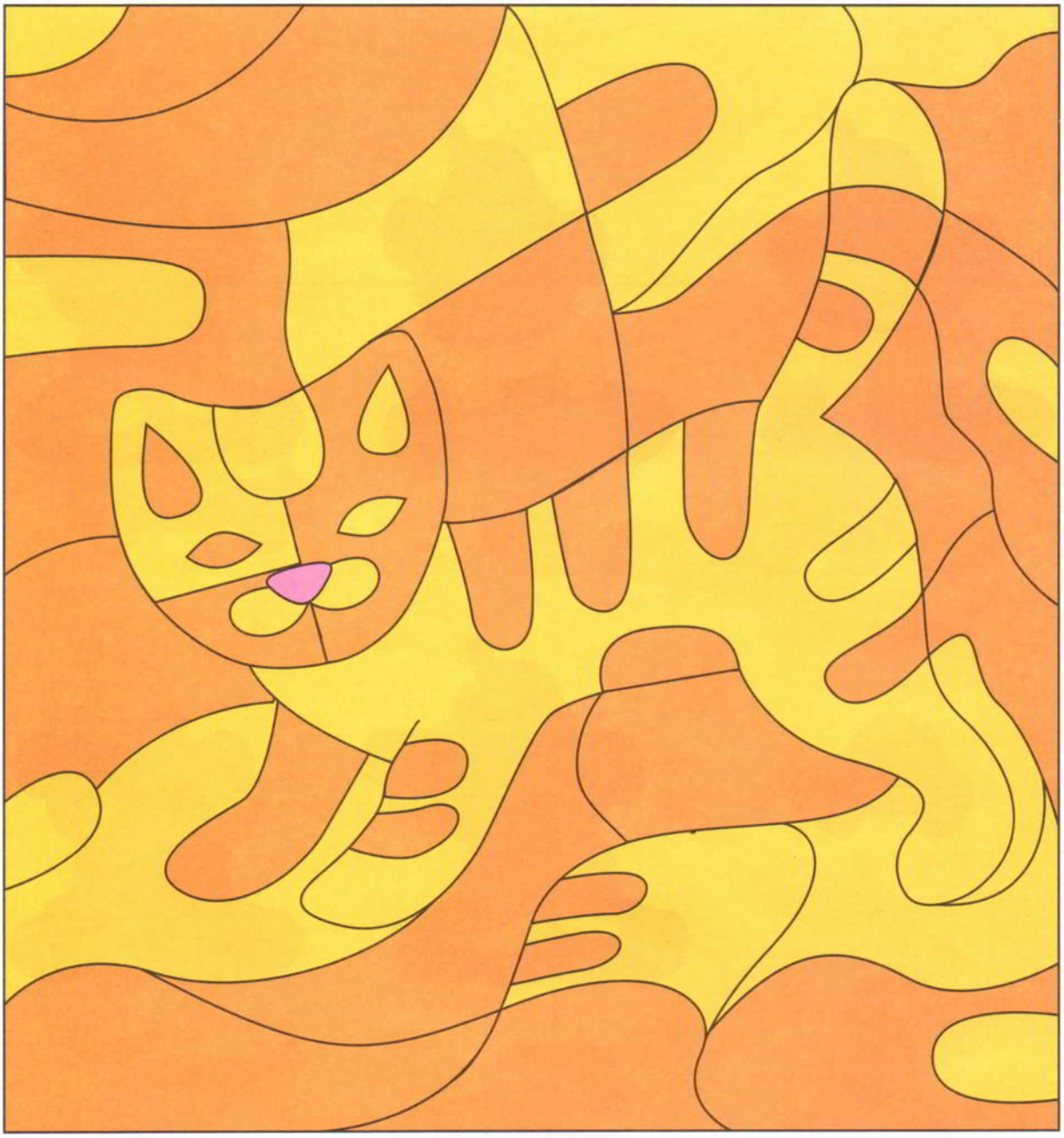

Какое домашнее животное «спряталось» на рисунке?
Найди его и назови.

ОДИНАКОВОЕ И РАЗНОЕ

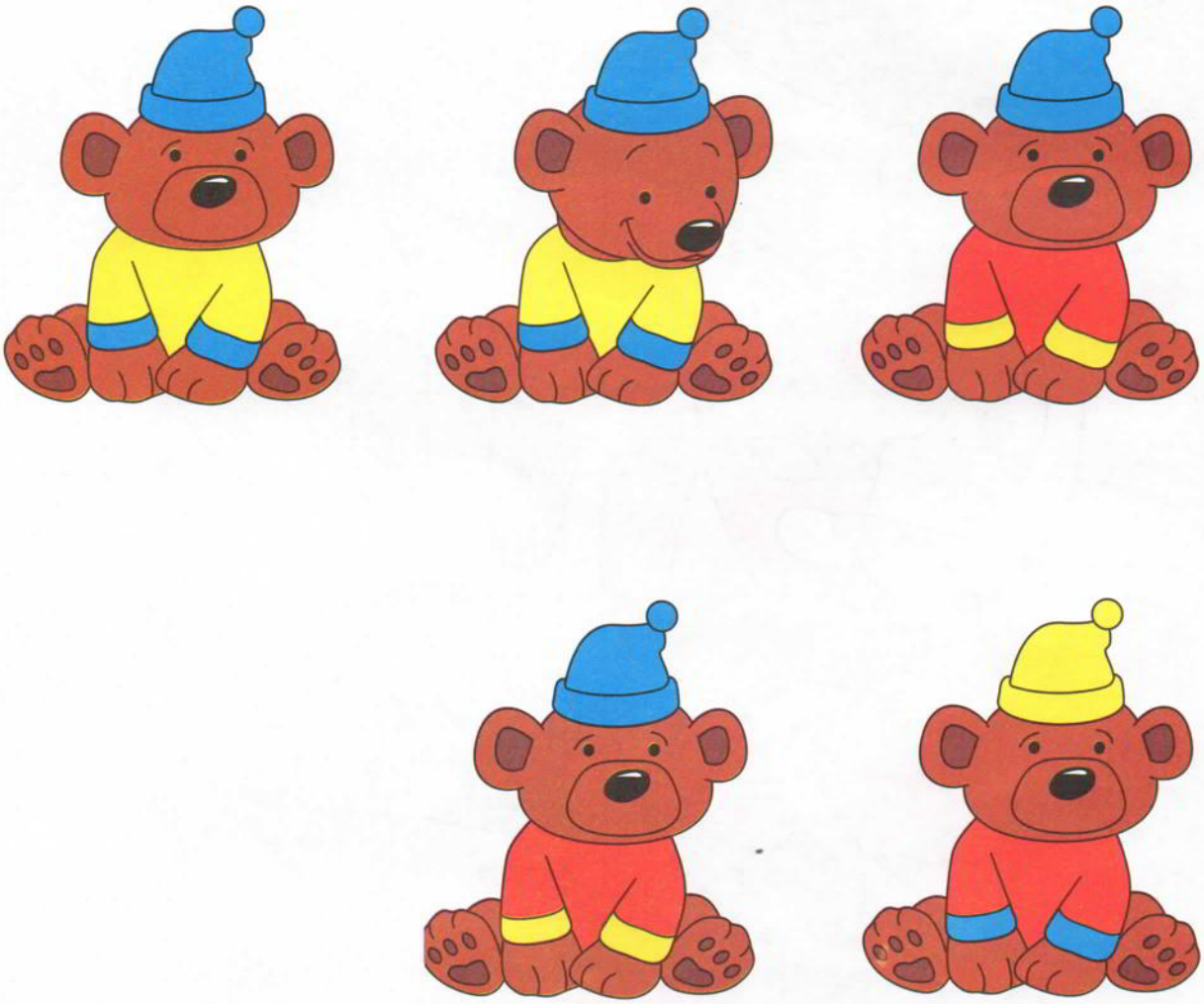

Покажи двух одинаковых мишек.
Найди в наклейках ещё одного мишку и приклей.
С каким мишкой он составит пару?

ОДИНАКОВОЕ И РАЗНОЕ

Наклей в рамку самолёт, машину и вертолёт.
Найди такие же рисунки под рамкой
и обведи карандашом.

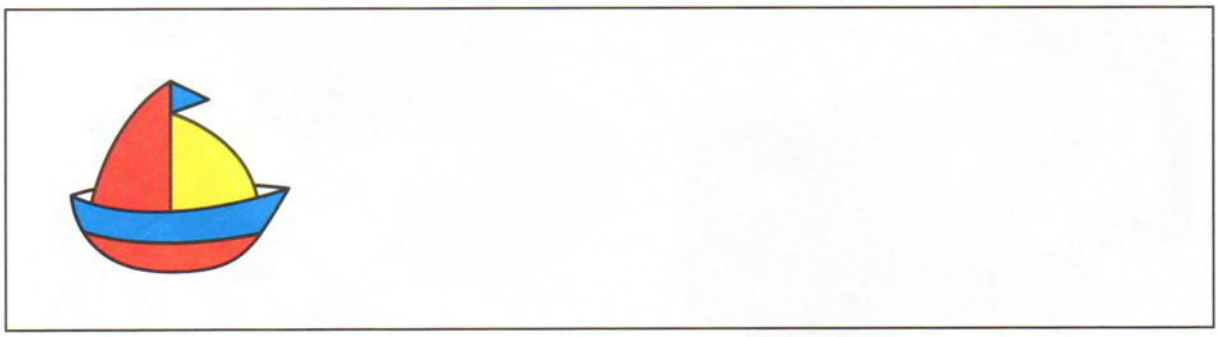

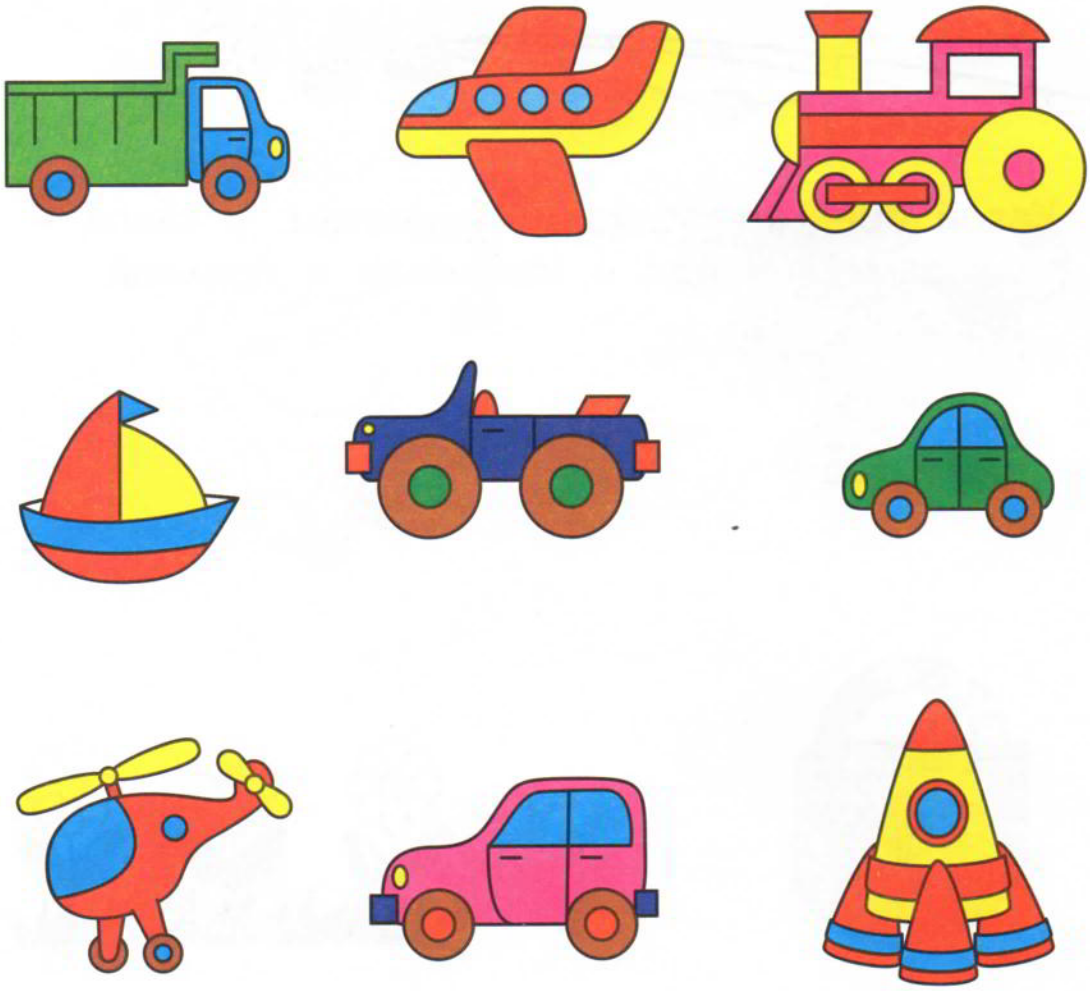

Найди предметы, которые подходят друг к другу, и соедини их линиями.

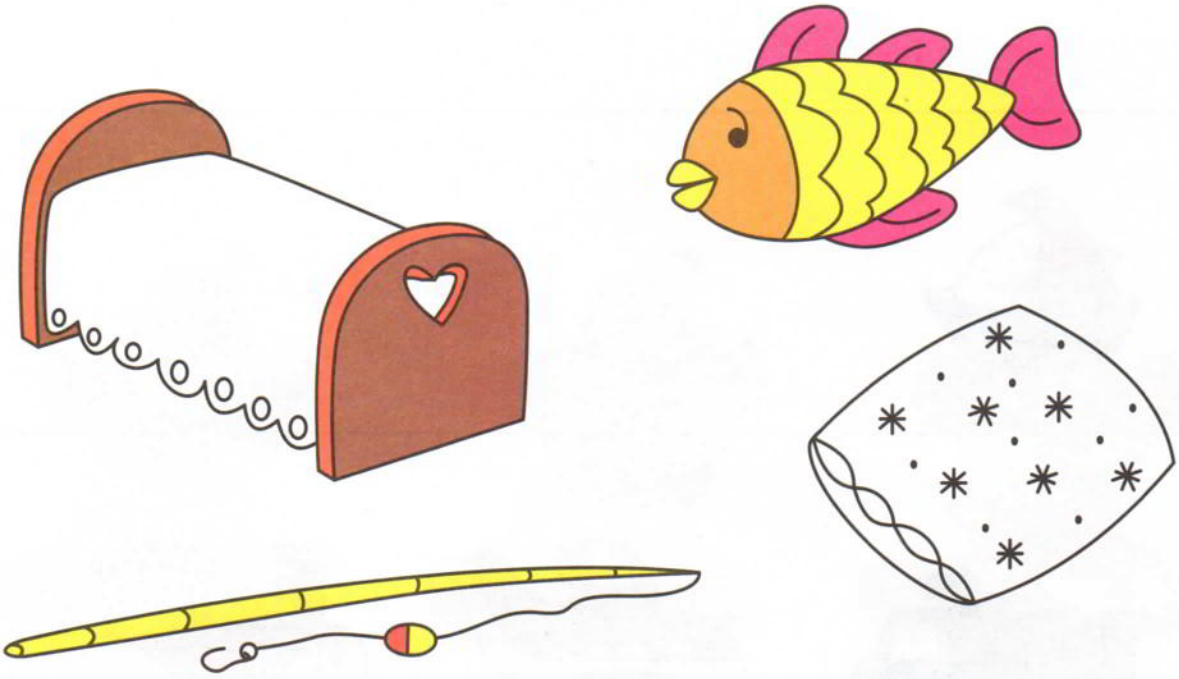

Какой предмет подходит к цветам, а какой – к замку́? Найди в наклейках и приклей.

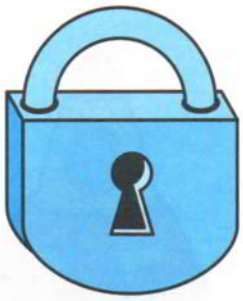

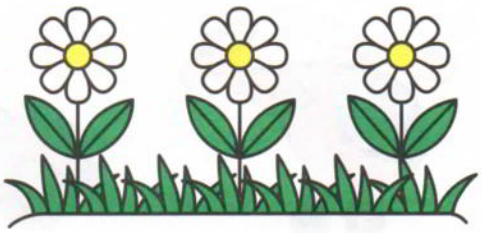

ЛОГИЧЕСКИЕ ПАРЫ

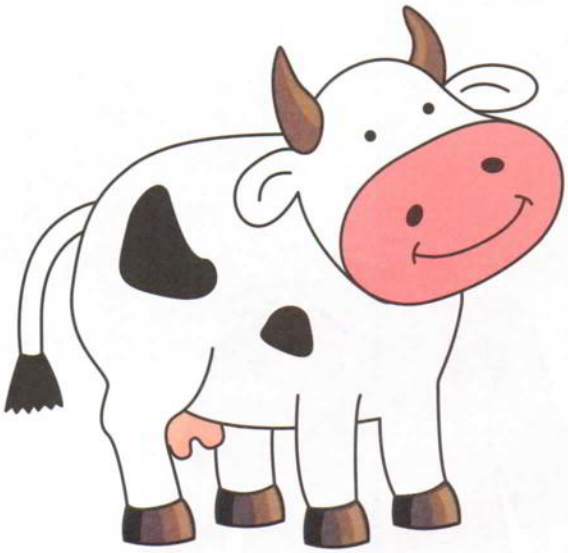

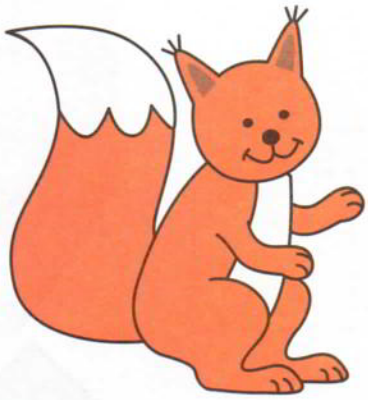

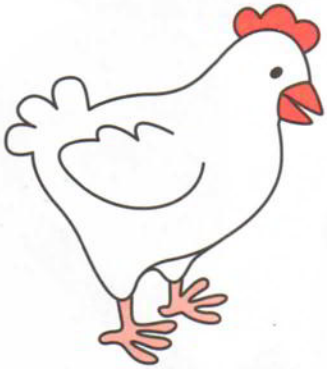

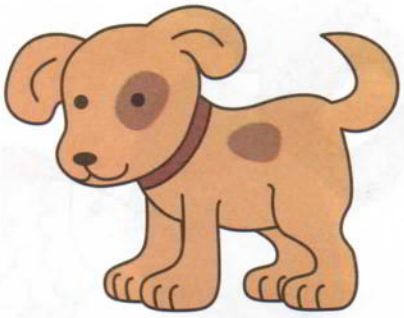

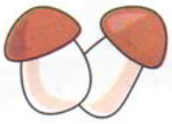

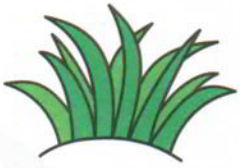

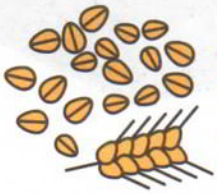

Назови всех животных. Подбери каждому животному еду. Кому какого лакомства не хватает? Найди этот предмет в наклейках и приклей.

ЛОГИЧЕСКИЕ ПАРЫ

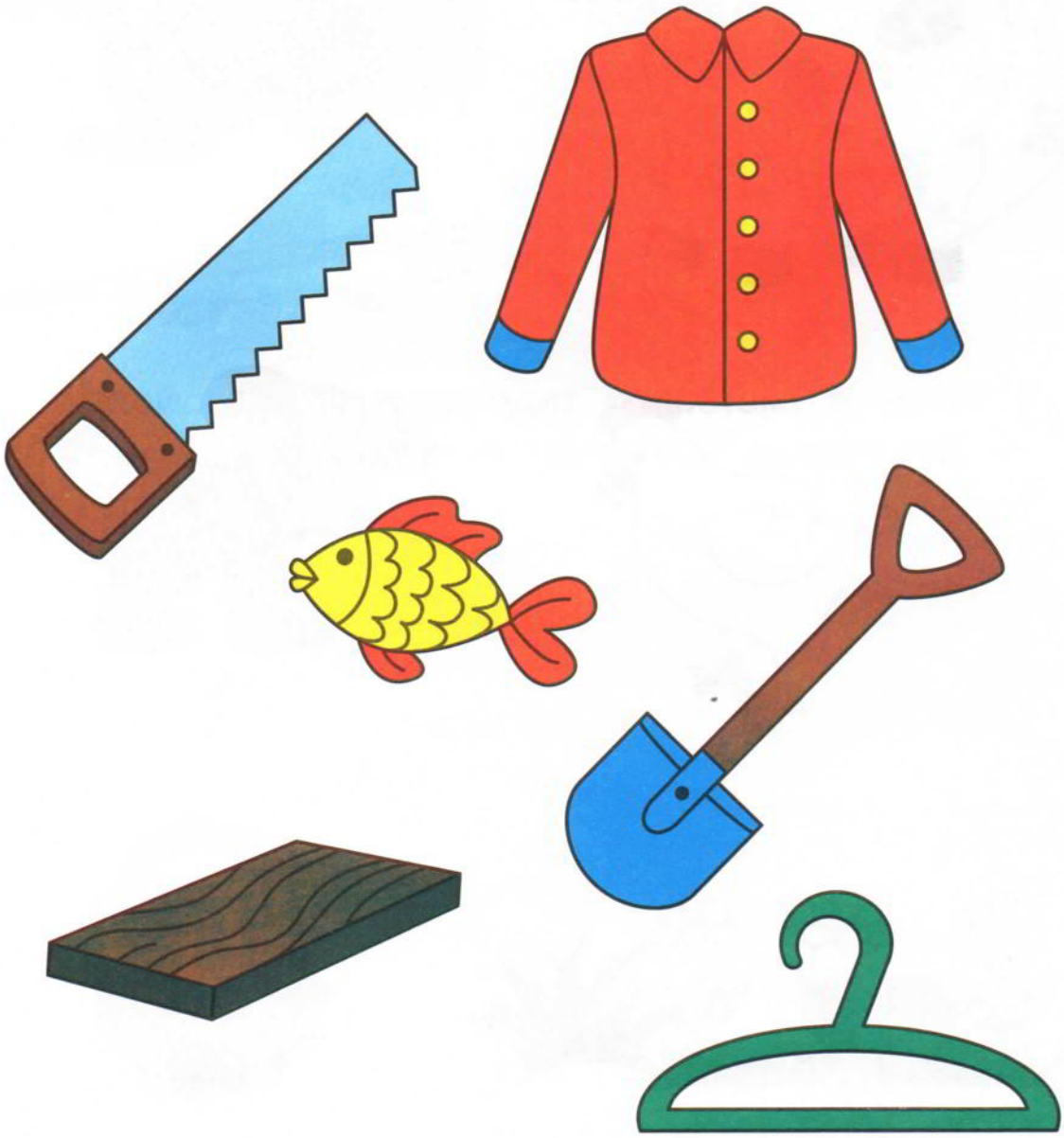

Наклей аквариум и ведро. Покажи, какой предмет к какому подходит, и соедини рисунки линиями.

ЛОГИЧЕСКИЕ ЗАДАЧИ

Покажи не самый маленький и не красный кубик.

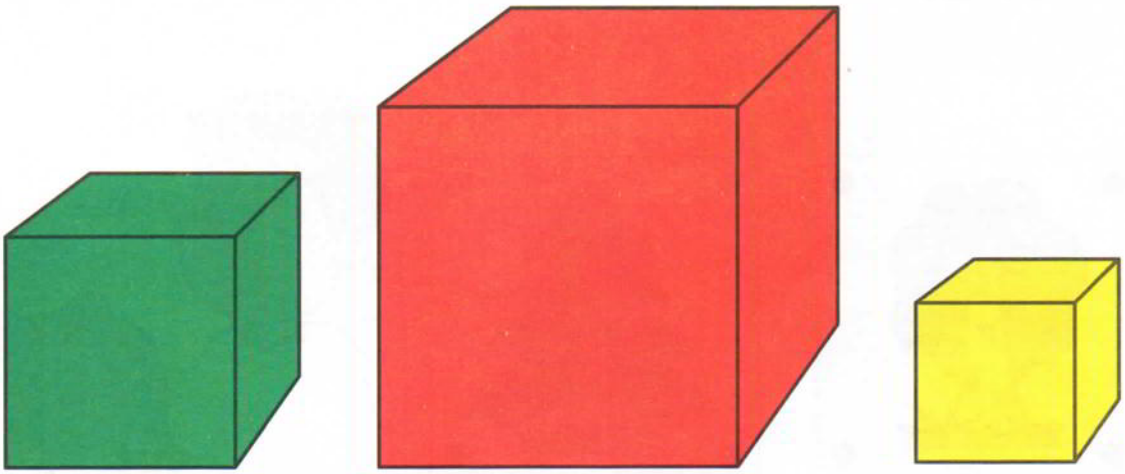

Покажи не самый большой и не синий шарик.

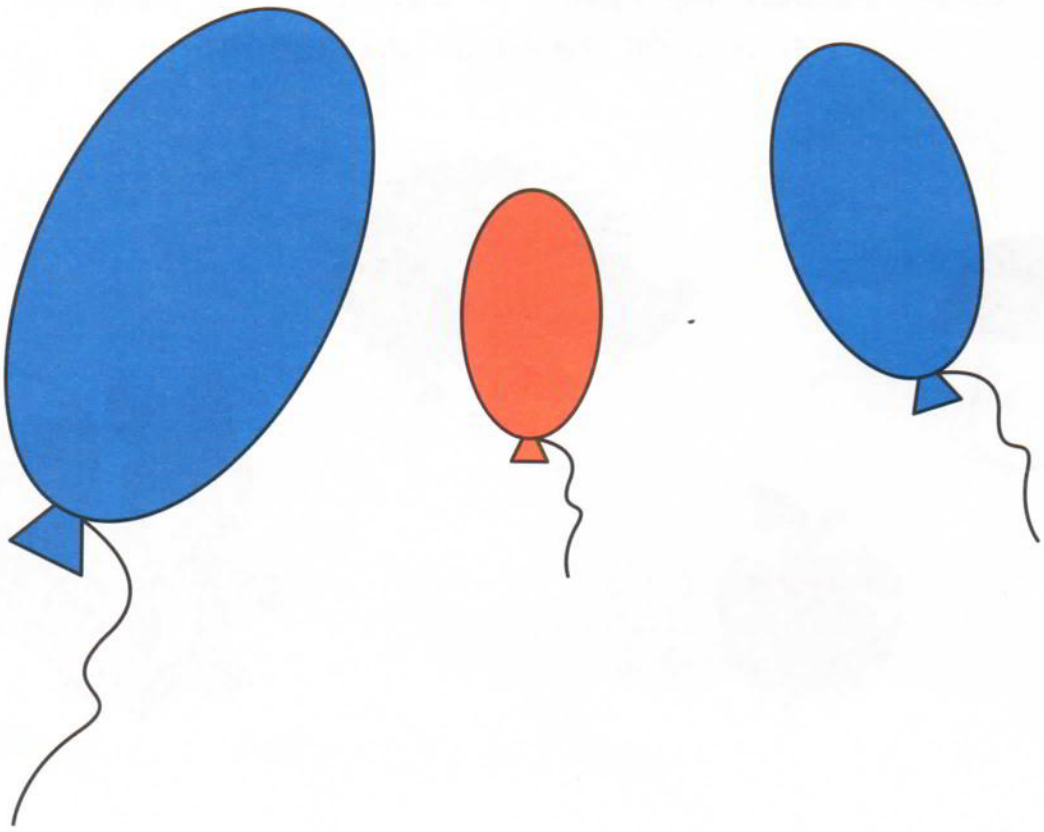

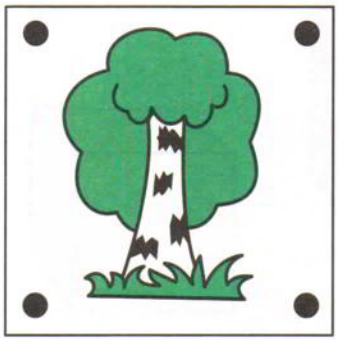

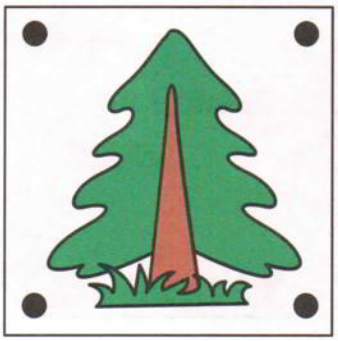

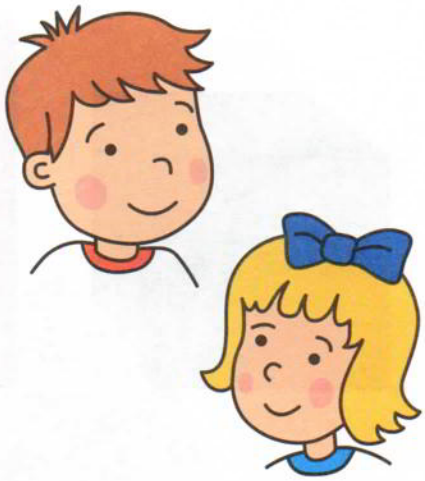

Миша и Таня нарисовали деревья.
Миша нарисовал не ёлку, а Таня – не берёзу.
Какое дерево нарисовала Таня, а какое – Миша?

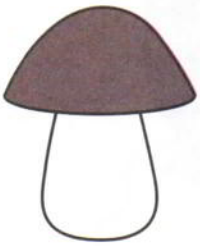

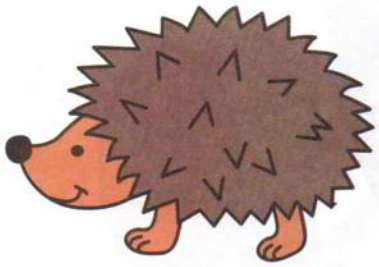

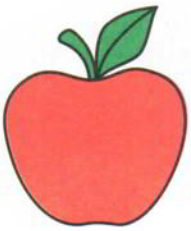

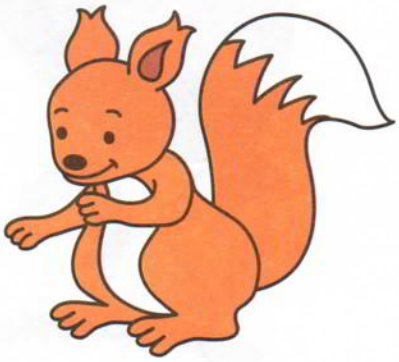

Зверята нашли гриб и яблоко.
Ёжик нашёл не гриб, а белка – не яблоко.
Что нашёл каждый из зверят?

ПРОТИВОПОЛОЖНОСТИ

Покажи на картинке самого высокого и самого низкого жирафа.

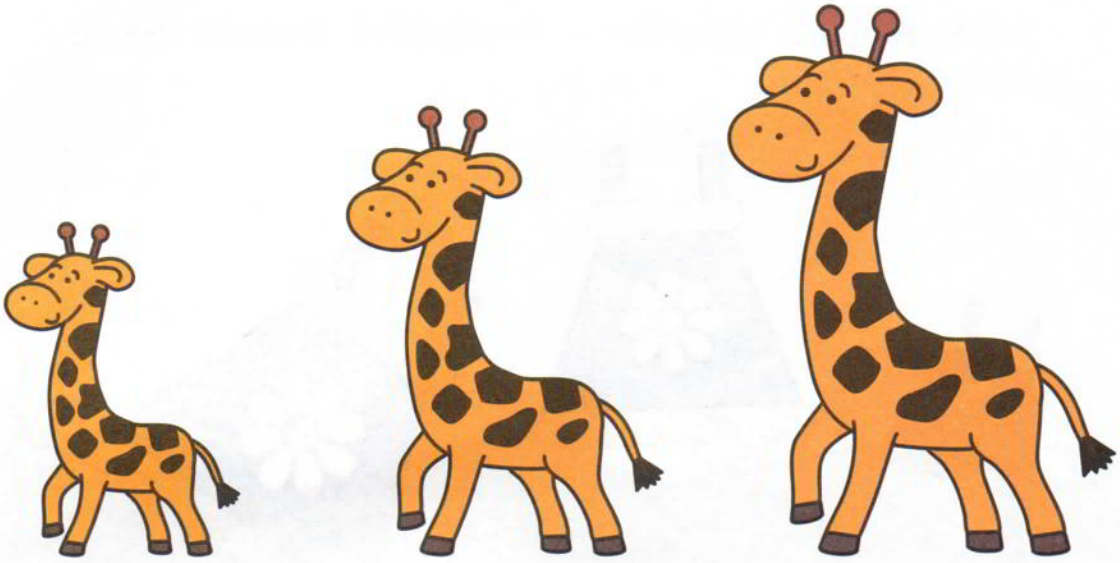

Покажи самый высокий и самый низкий дом.

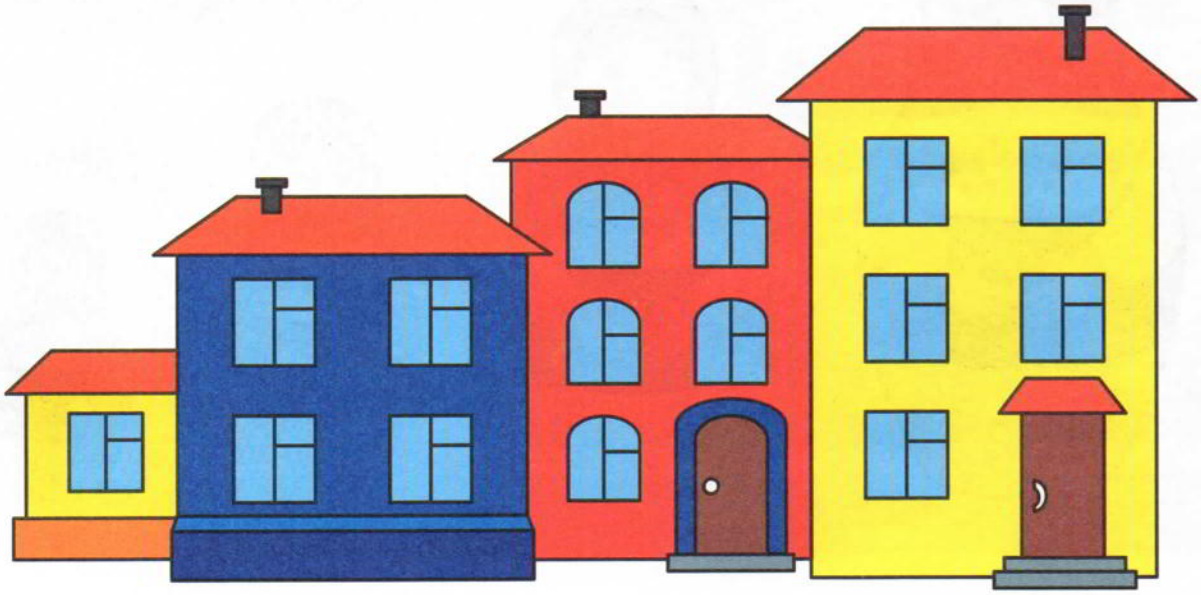

ПРОТИВОПОЛОЖНОСТИ

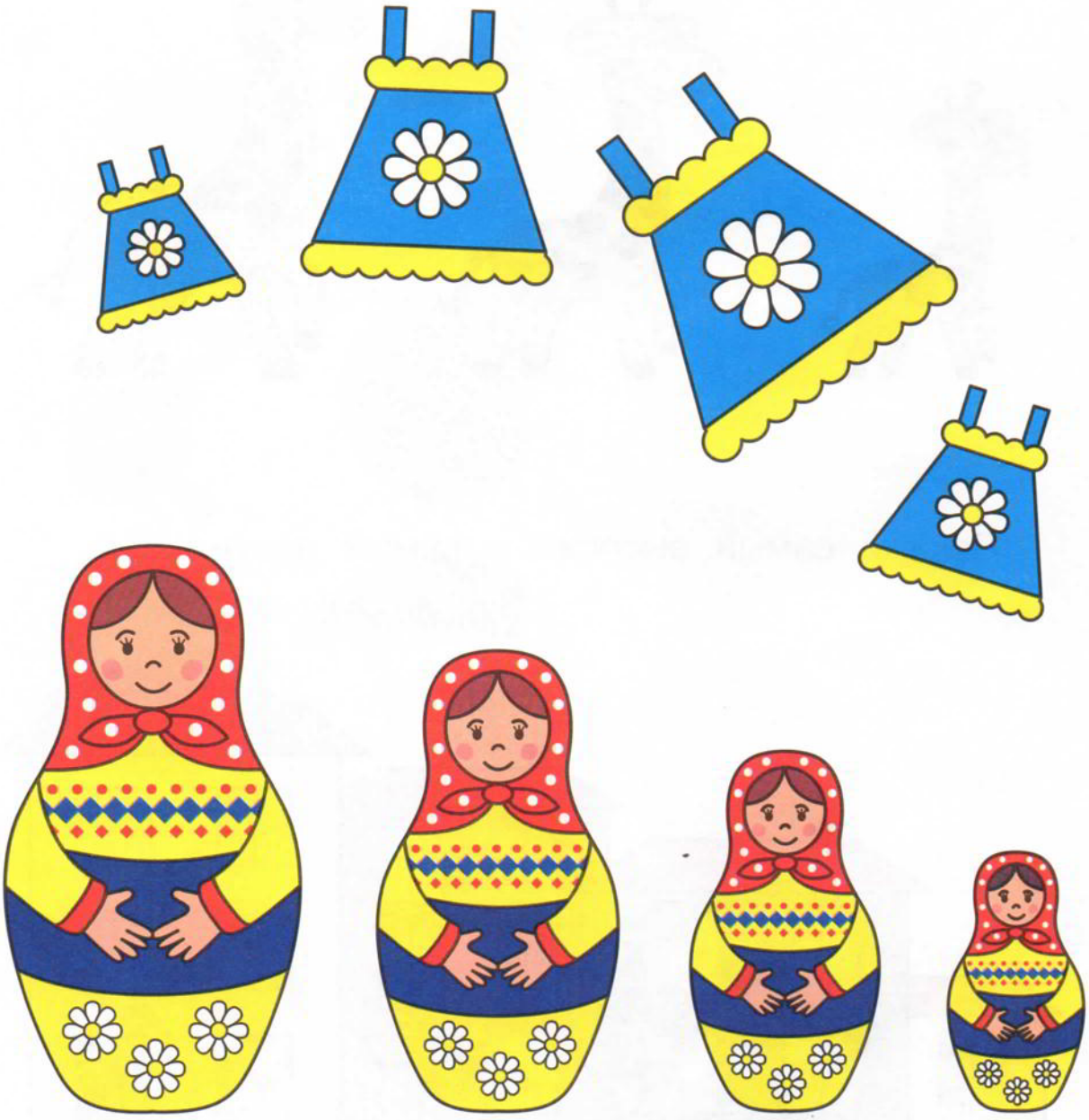

Покажи самую большую и самую маленькую матрёшку. Подбери каждой матрёшке фартук по размеру.

ПРОТИВОПОЛОЖНОСТИ

Покажи самую узкую и самую широкую дорожку.
Найди в наклейках и приклей: на самую
узкую дорожку – божью коровку,
а на самую широкую – мишку с флажком.

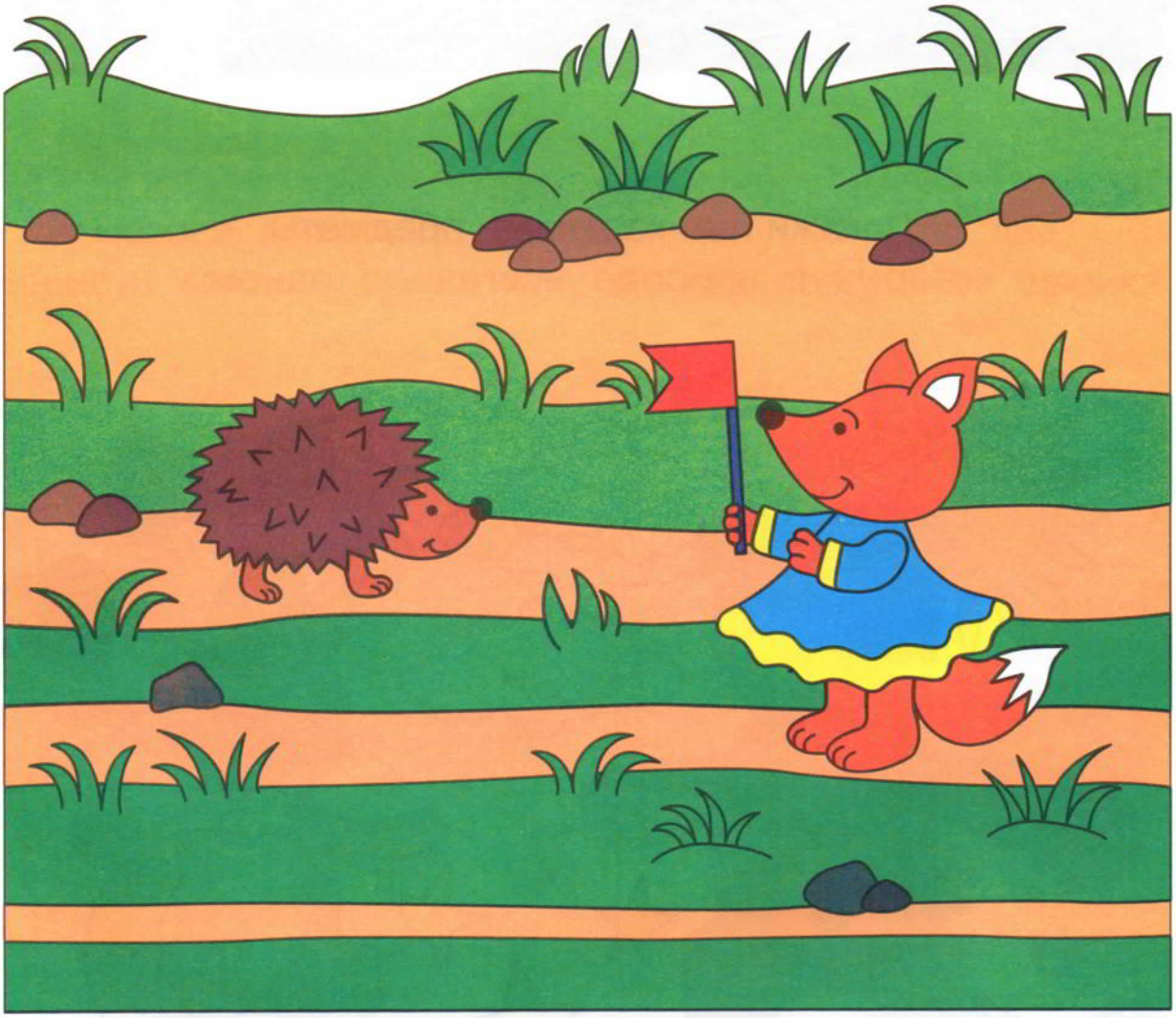

Это цифра 1. На картинке ОДИН кит.

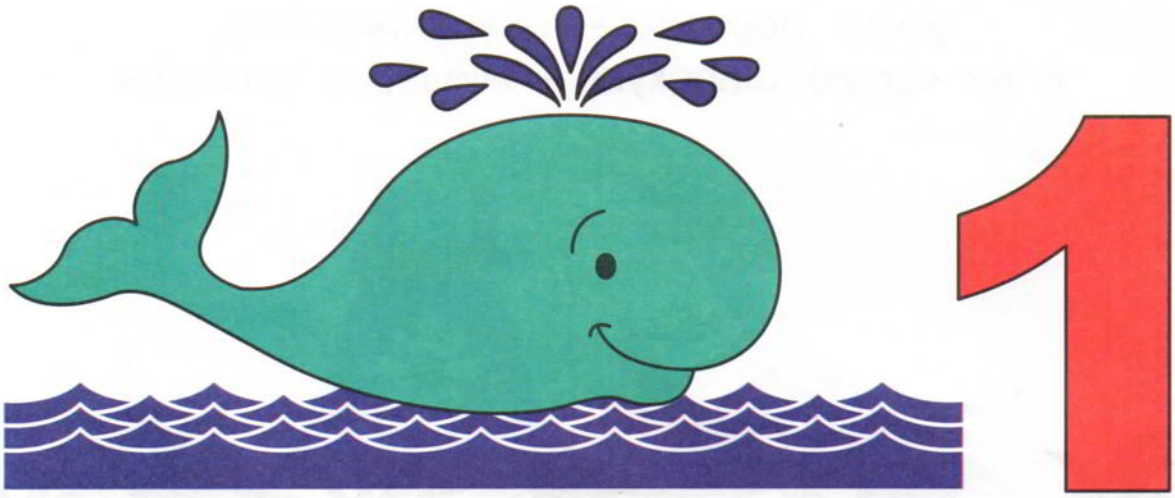

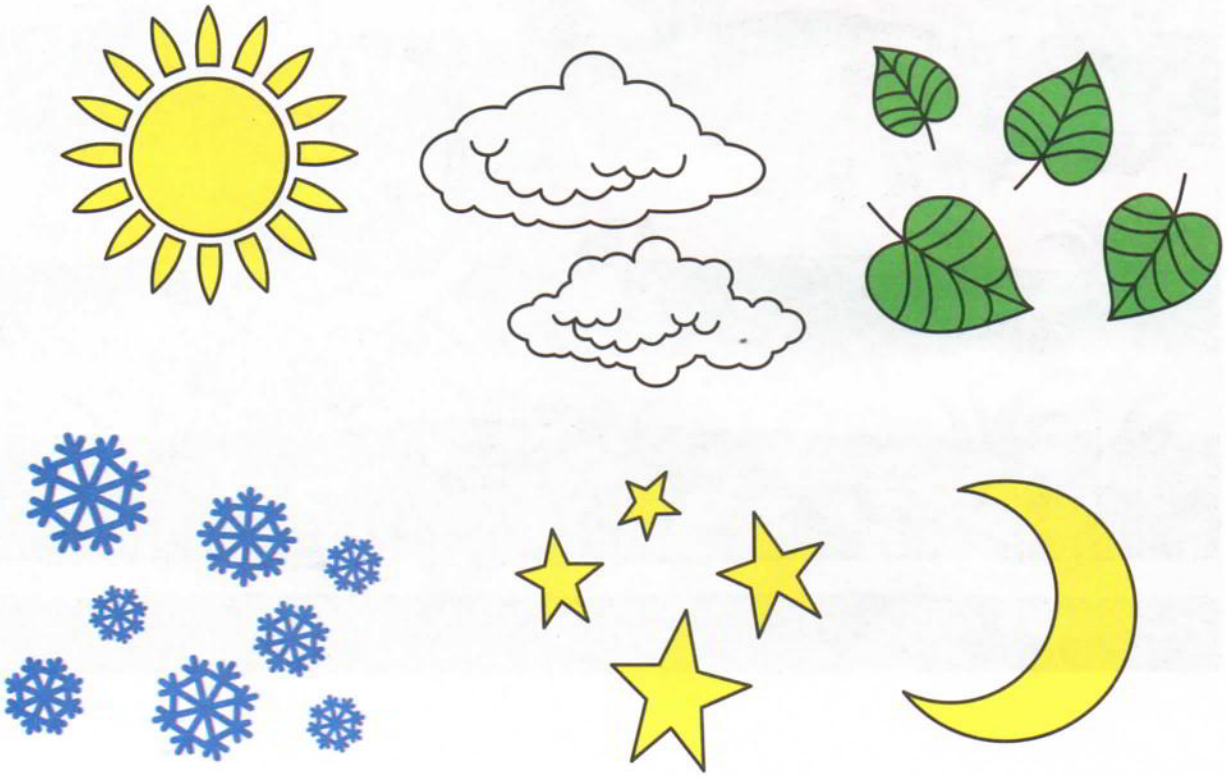

Покажи на картинке предметы,
которых в природе всегда по одному.

СЧЁТ ДО 5

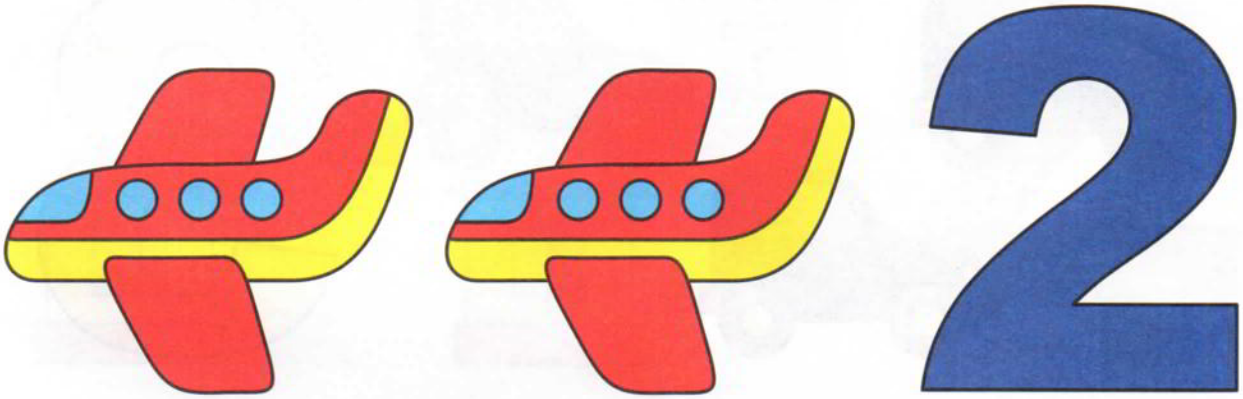

Это цифра 2. На картинке ДВА самолёта.

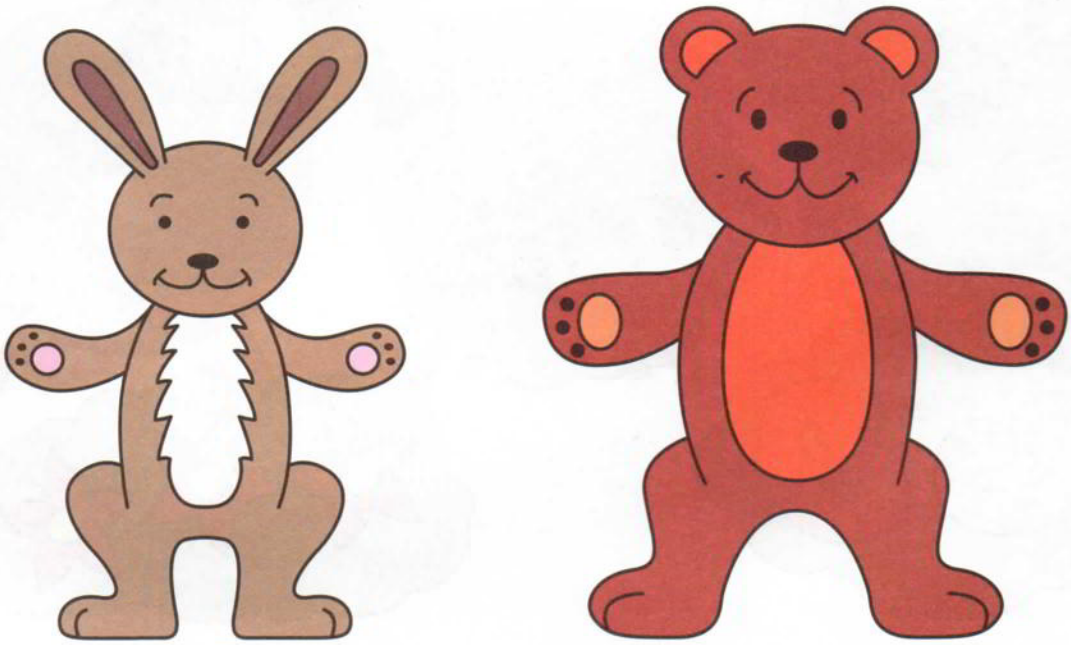

Назови животных. Покажи, чего у них по два.
Нарисуй каждому животному по два воздушных шарика.

СЧЁТ ДО 5

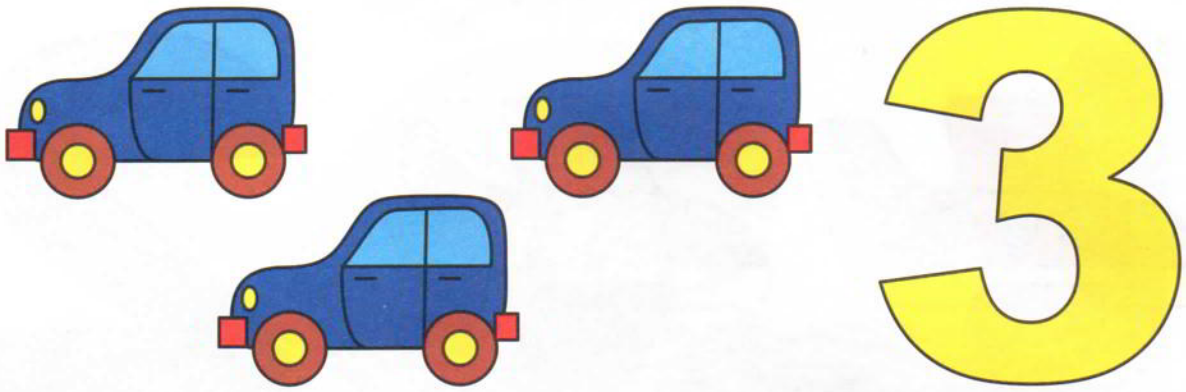

Это цифра 3. На картинке ТРИ машины.

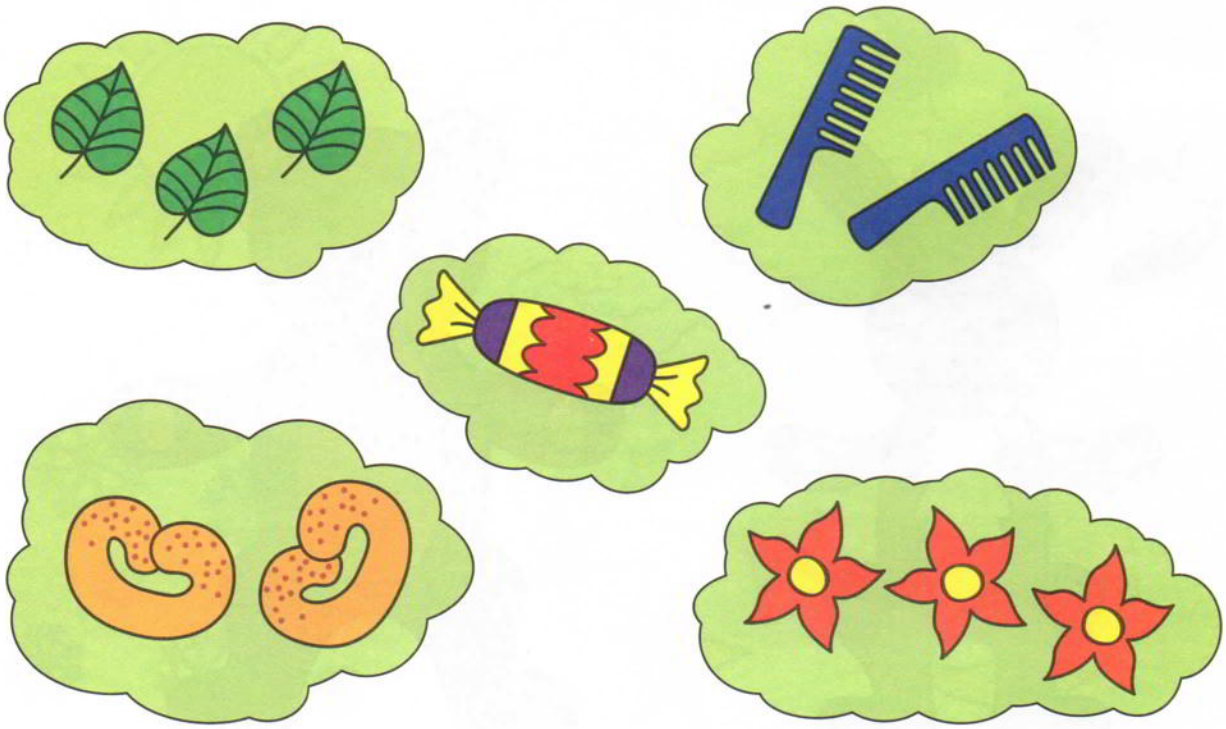

Покажи, на каких картинках по три предмета.
Назови эти предметы.

СЧЁТ ДО 5

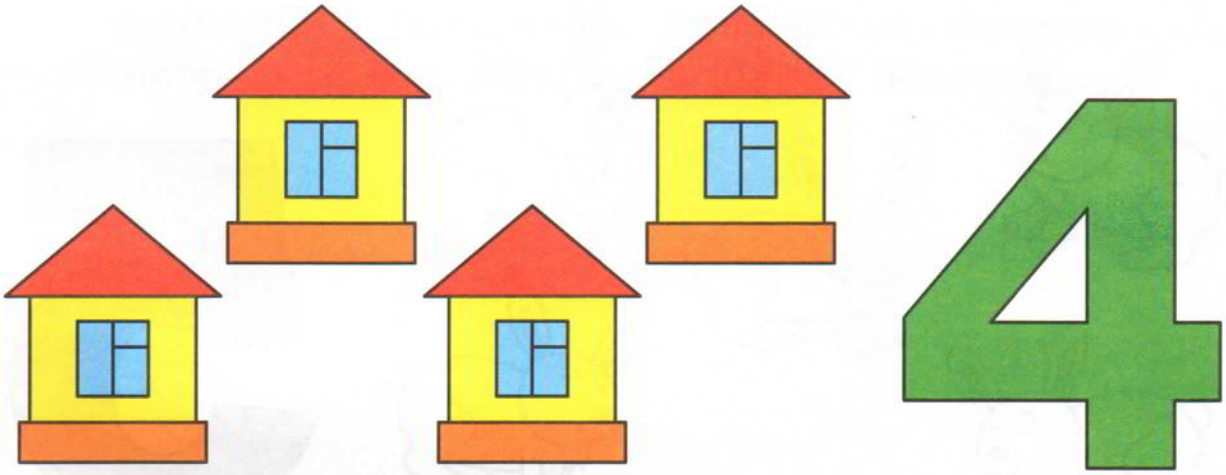

Это цифра 4. На картинке ЧЕТЫРЕ домика.

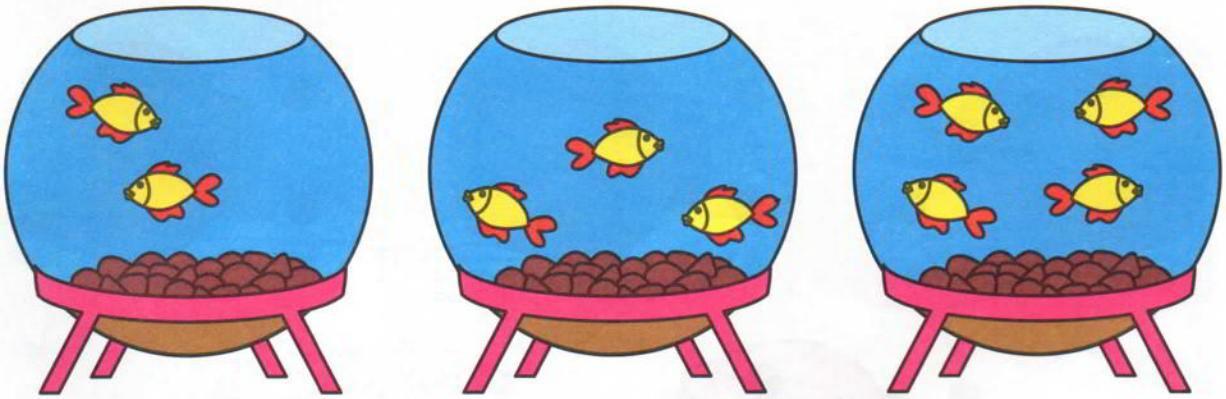

В каком аквариуме четыре рыбки?
Сколько рыбок надо добавить в другие аквариумы, чтобы в каждом стало по четыре?

СЧЁТ ДО 5

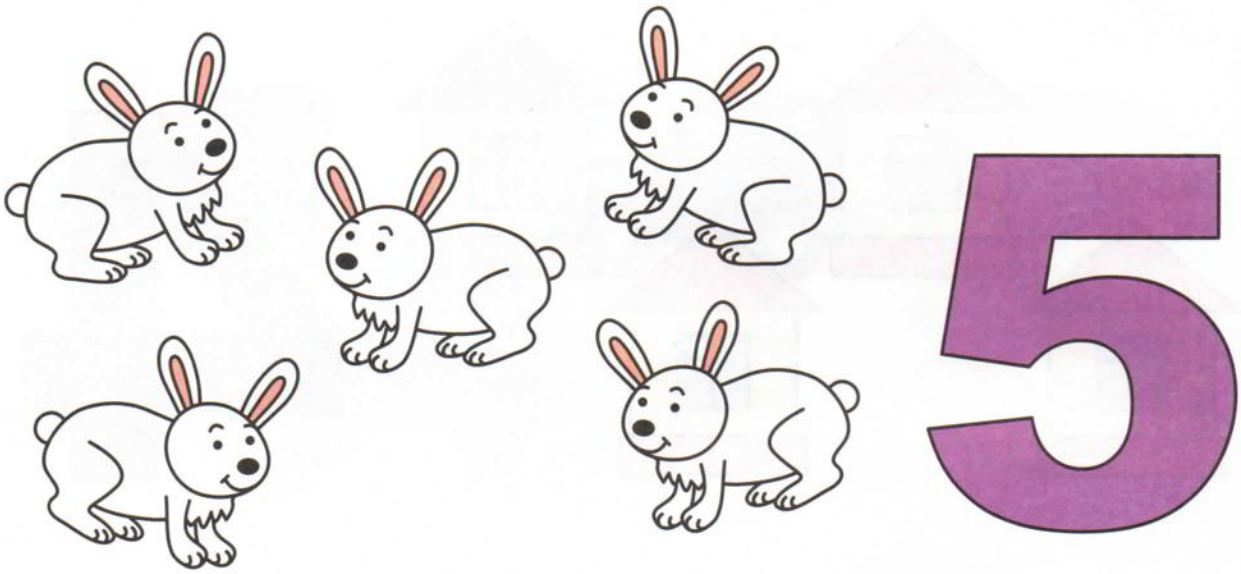

Это цифра 5. На картинке ПЯТЬ зайчиков.

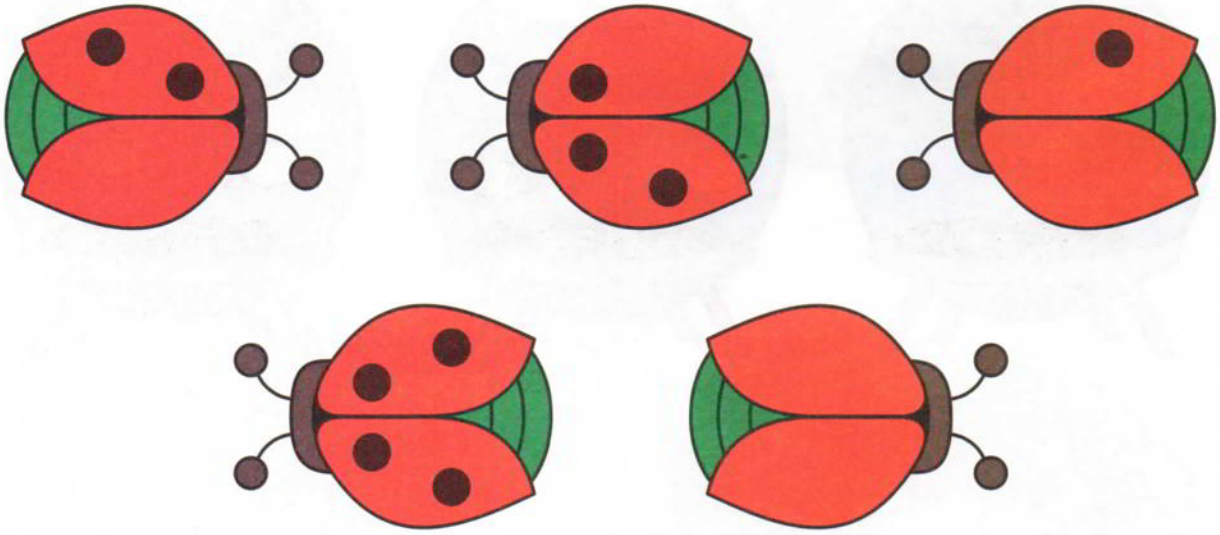

Сколько на картинке божьих коровок? А сколько точек у каждой на крыльях? Нарисуй пять точек на божьей коровке с гладкими крыльями.

КОЛИЧЕСТВЕННЫЙ СЧЁТ

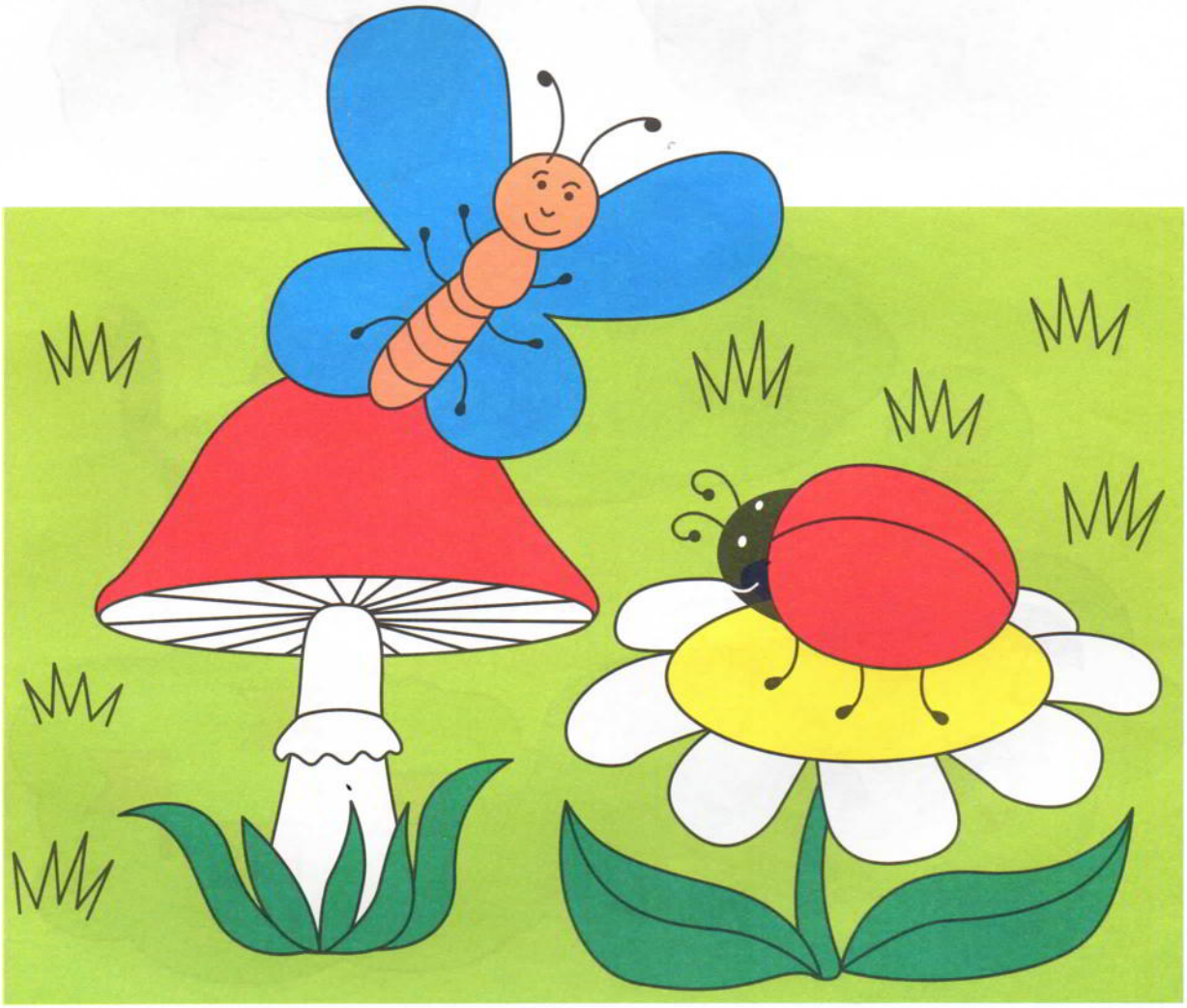

Нарисуй на божьей коровке три точки, на крыльях бабочки – четыре точки, на шляпке мухомора – пять точек. Дорисуй на картинке небо с одним солнцем и двумя облачками.

КОЛИЧЕСТВЕННЫЙ СЧЁТ

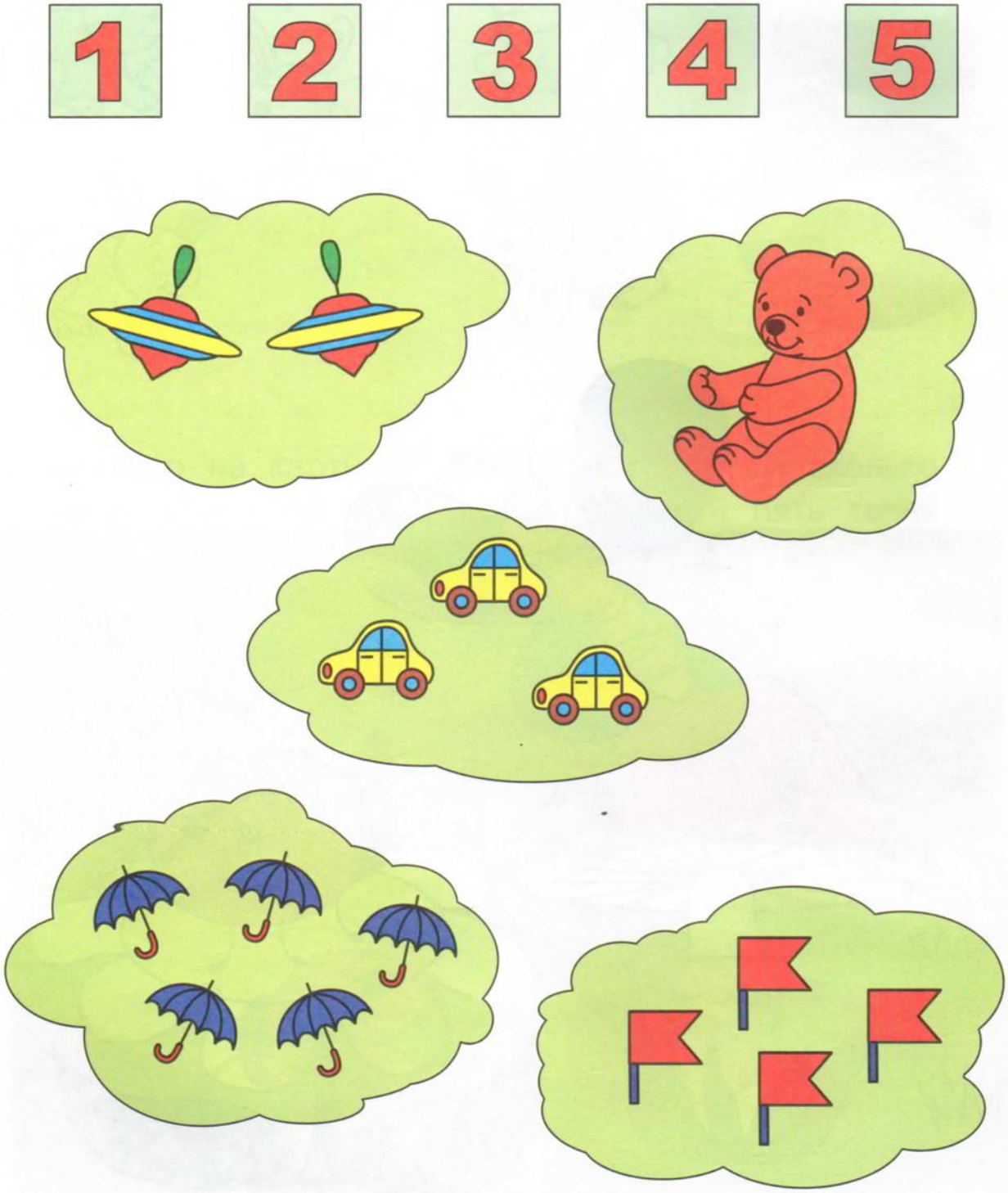

Назови цифры и посчитай предметы в каждом облачке. Соедини линией каждую группу предметов с подходящей цифрой.

ПОРЯДКОВЫЙ СЧЁТ

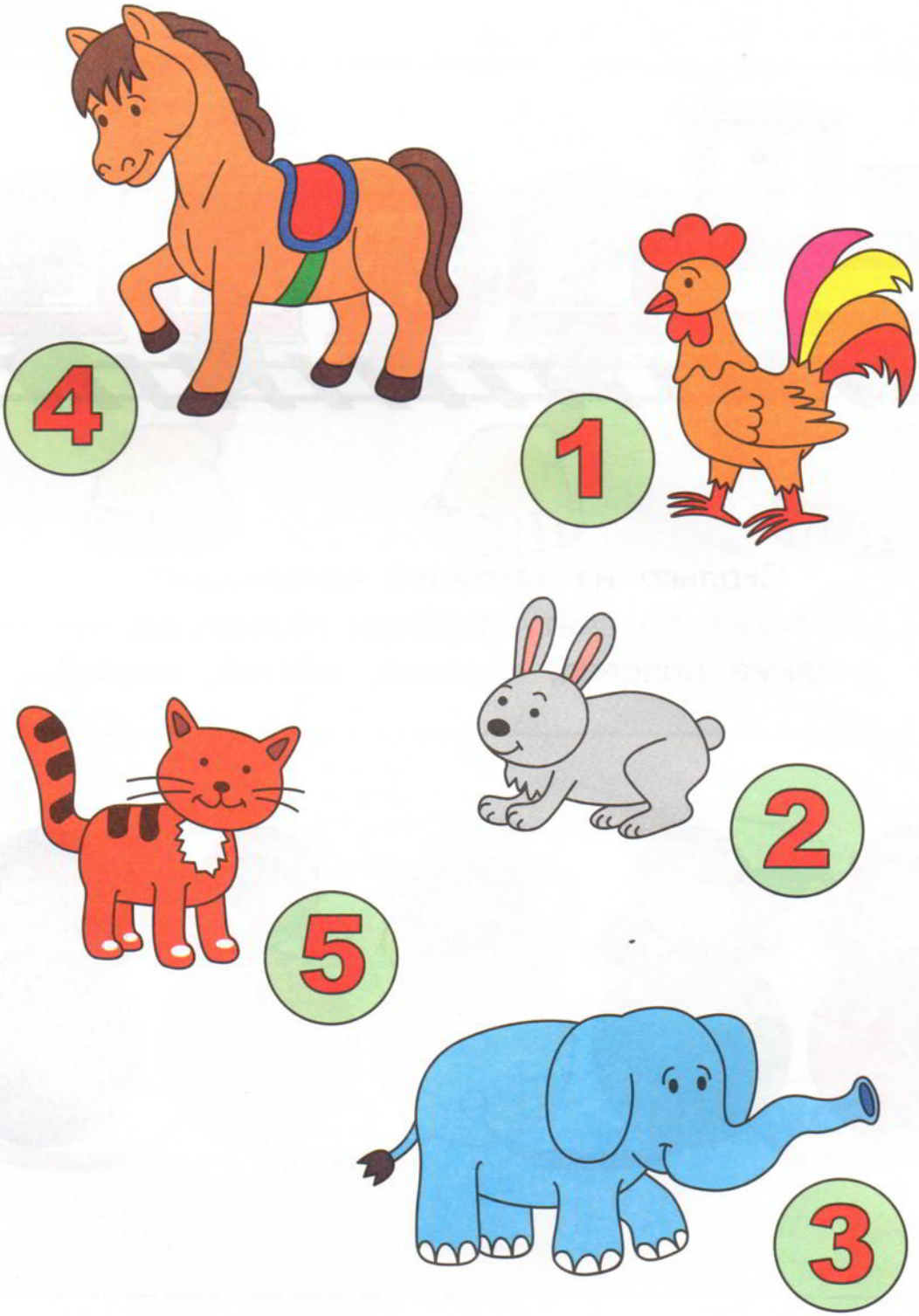

Покажи и назови по порядку все цифры от 1 до 5. Рядом с каким животным стоит каждая цифра?

ПОРЯДКОВЫЙ СЧЁТ

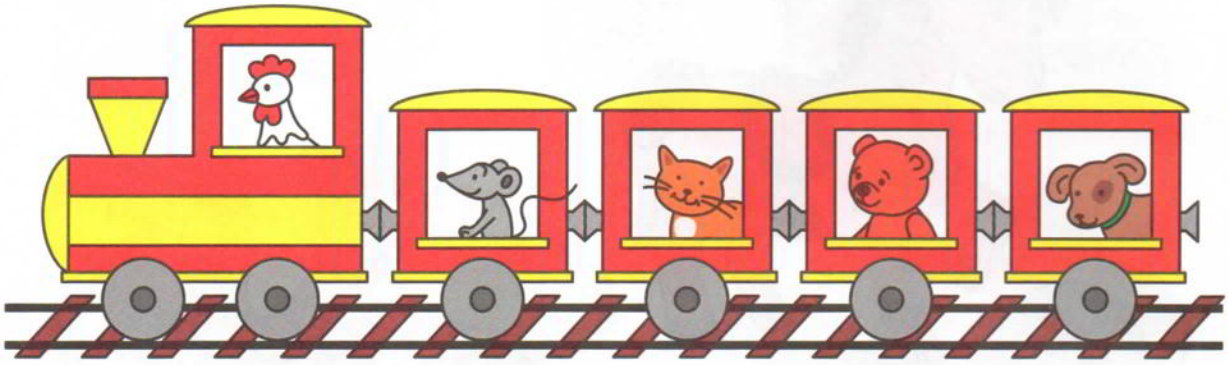

Посчитай вагоны, начиная от паровозика. Скажи, в каком по счёту вагоне едет медведь, а в каком – мышка. Кто едет во втором вагоне? А в четвёртом?

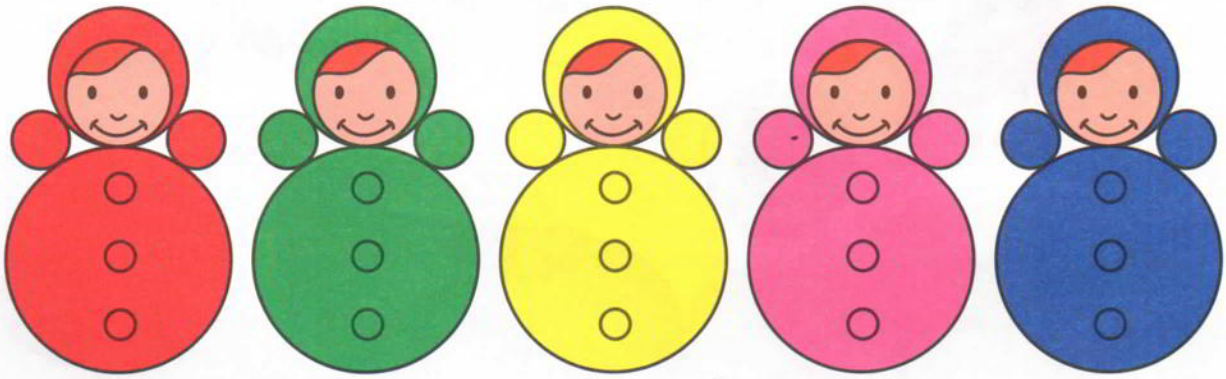

Сколько на картинке неваляшек?
Какая по счёту зелёная неваляшка,
а также розовая, красная, жёлтая, синяя?

СРАВНЕНИЕ МНОЖЕСТВ

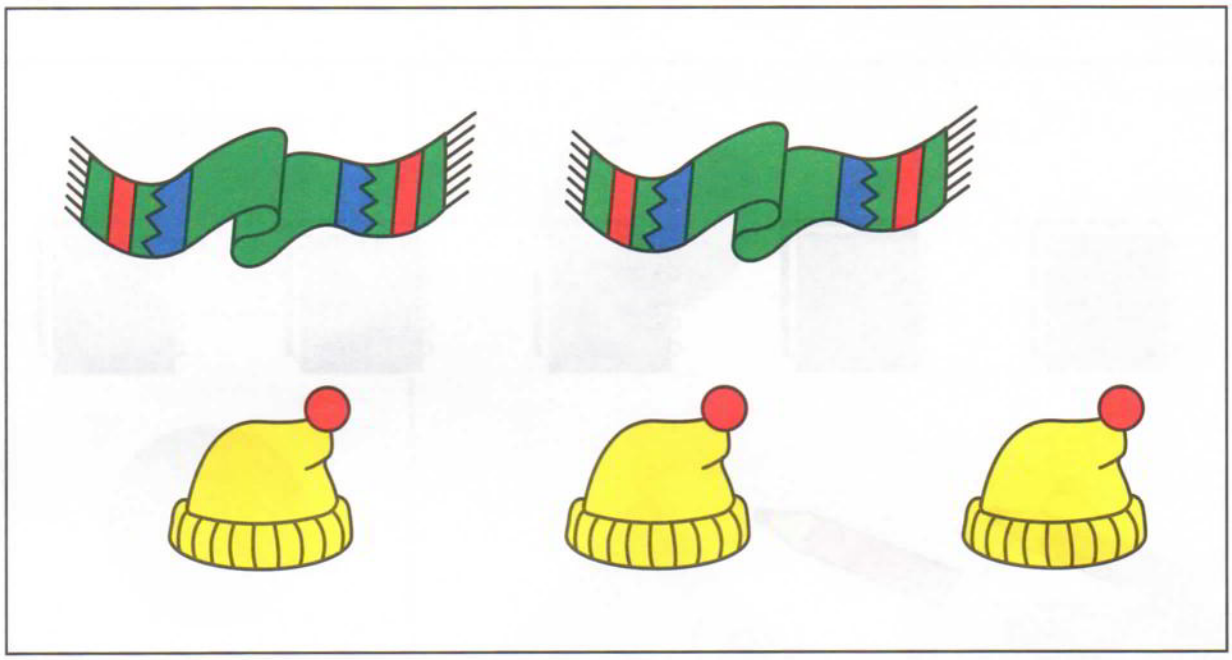

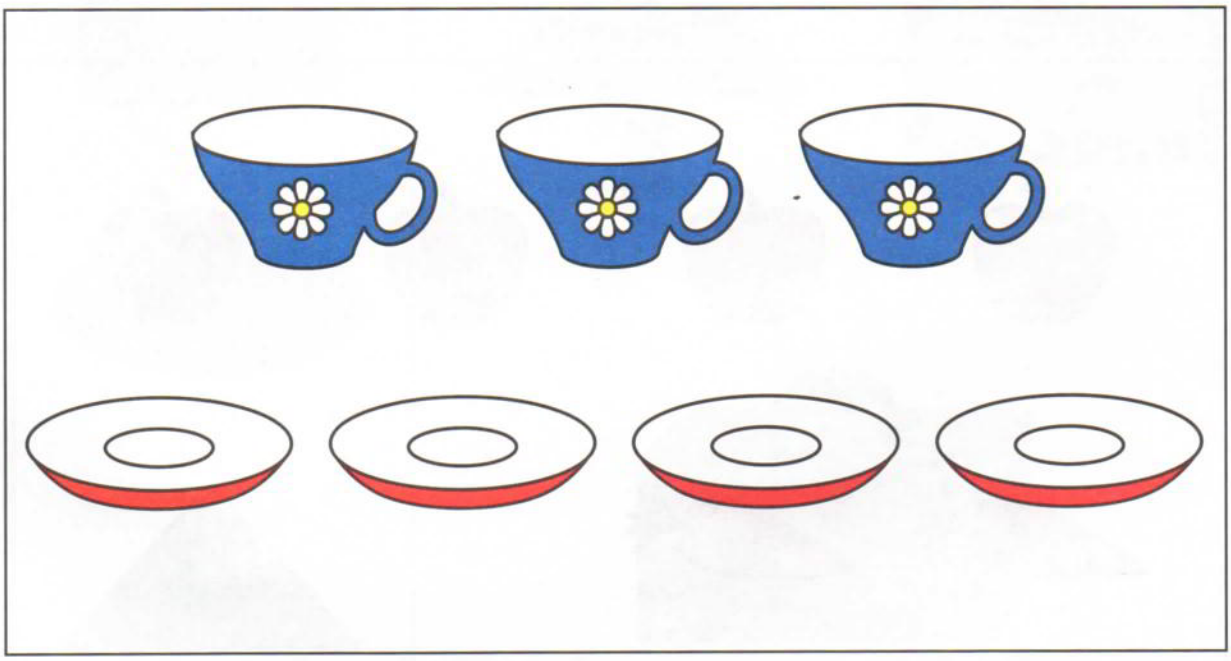

Назови и посчитай разные предметы в каждой рамке. Каких предметов больше, а каких – меньше?

СРАВНЕНИЕ МНОЖЕСТВ

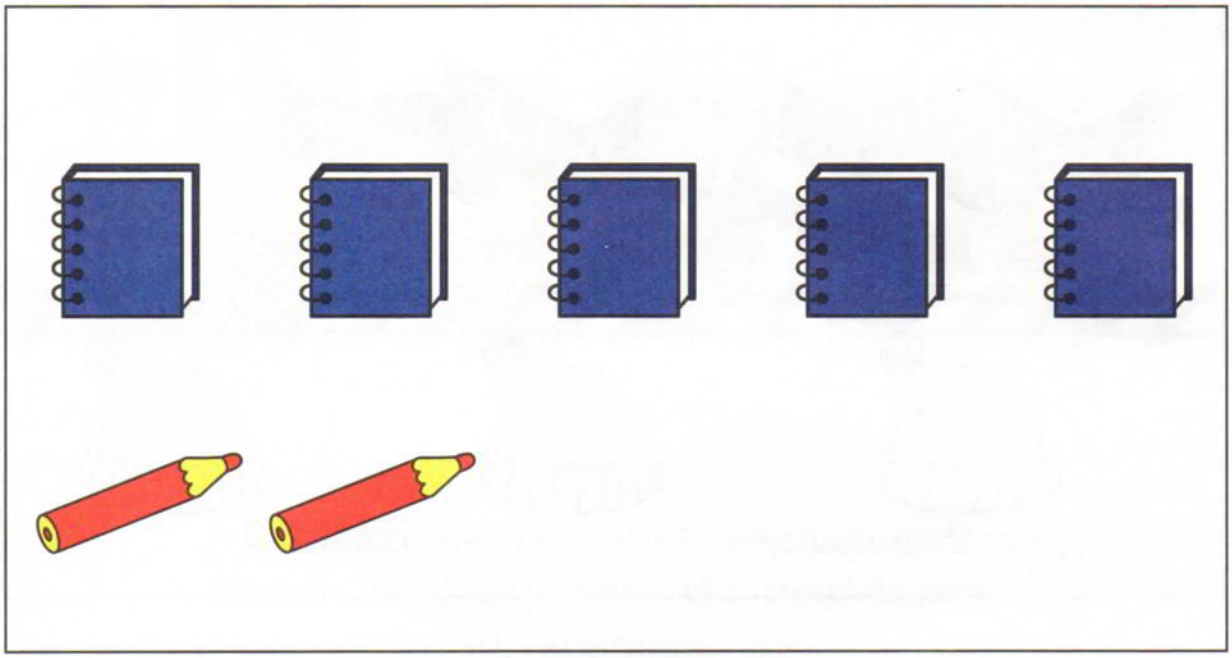

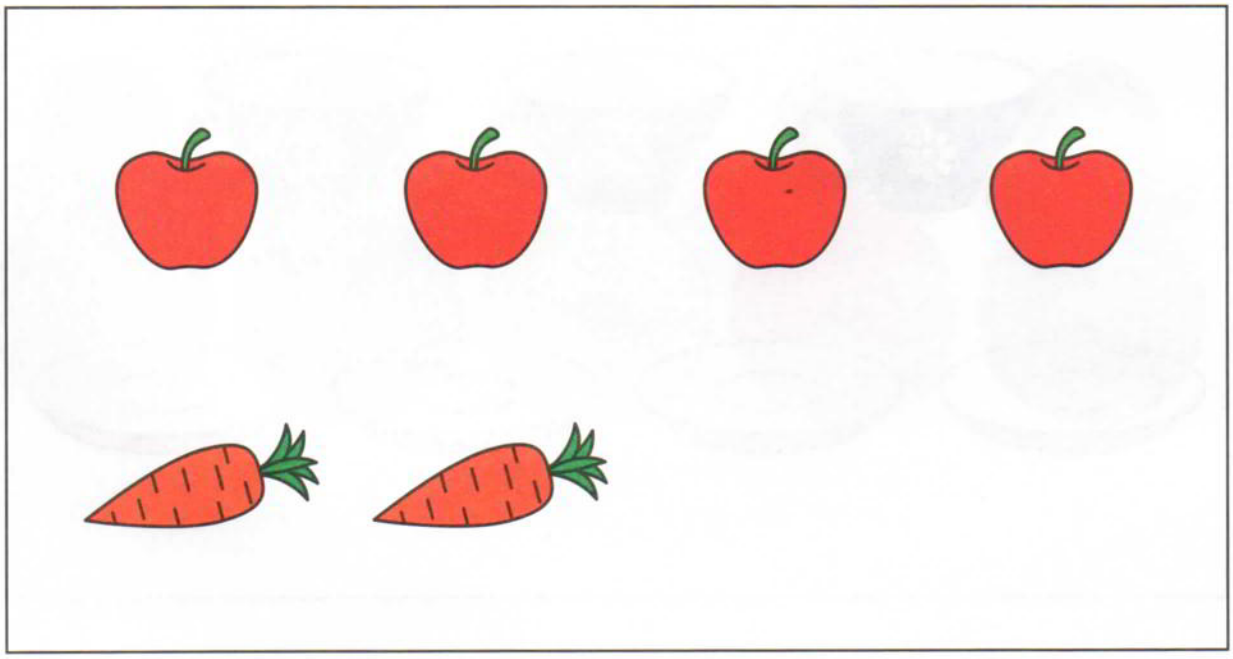

Сколько разных предметов в рамках? Посчитай их. Сколько и каких предметов нужно добавить в каждую рамку, чтобы их стало поровну? Найди эти предметы в наклейках и приклей на нужные места.

ГЕОМЕТРИЧЕСКИЕ ФИГУРЫ

Наклей воздушный шарик.

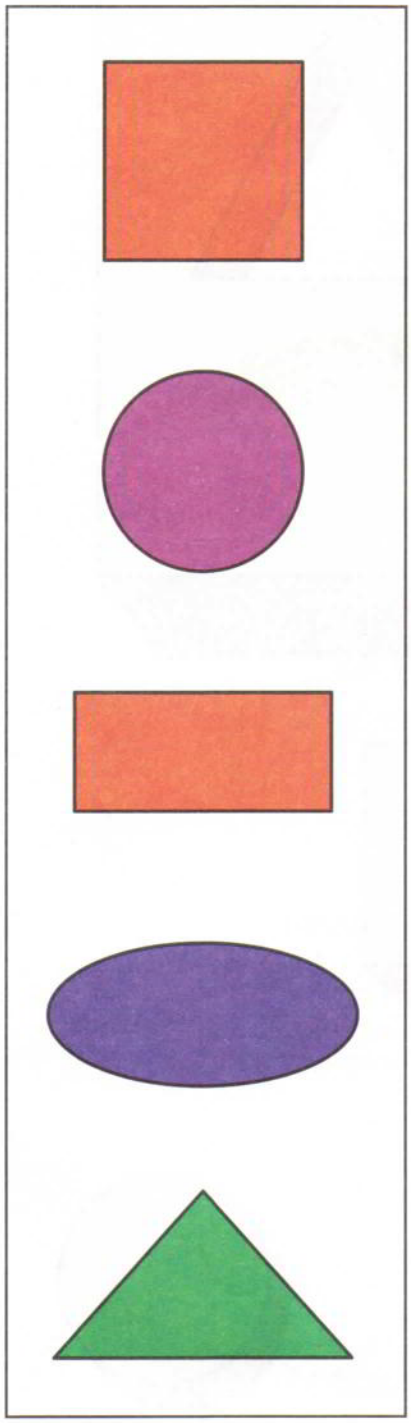

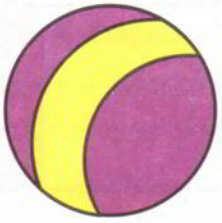

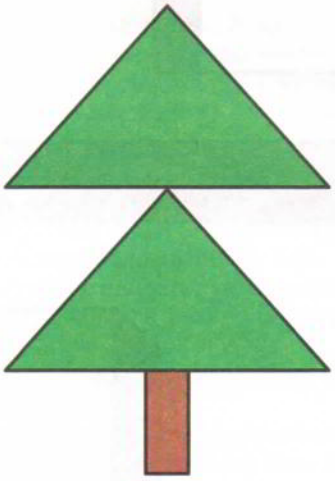

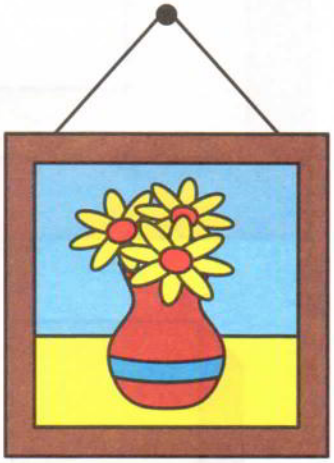

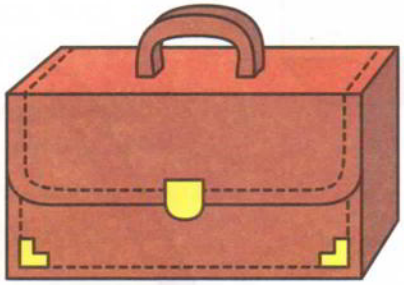

Рассмотри фигуры в рамке. Как они называются?
Покажи на картинке предметы, похожие
на эти фигуры.

ГЕОМЕТРИЧЕСКИЕ ФИГУРЫ

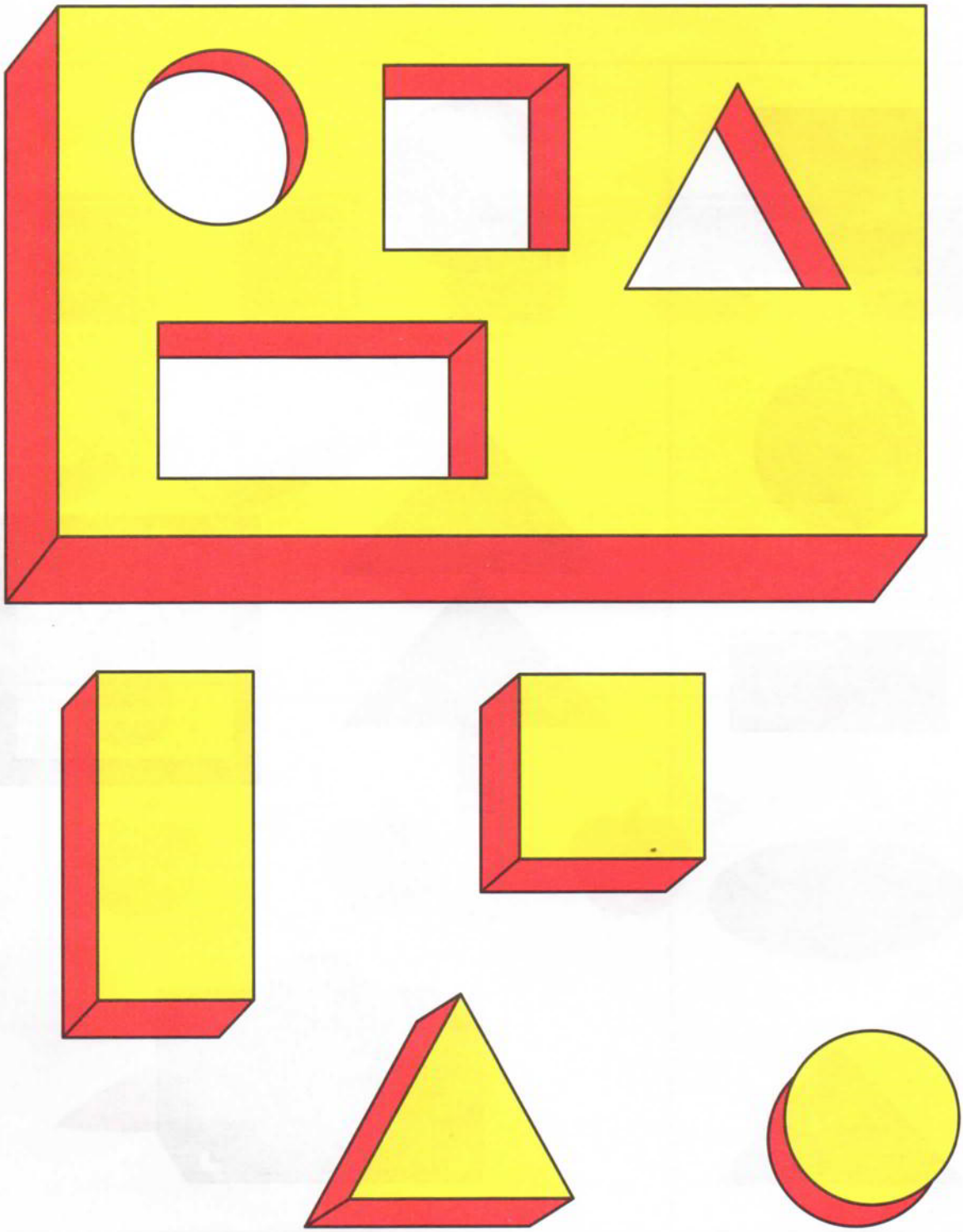

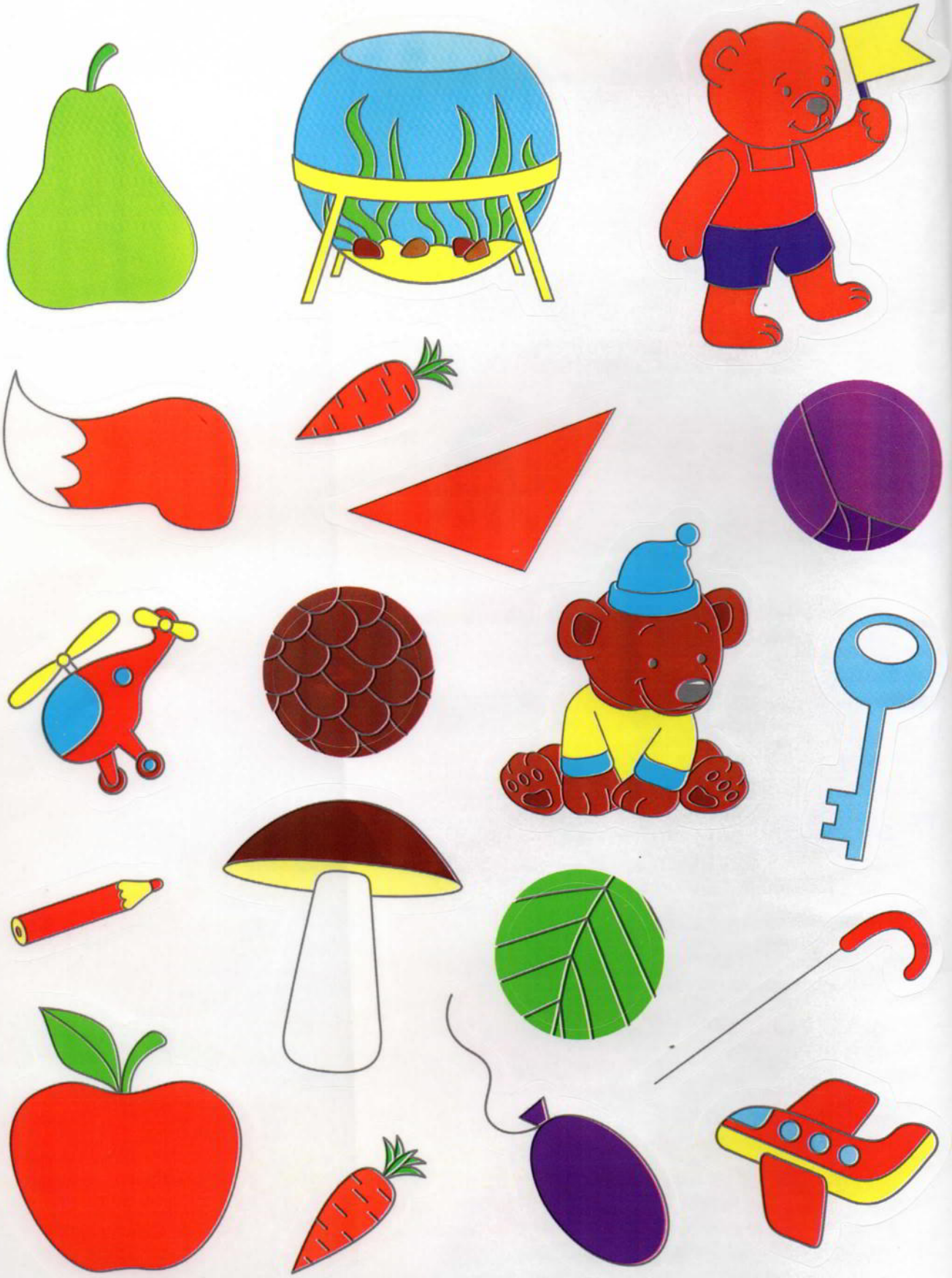

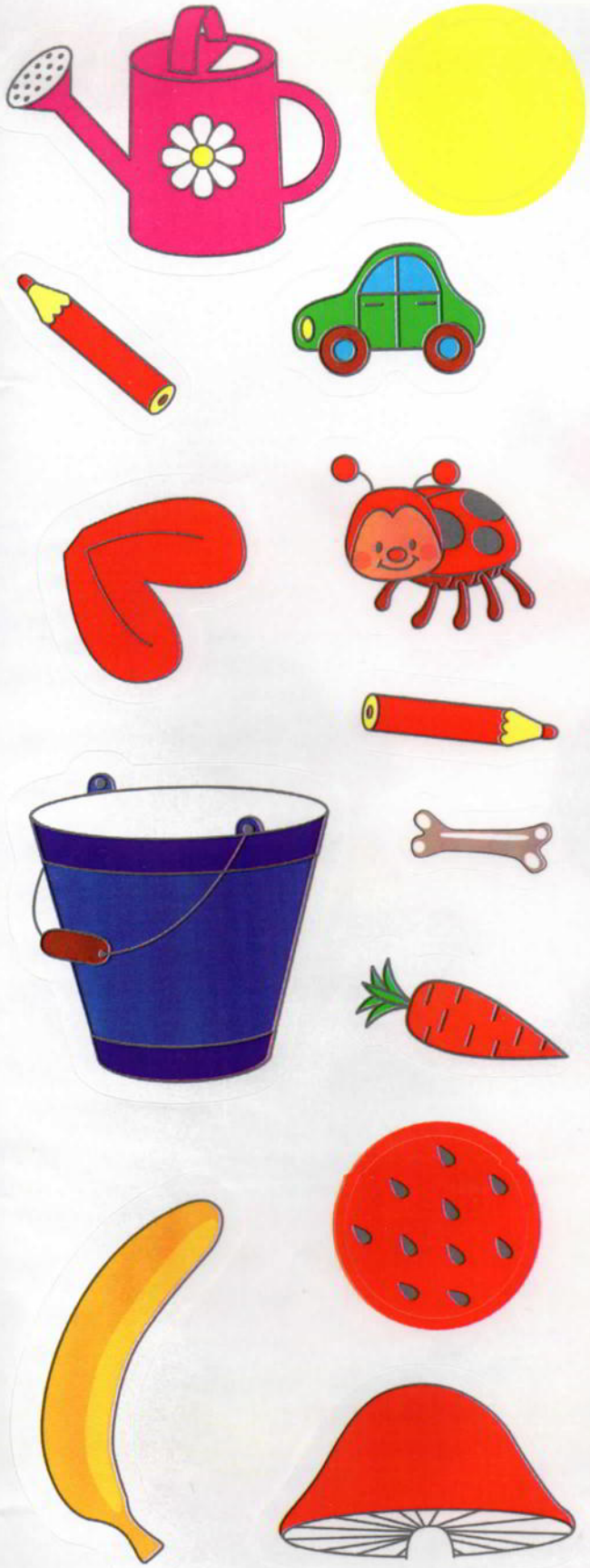

«Положи» фигуры в коробку – соедини их линиями с нужными отверстиями.