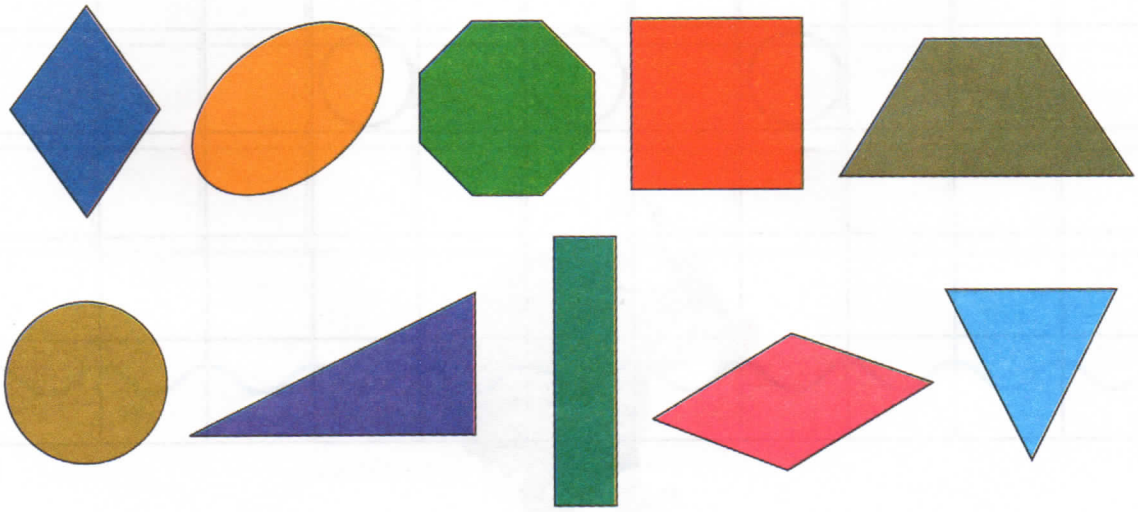

Правильно назови все геометрические фигуры внизу странички. Наклей в квадратики: **2Б** – ромб, **4Д** – овал, **6А** – прямоугольник, **1Г** – треугольник, **3В** – квадрат, **5Г** – круг.

	1	2	3	4	5	6
А						
Б						
В						
Г						
Д						

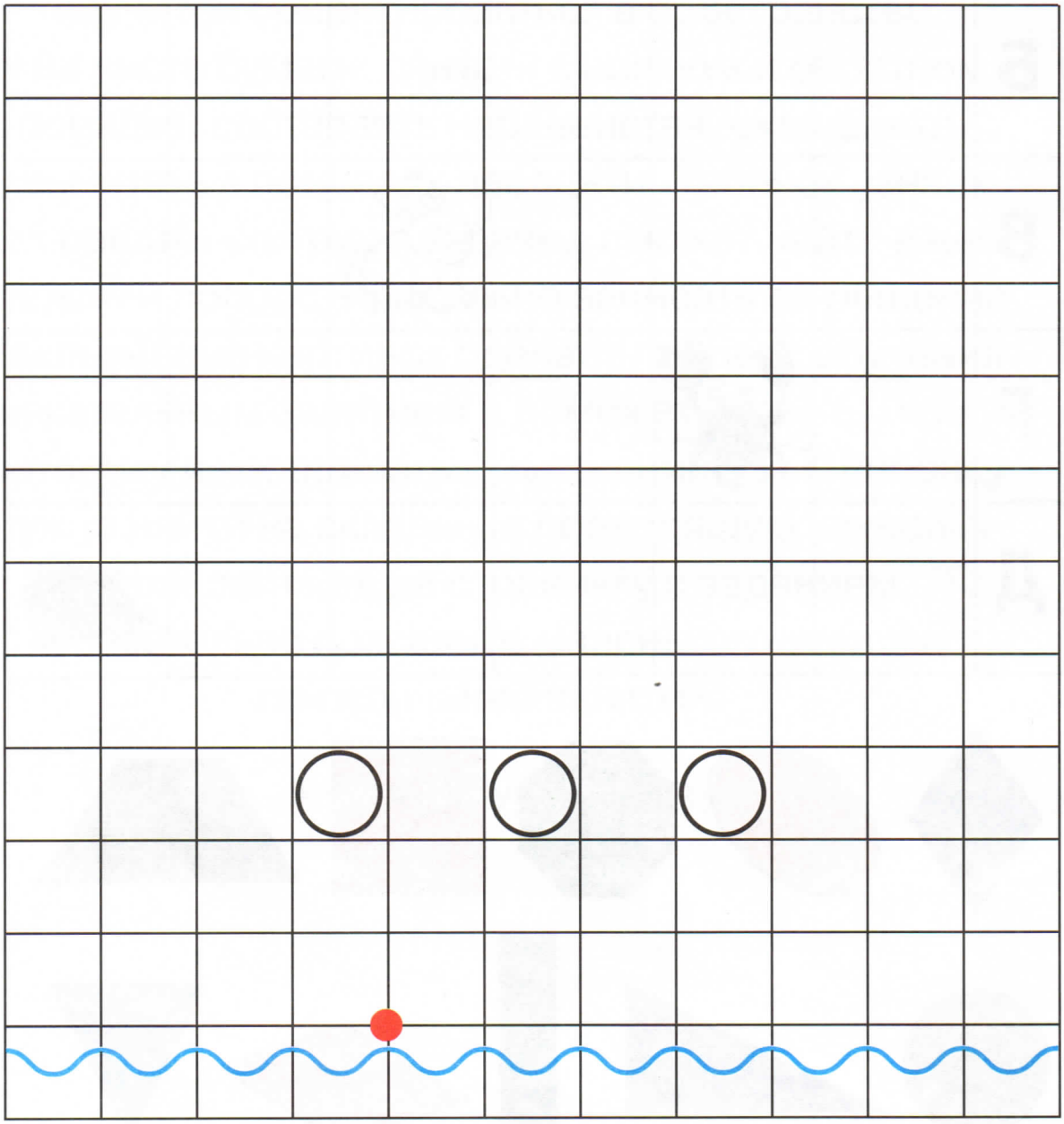

Считай клеточки и рисуй, не отрывая карандаш от бумаги. От красной точки: *1 клеточка вверх, 1 – влево, 1 – вверх, 1 – влево, 1 – вверх, 1 – влево, 1 – вверх, 4 – вправо, 1 – вверх, 3 – влево, 1 – вверх, 1 – вправо, 1 – вверх, 1 – вправо, 1 – вверх, 1 – вправо, 1 – вверх, 1 – влево, 1 – вверх, 2 – вправо, 6 – вниз, 4 – вправо, 1 – вниз, 1 – влево, 1 – вниз, 1 – влево, 1 – вниз, 1 – влево, 1 – вниз, 3 – влево.* Что у тебя получилось? Раскрась картинку. Какую птичку нужно сюда наклеить?

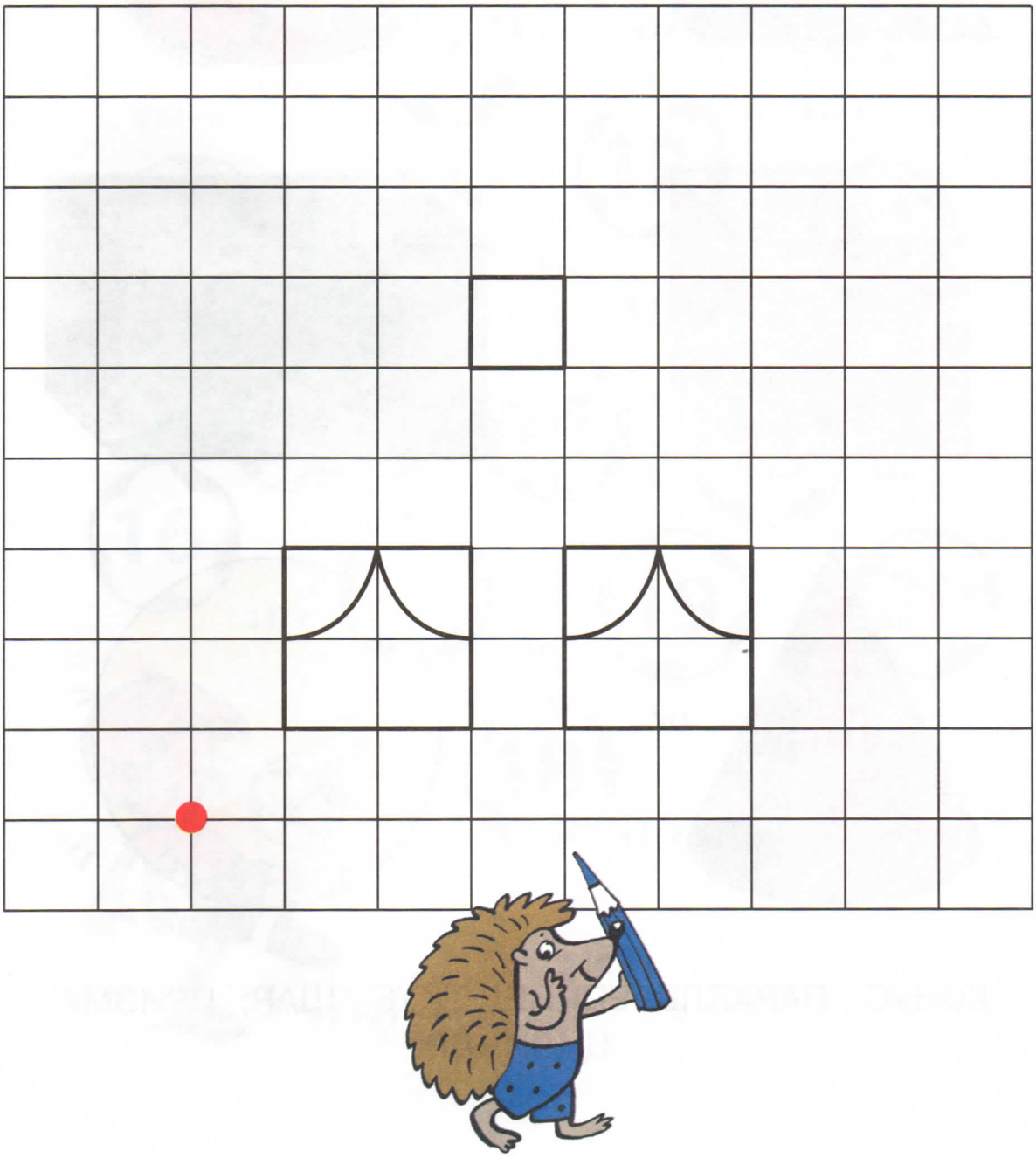

От красной точки: *3 клеточки вверх, 1 – влево, 1 – вверх, 1 – вправо, 1 – вверх, 1 – вправо, 1 – вверх, 1 – вправо, 1 – вверх, 1 – вправо, 1 – вверх, 1 – вправо, 1 – вниз, 1 – вправо, 1 – вниз, 1 – вправо, 1 – вниз, 1 – вправо, 1 – вниз, 1 – вправо,1 – вниз, 1 – влево, 3 – вниз, 7 – влево.* Куда нужно наклеить флюгер? Раскрась картинку.

Как называются эти геометрические тела? Подбери к картинкам нужные слова. Какие предметы имеют такую же форму?

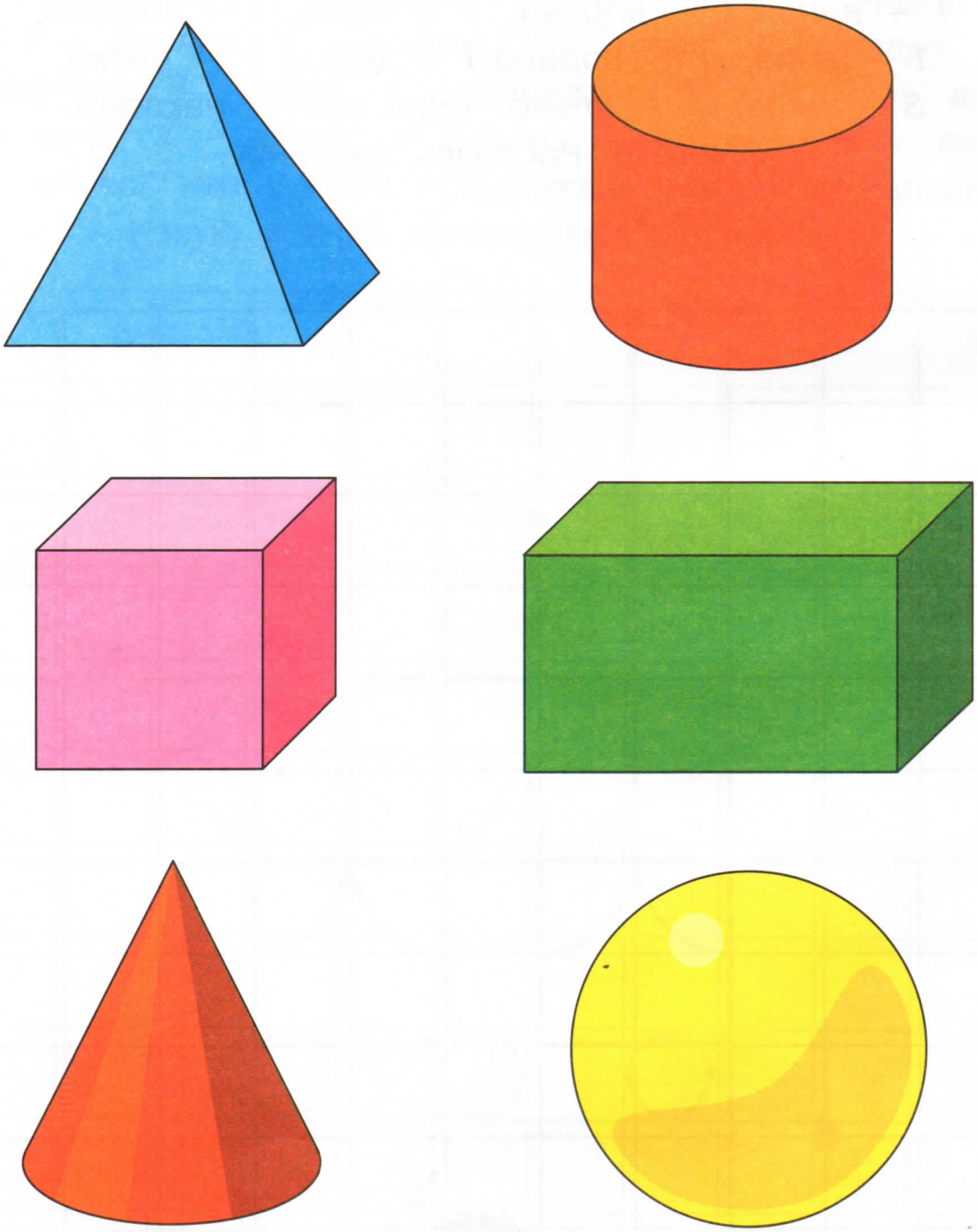

КОНУС, ПАРАЛЛЕЛЕПИПЕД, КУБ, ШАР, ПРИЗМА, ЦИЛИНДР

Сосчитай все мячики по порядку – соедини их с помощью линии. Наклей на картинку ворота.

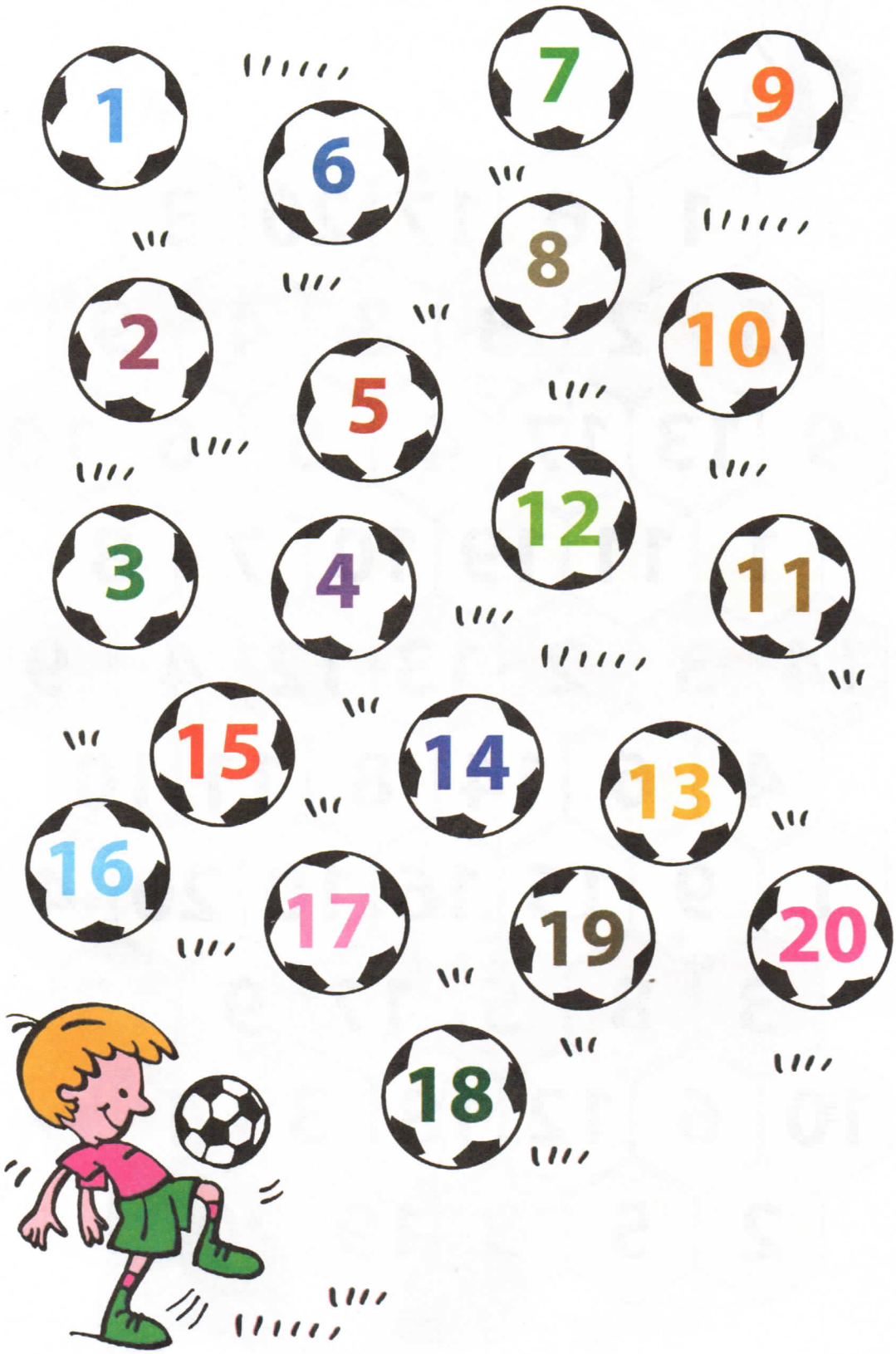

Сосчитай от 1 до 20 и покажи, куда летит пчёлка.

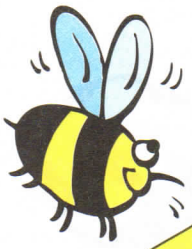

Что нужно наклеить внизу странички?

1 6 17 20 3

5 2 3 8 4 9

9 13 17 4 5 6 10

1 11 19 10 7 8

14 3 2 13 12 4 9

4 6 14 8 11 10

1 9 15 16 10 20 4

3 8 5 17 9 13

10 6 12 18 3 1

2 5 3 19 20

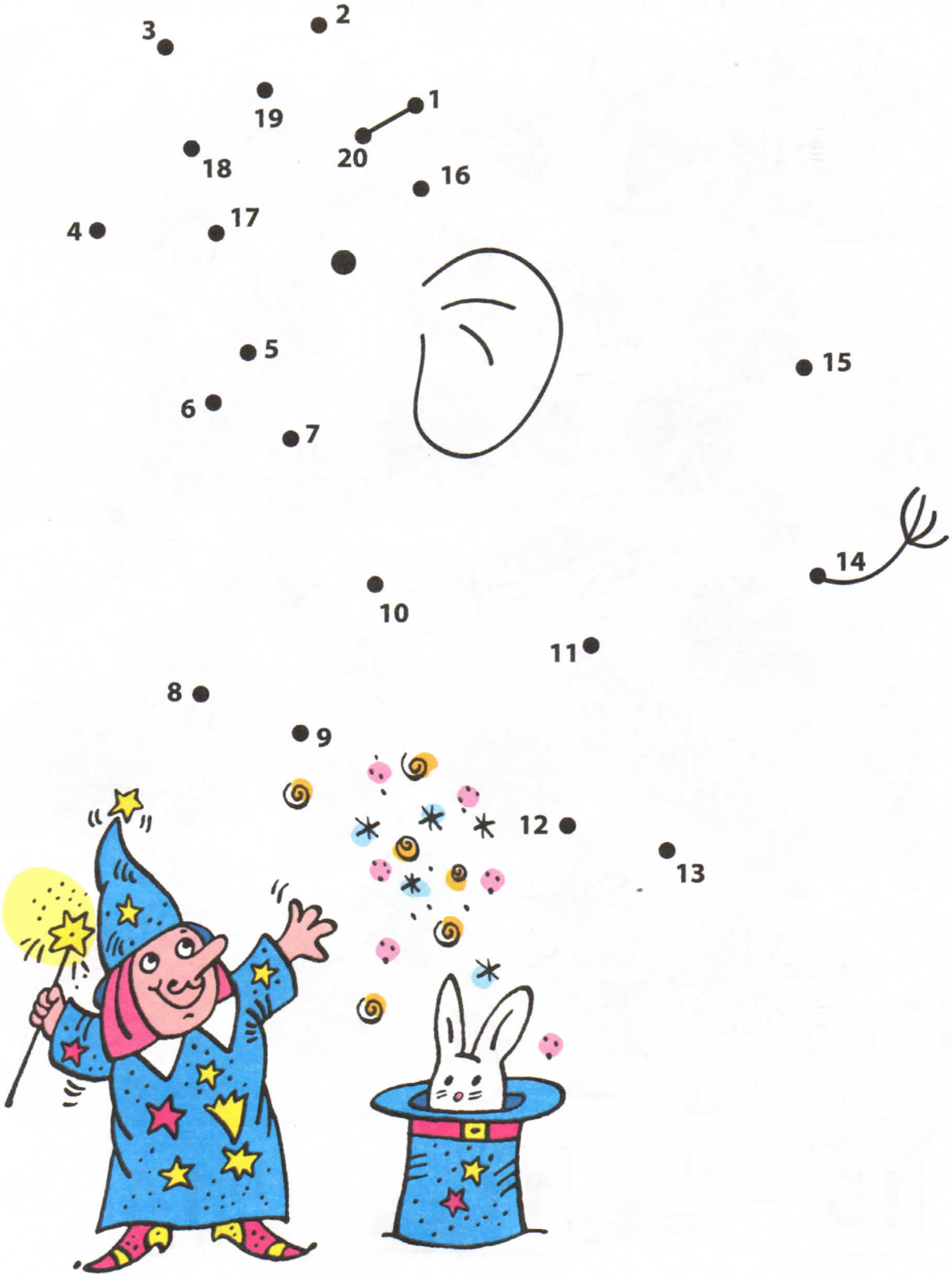

Сосчитай вслух в обратном порядке от 20 до 1 и соедини точки в правильной последовательности. В кого должен превратиться зайчик?

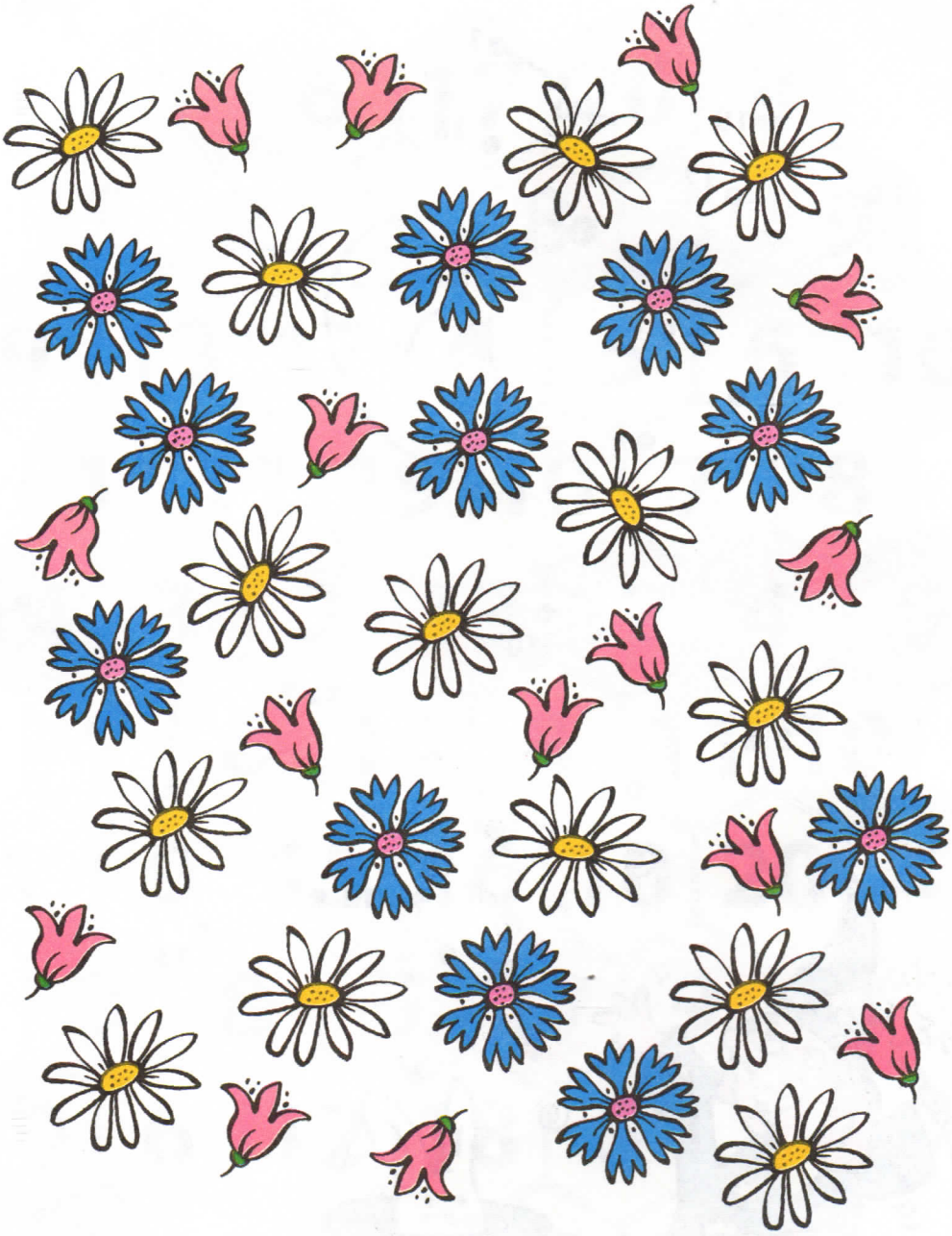

Сосчитай количество разных цветочков. Наклей рядом с каждым числом нужную картинку. Как мы обозначаем количество, или число, предметов на письме? (С помощью цифр.) Что показывает первая цифра в каждом из этих чисел?

15 – **11** – **14** –

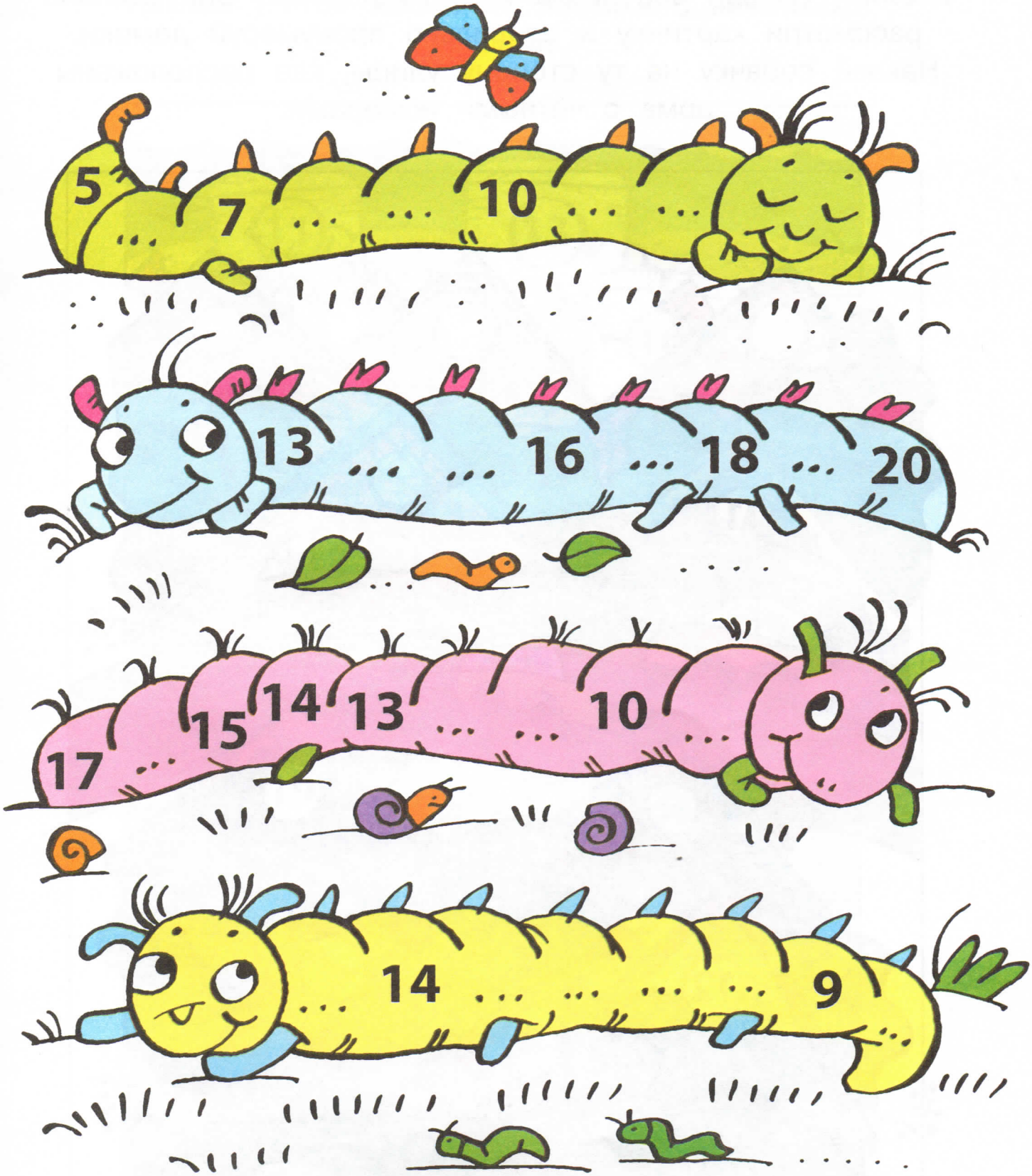

Впиши пропущенные числа.

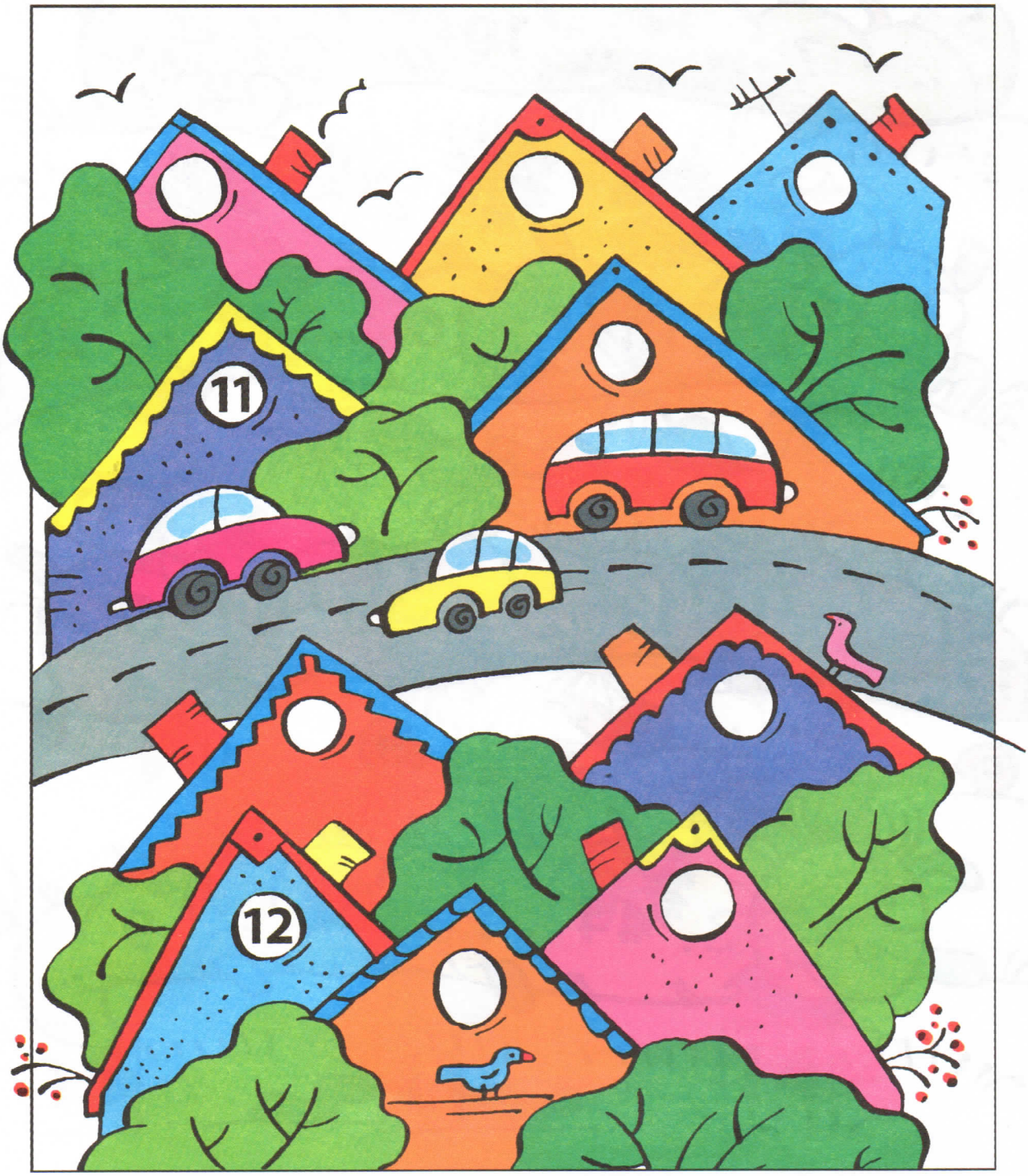

Назови все числа первого десятка. Теперь сосчитай до десяти чётными числами. (Два, четыре, шесть, восемь, десять.) Назови все числа второго десятка. Внимательно рассмотри картинку и правильно пронумеруй домики. Наклей собачку на ту сторону улицы, где расположены дома с чётными номерами.

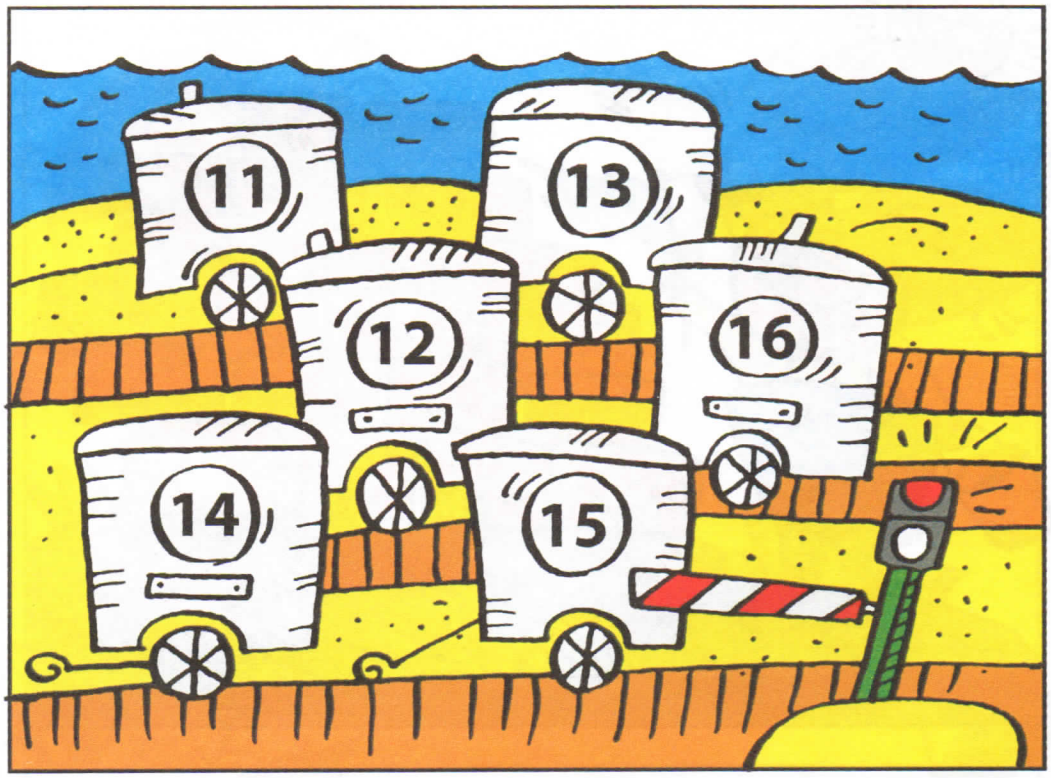

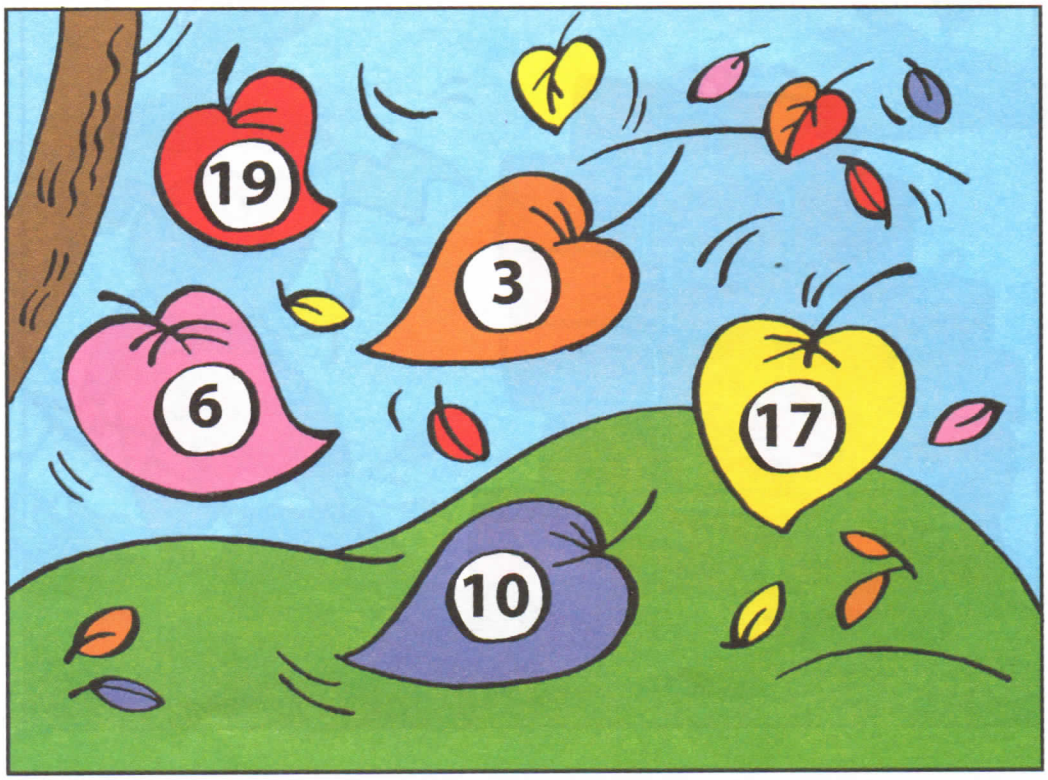

Раскрась вагончики с чётными номерами в красный цвет, а с нечётными номерами – синим цветом. Наклей улиток только на листики с нечётными числами.

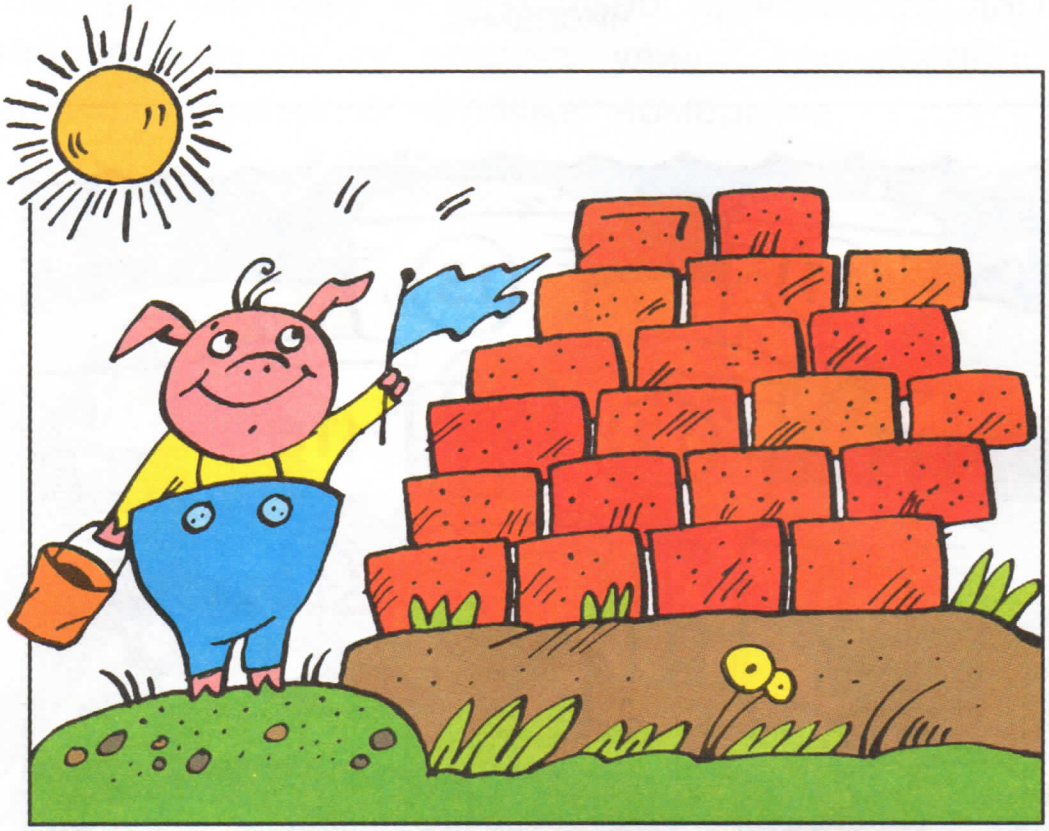

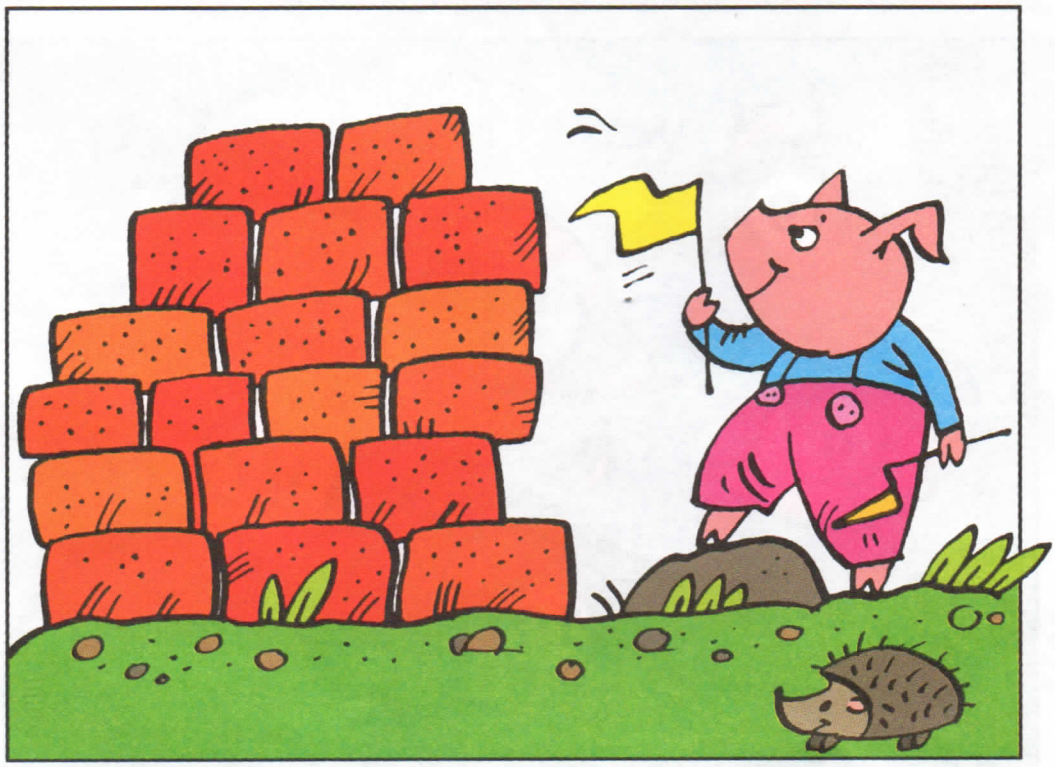

Кто положил больше кирпичей, а кто – меньше?
Наклей кирпичик на ту стену, где кирпичей меньше.
На сколько в этой стене меньше кирпичей?

Сосчитай, сколько точек у божьих коровок, сколько лепестков у цветочков, сколько листиков на веточках. Запиши числа в клеточках. Реши неравенства – наклей между картинками математические знаки >, < или =.

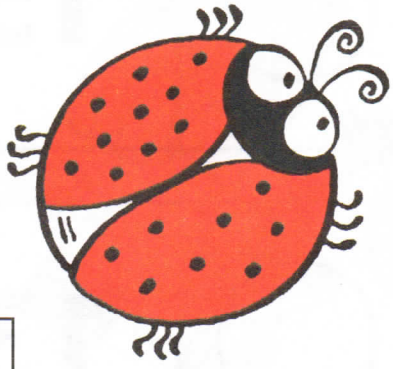

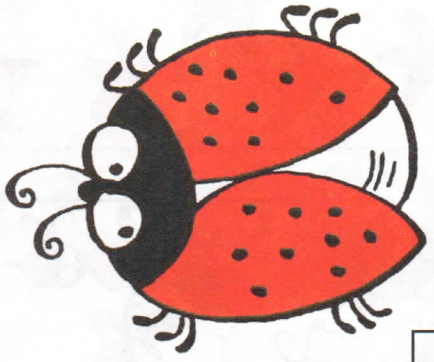

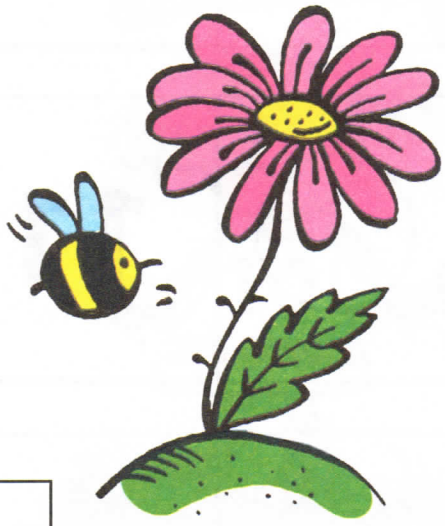

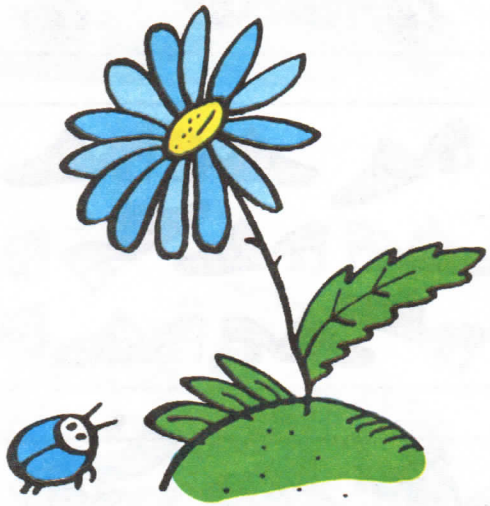

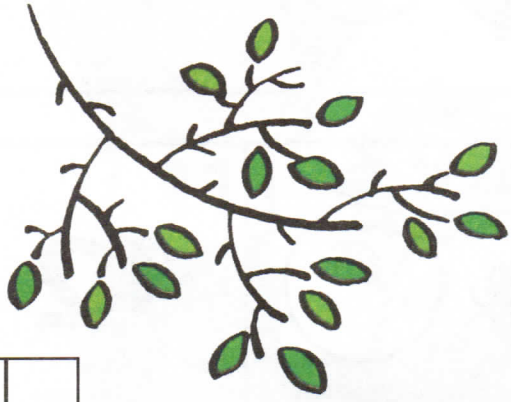

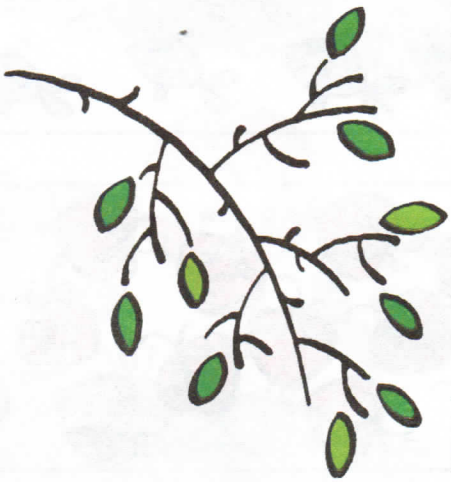

Реши неравенства. Напиши в кружочках нужные знаки.

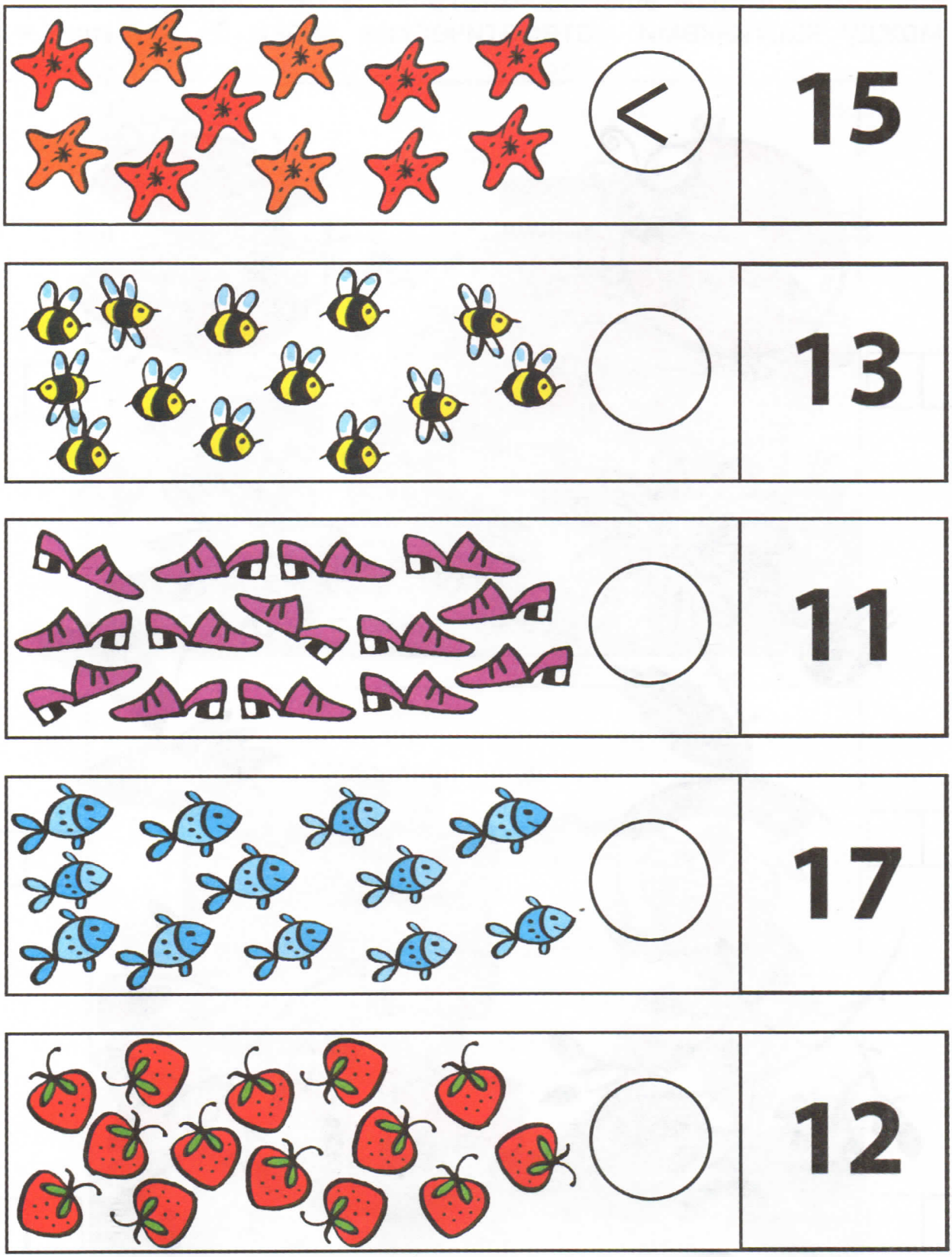

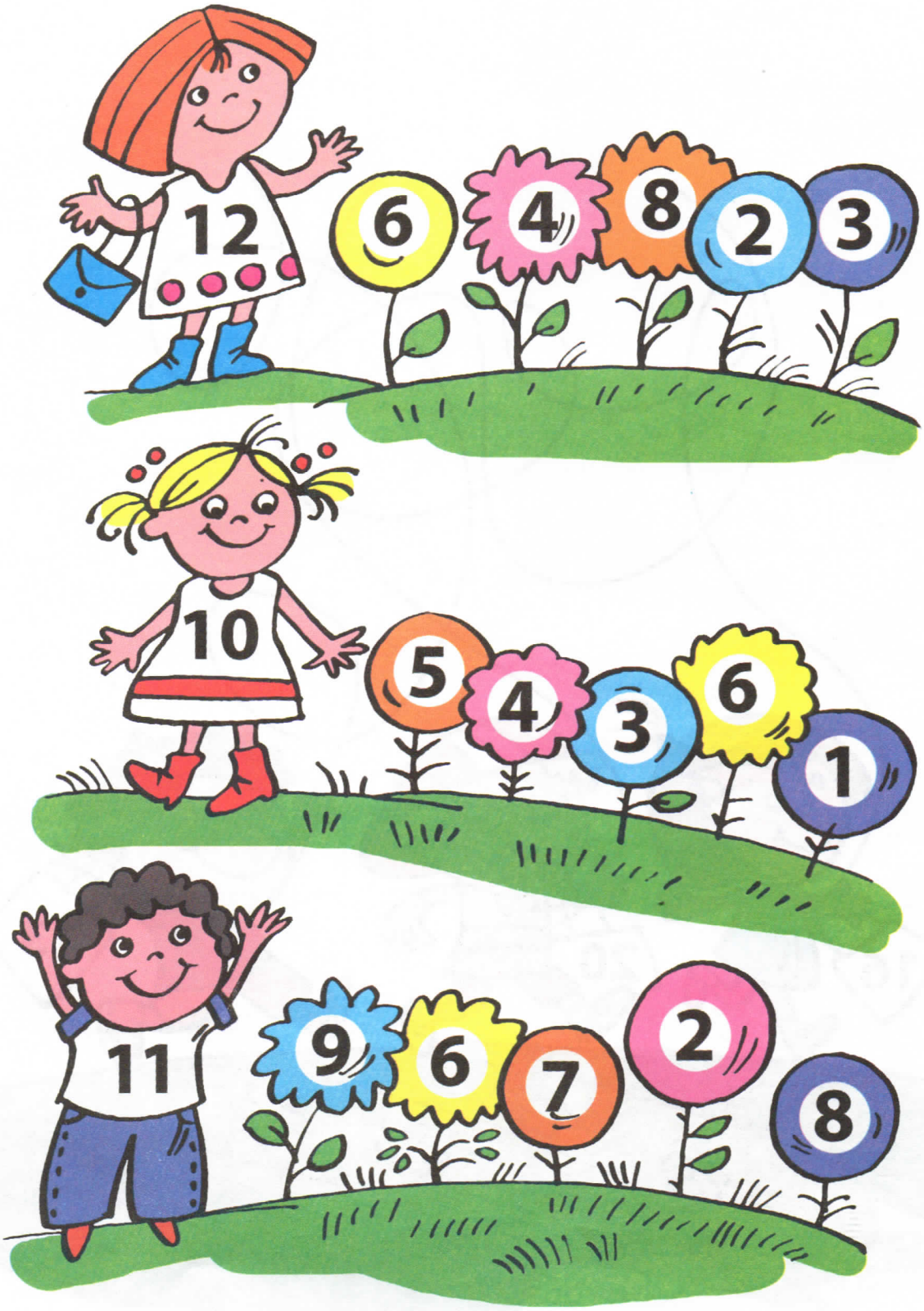

Сколько лет Оле, Насте и Никите? Закрась в каждом ряду кружочки с числами, которые нужно сложить, чтобы получить числа **12**, **10** и **11**.

Друзья запускают воздушных змеев. Найди нужные наклейки. Сложи числа на воздушных змеях и правильно «прикрепи» их к верёвочкам детей.

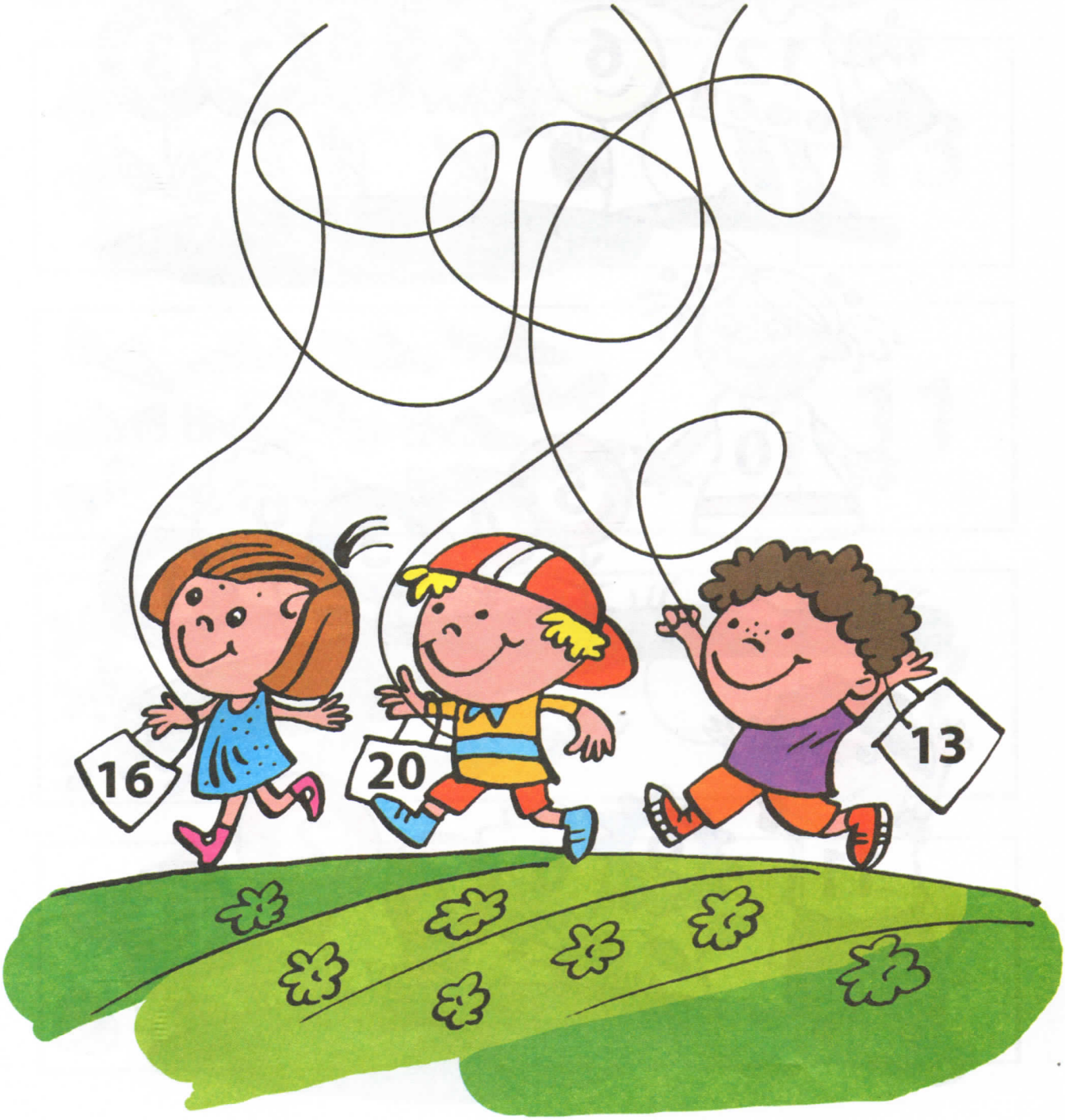

Проведи кораблик по морю таким образом, чтобы можно было поймать 16 рыбок.

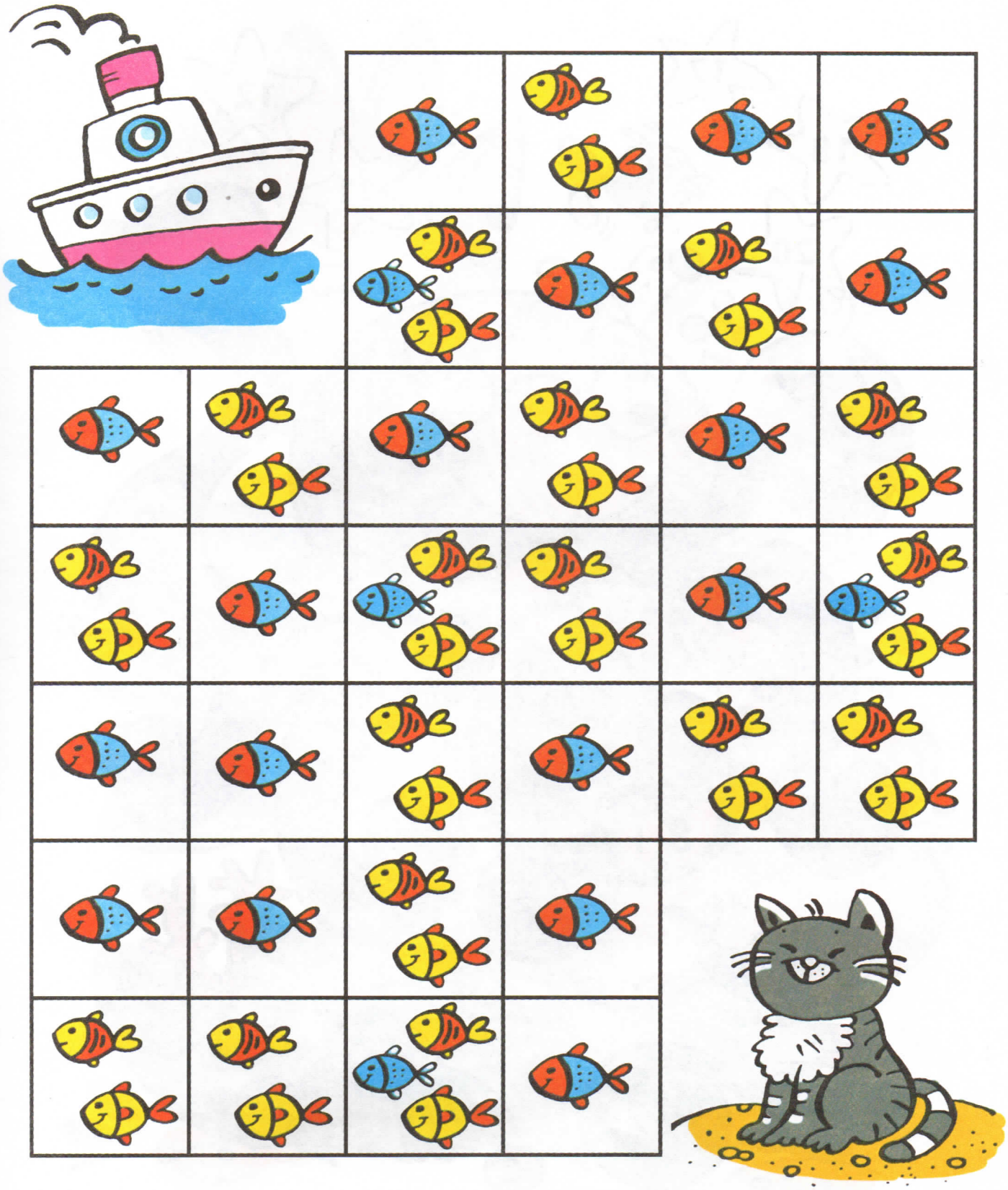

Реши примеры и соедини щупальца осьминога с подходящими звёздочками. Наклей на страничку недостающие звёздочки.

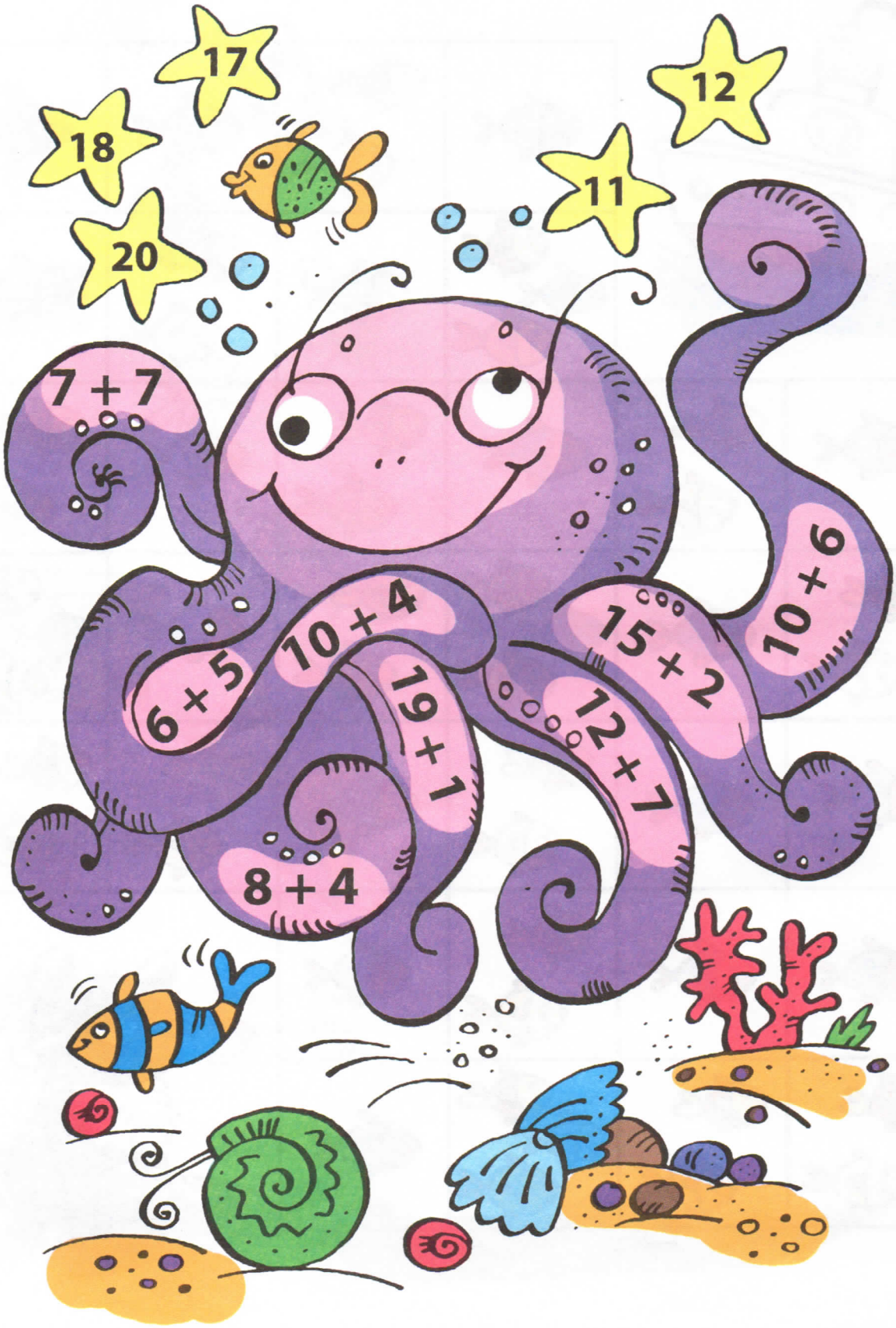

Реши примеры. Наклей на каждый цветок жучка с нужным номером.

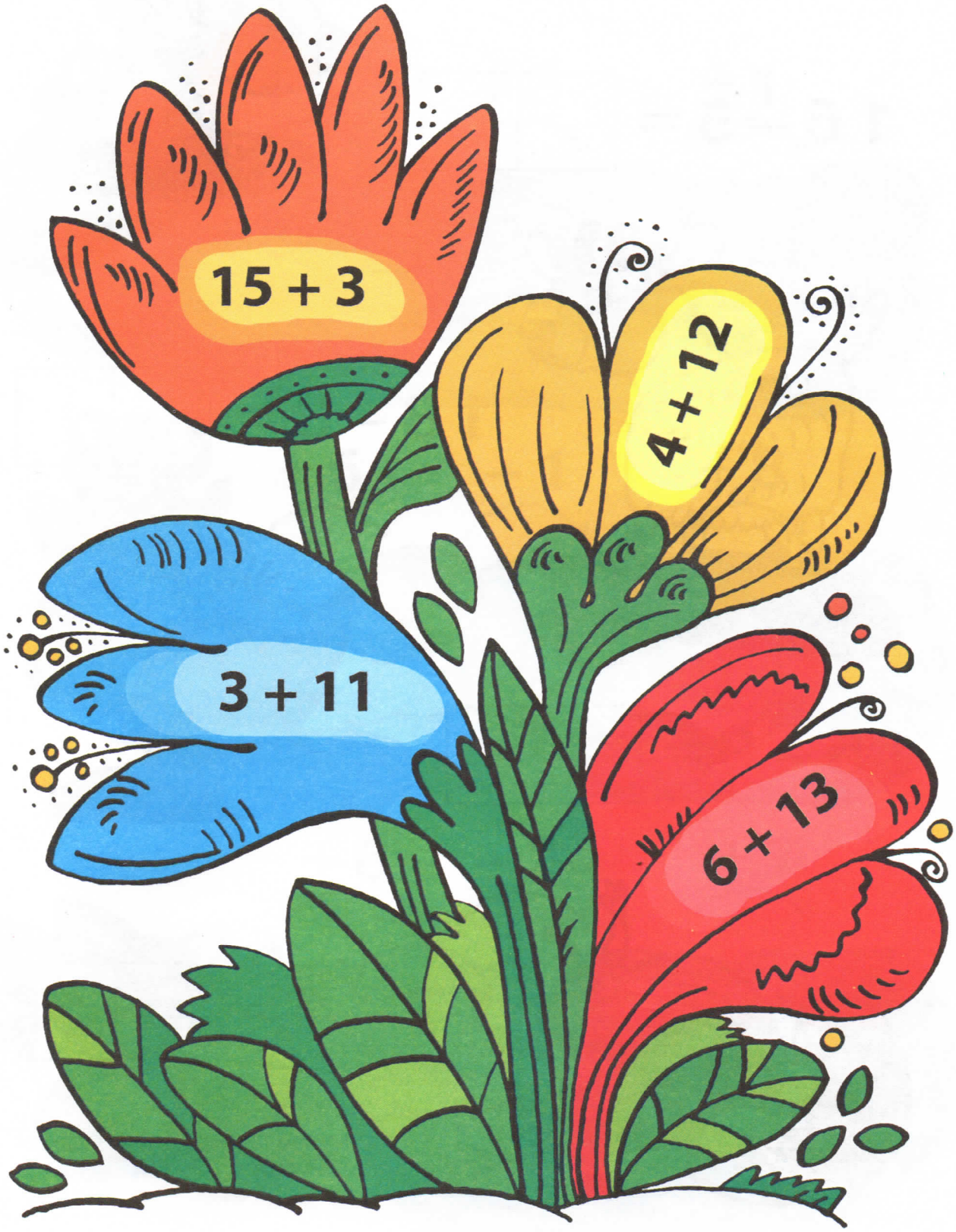

Помоги зверятам решить примеры.

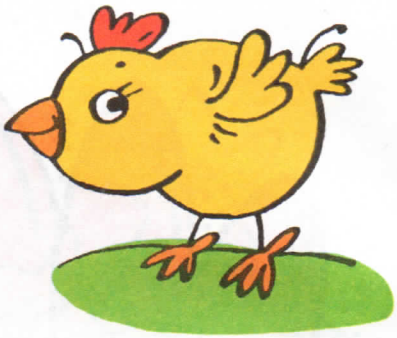

Запиши в клеточках ответы.

16 –

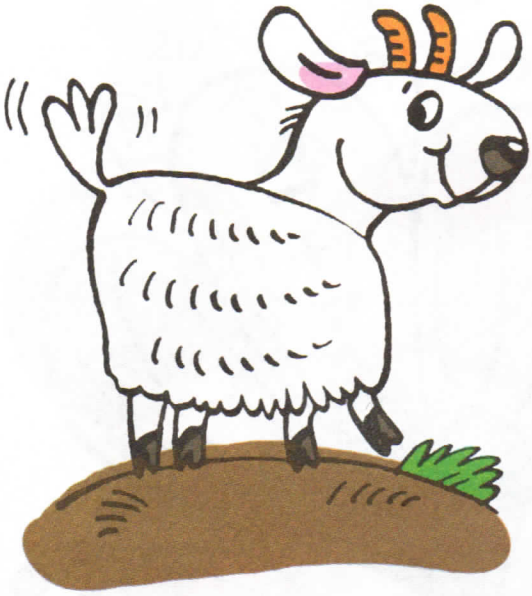

5 = ☐☐

18 –

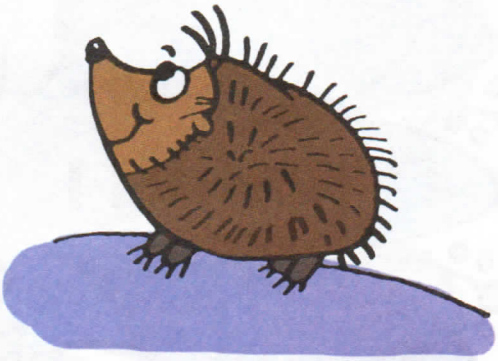

3 = ☐☐

15 –

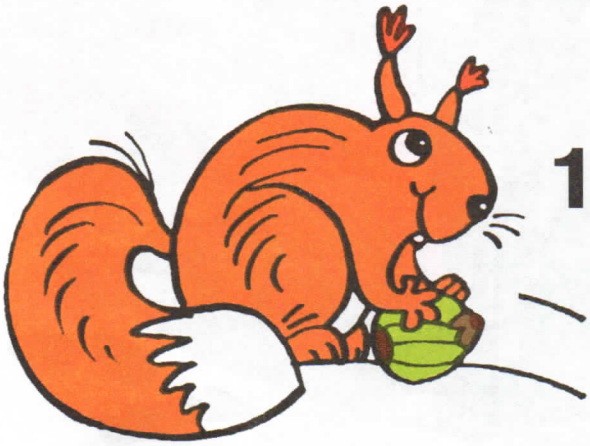

3 = ☐☐

17 – 4 = ☐☐

Запиши на каждом листике результат арифметического действия.

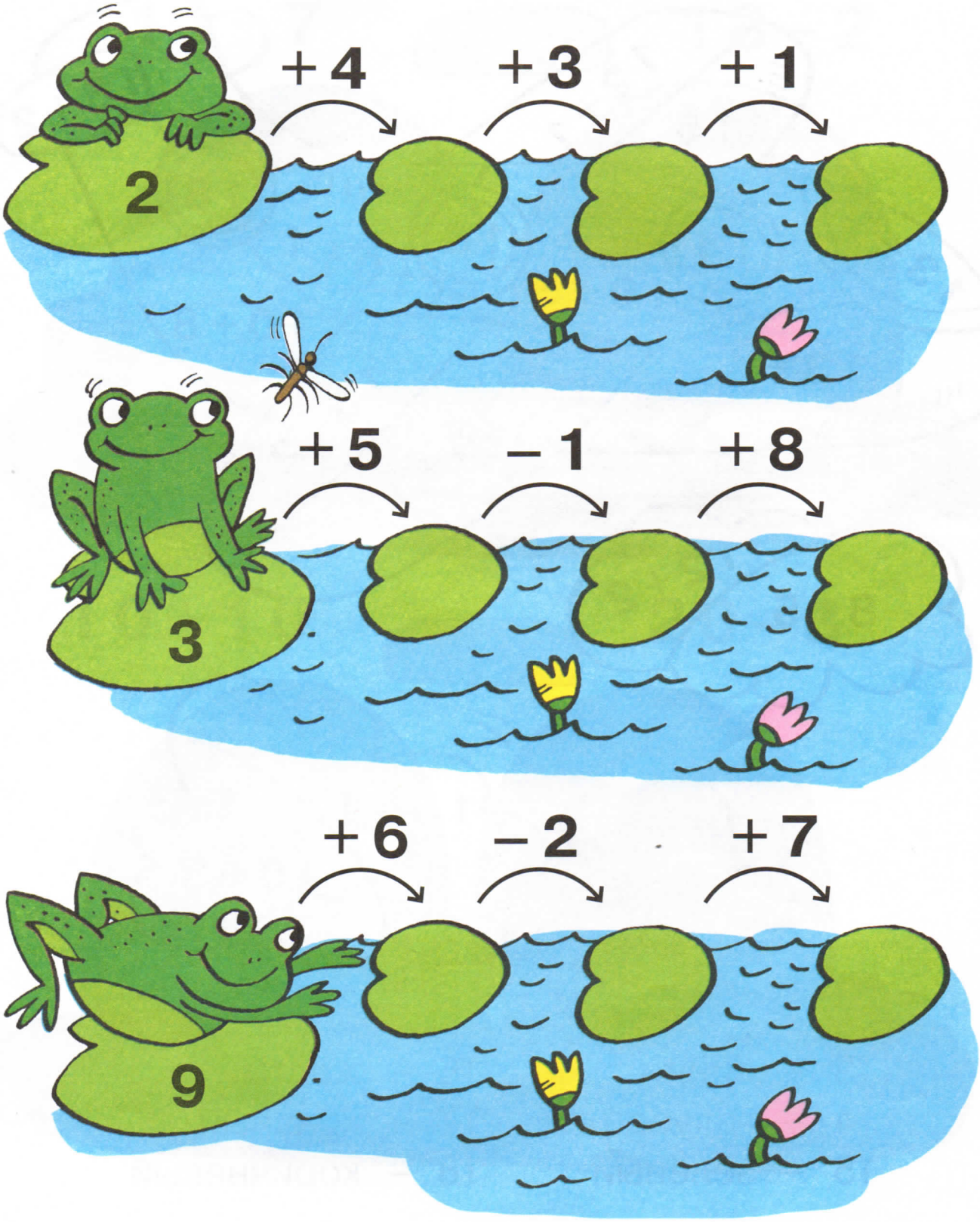

Реши примеры и раскрась картинку в соответствии с ответом. Наклей на страничку солнышко.

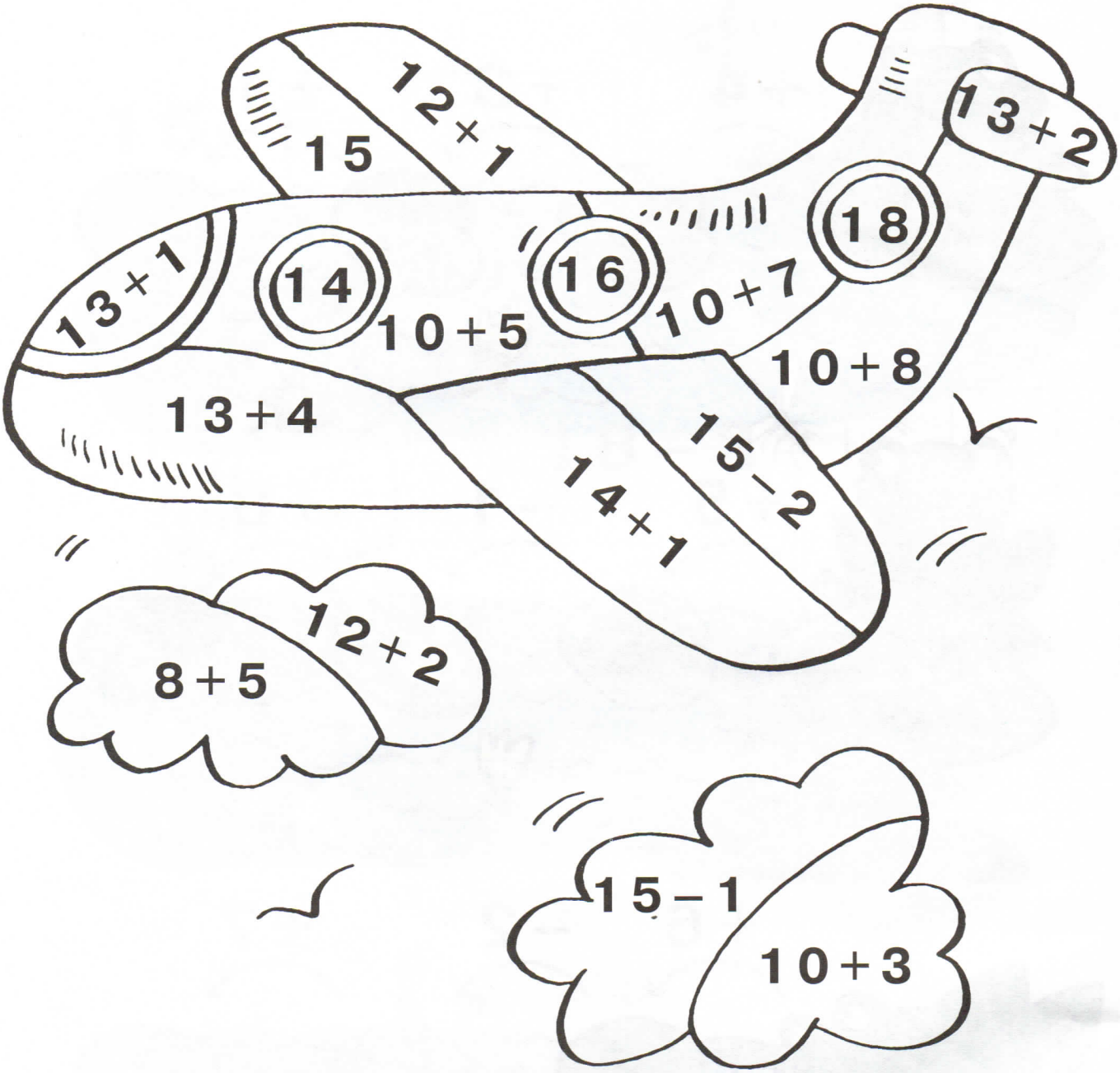

13	–	синий	16	–	жёлтый
14	–	голубой	17	–	красный
15	–	зелёный	18	–	коричневый

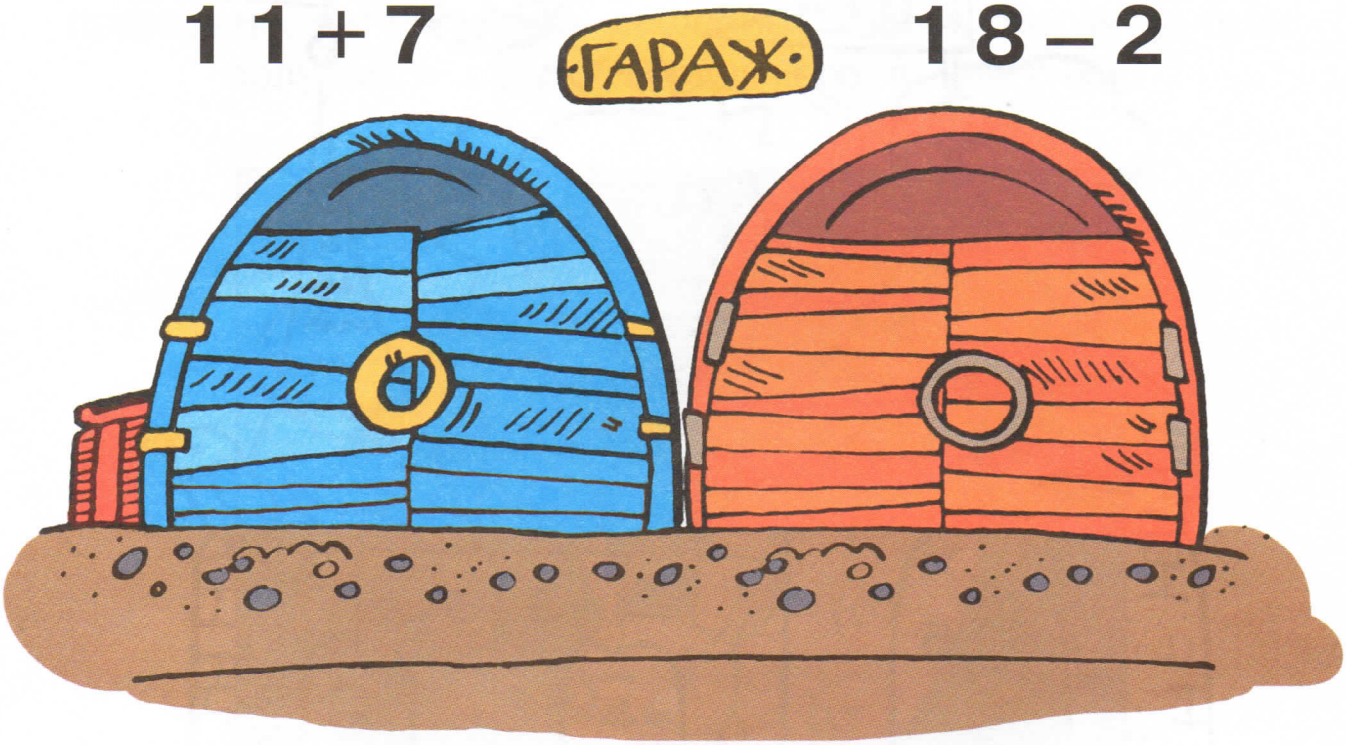

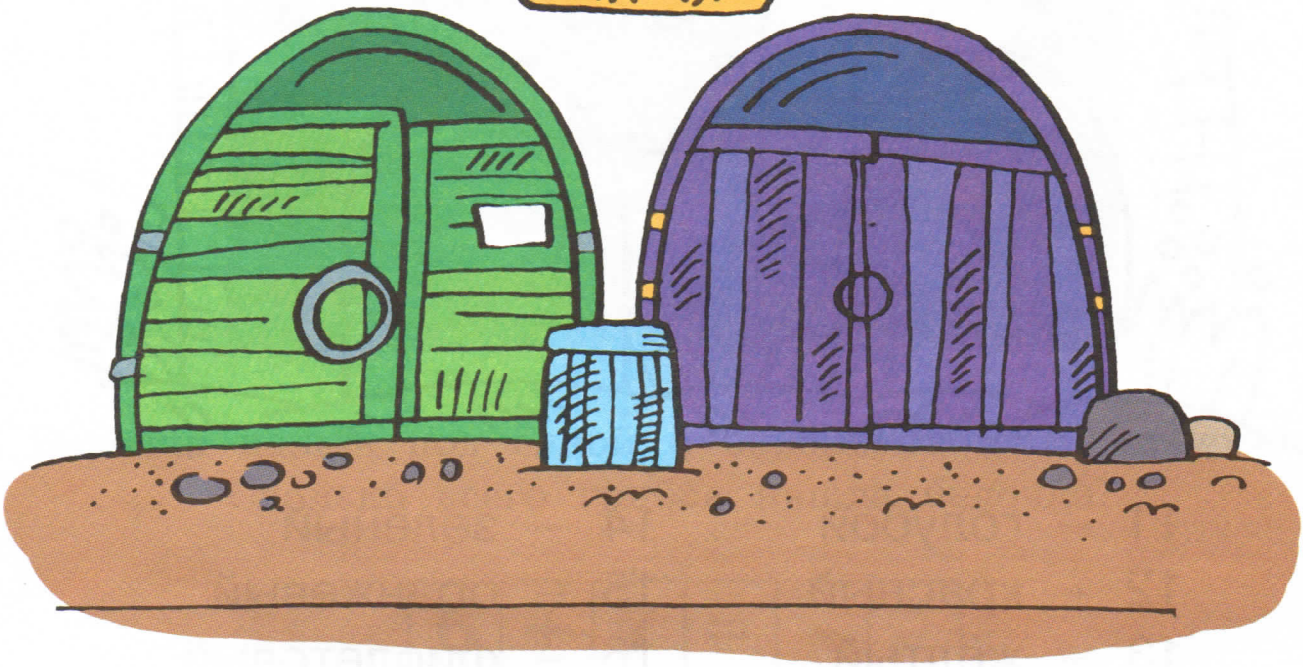

Реши примеры. Какую машинку нужно наклеить рядом с каждым гаражом?

11+7

18–2

10+10

20–3

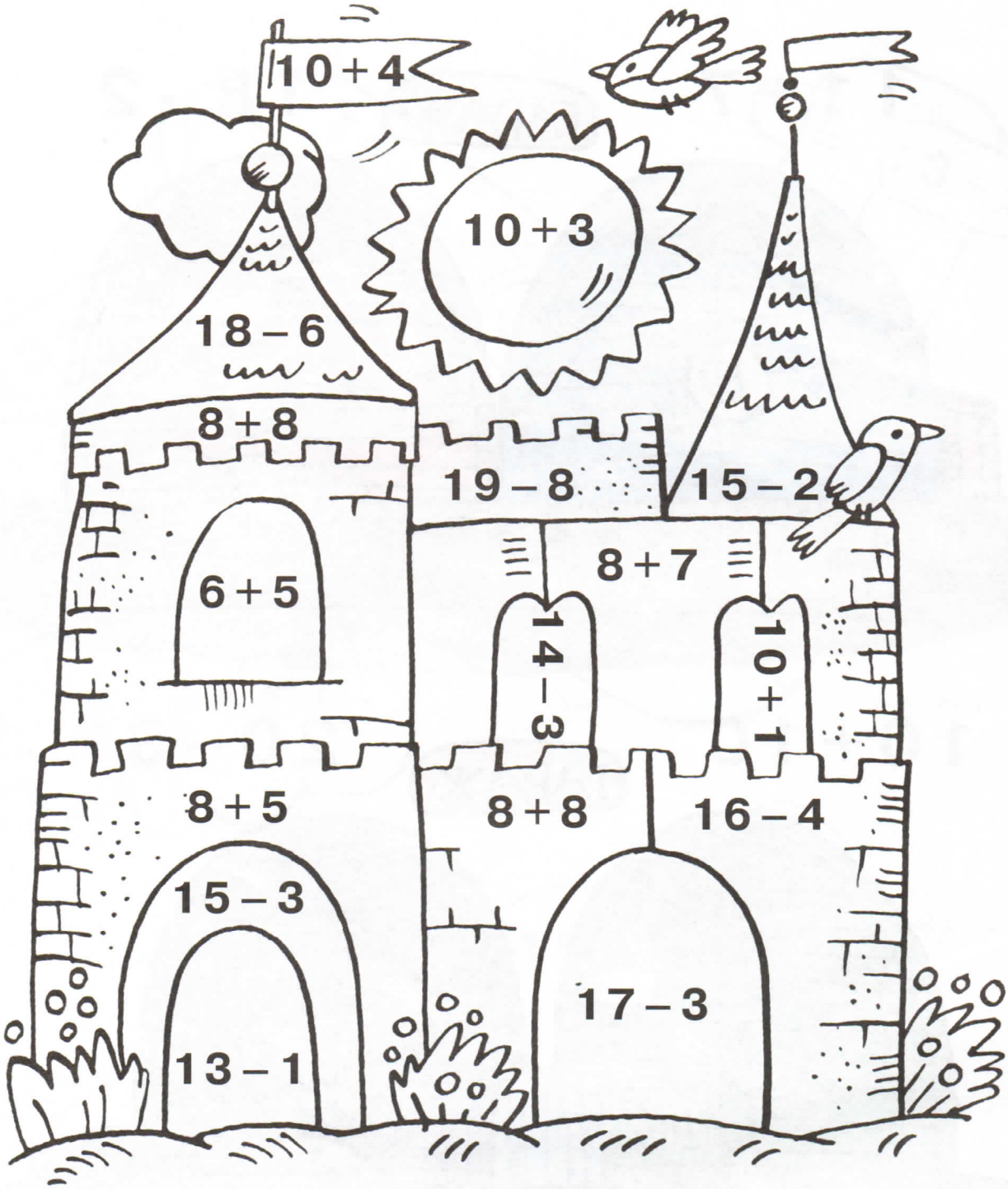

Реши примеры и правильно раскрась картинку.

11 – голубой
12 – красный
13 – жёлтый
14 – зелёный
15 – оранжевый
16 – фиолетовый

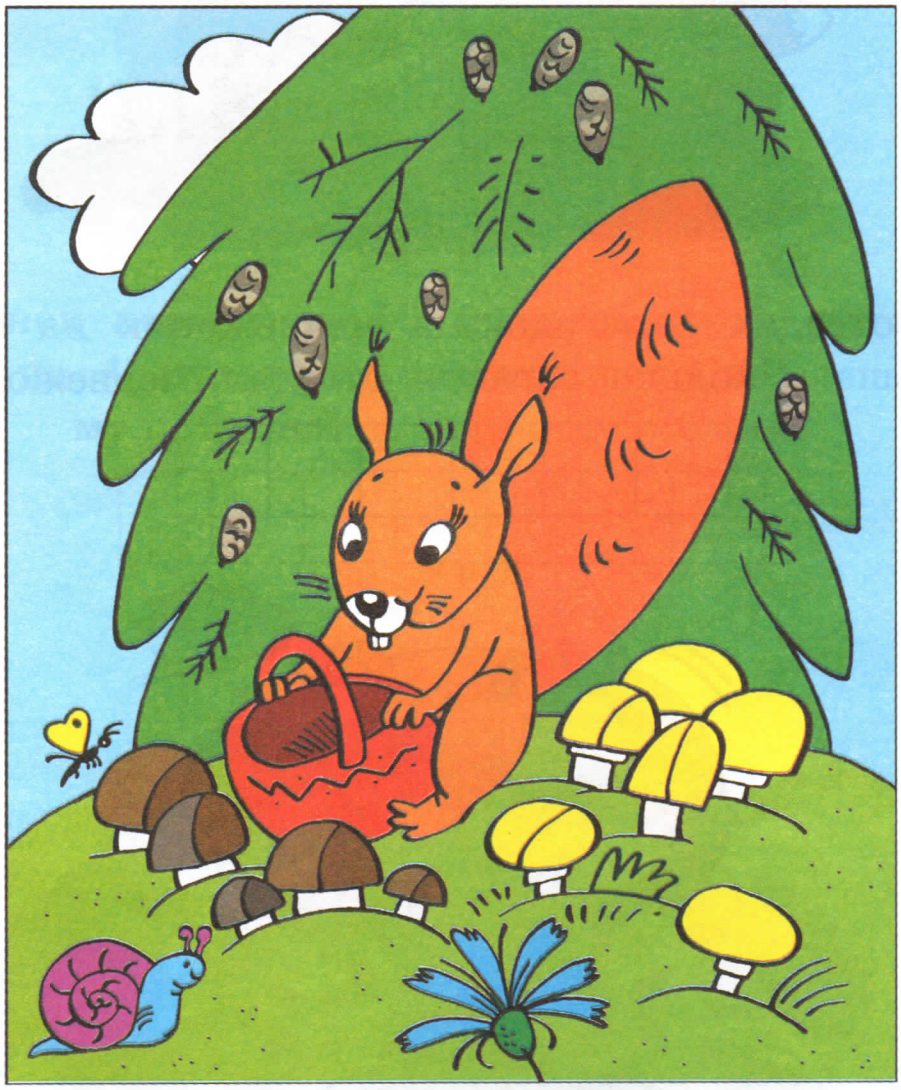

Умеешь ли ты решать задачи? В каждой задаче есть условие и вопрос. Прочитай задачу. Найди в ней условие и вопрос. Наклей на страничку недостающие картинки. Решение задачи записывается в виде примера. Проверь, правильно ли записано решение задачи. Какой у тебя получился ответ? Впиши его в клеточки.

Белочка нашла под ёлкой 6 боровиков и 7 сыроежек. Сколько всего грибов нашла белочка?

6	+	7	=		

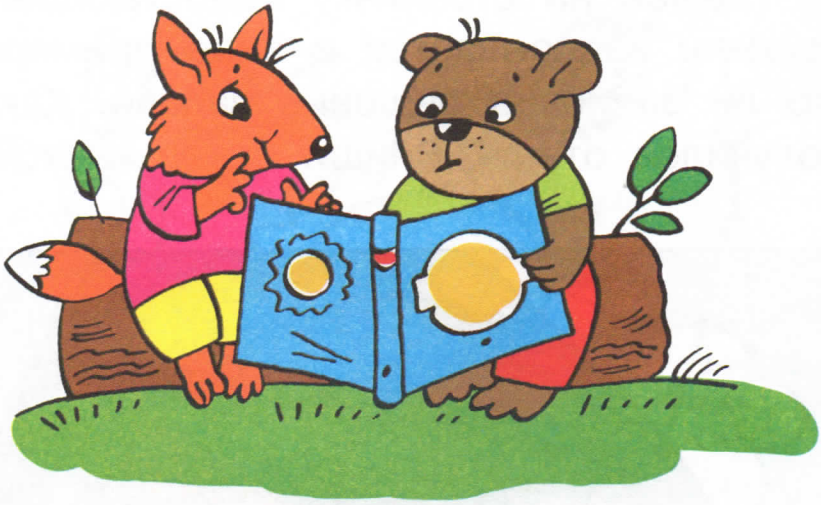

Реши задачки на сложение. Правильно запиши в клеточках их решение и ответ.

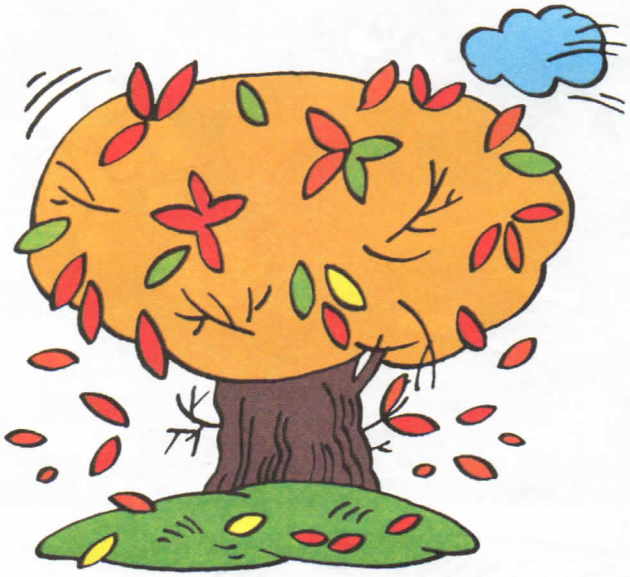

Лисёнок отгадал 8 загадок, а медвежонок на 5 загадок больше. Сколько загадок отгадал медвежонок?

Сначала с дерева упало 11 листиков, затем ещё 4 листика. Сколько всего листиков упало с дерева?

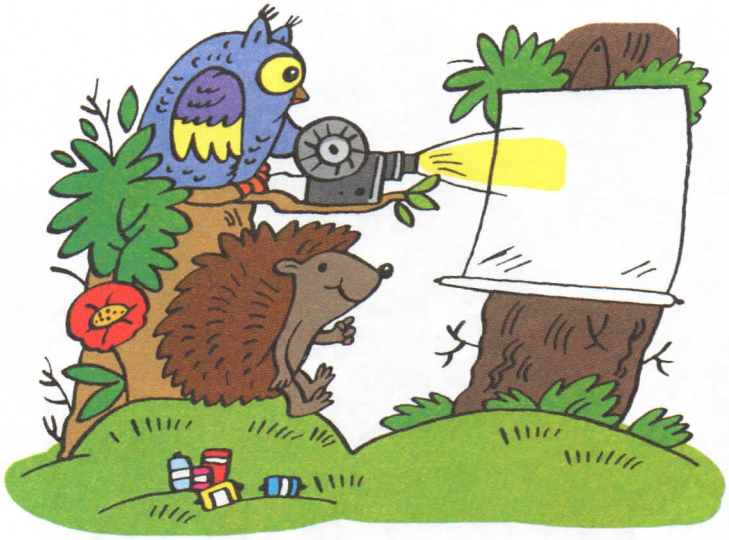

Реши задачки на вычитание.

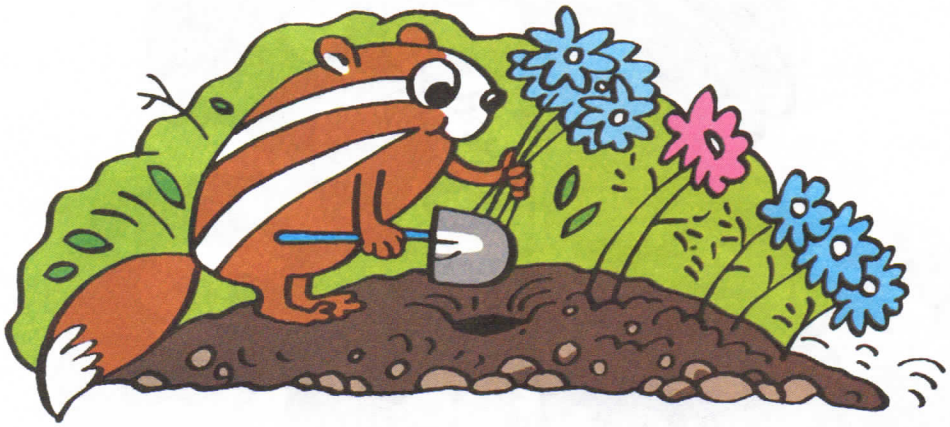

Совёнок посмотрел 16 мультфильмов, а ёжик на 4 мультфильма меньше. Сколько мультфильмов посмотрел ёжик?

Барсучонок посадил около своего домика 20 цветочков, но 7 цветочков завяли. Сколько цветочков осталось?

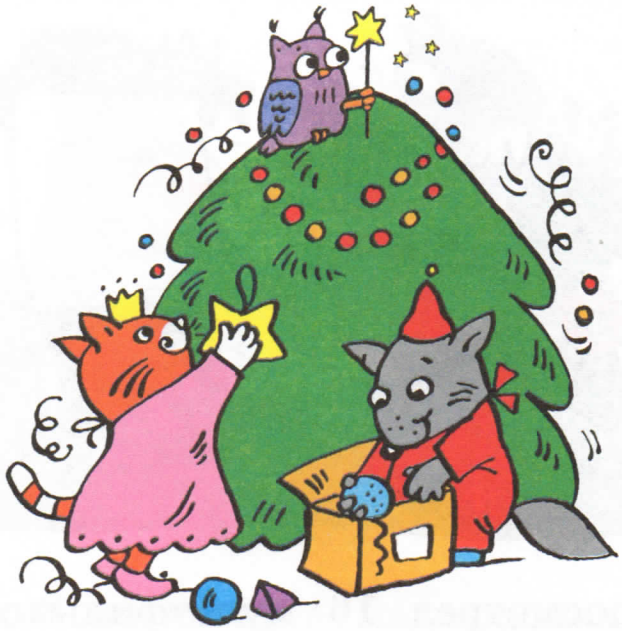

Реши задачки. Наклей рядом с каждой картинкой ответ.

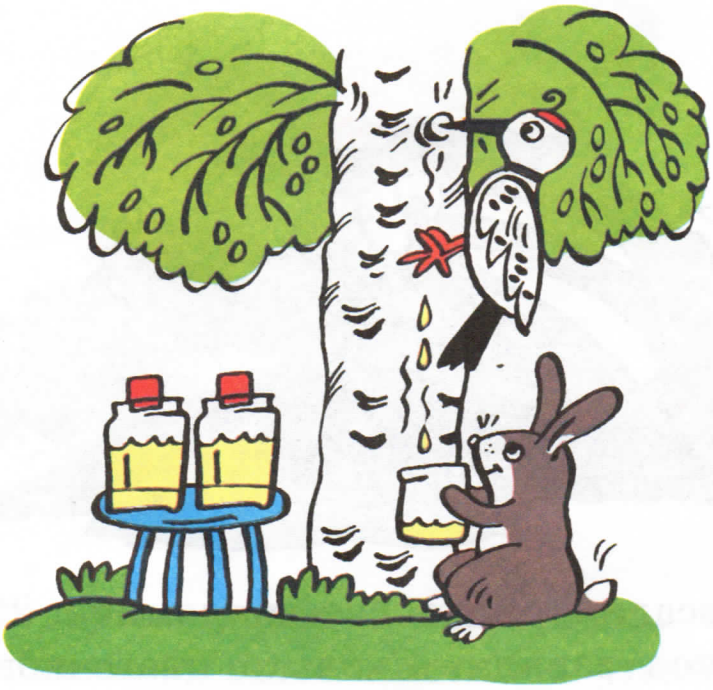

Котёнок, волчонок и совёнок повесили на ёлочку по 5 ёлочных игрушек. Сколько всего ёлочных игрушек повесили зверята на ёлочку?

В одной банке умещается 4 стакана берёзового сока. Сколько стаканов сока уместится в трёх таких банках?

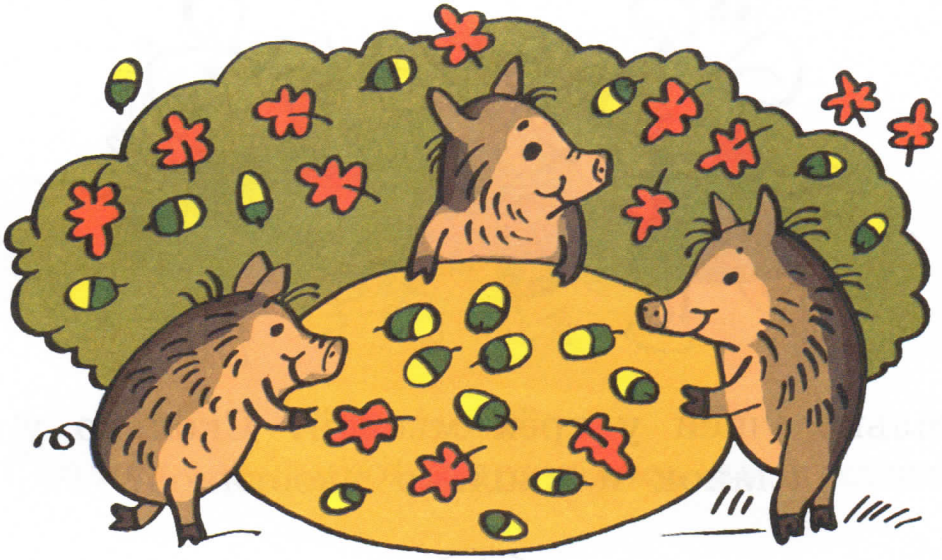

Реши задачки. Наклей рядом с каждой картинкой ответ.

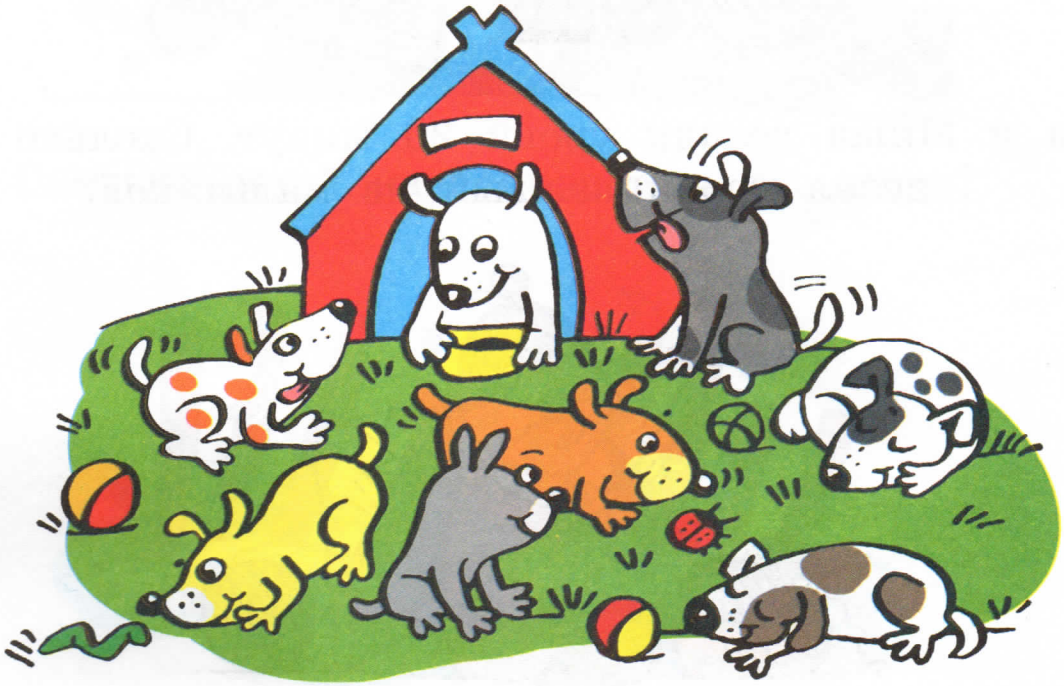

Три кабанчика собрали 18 желудей. Помоги разделить им 18 желудей поровну. Сколько желудей должно быть у каждого кабанчика?

У щенка три «сестрёнки» и четыре «братишки». Сколько всего щенят?

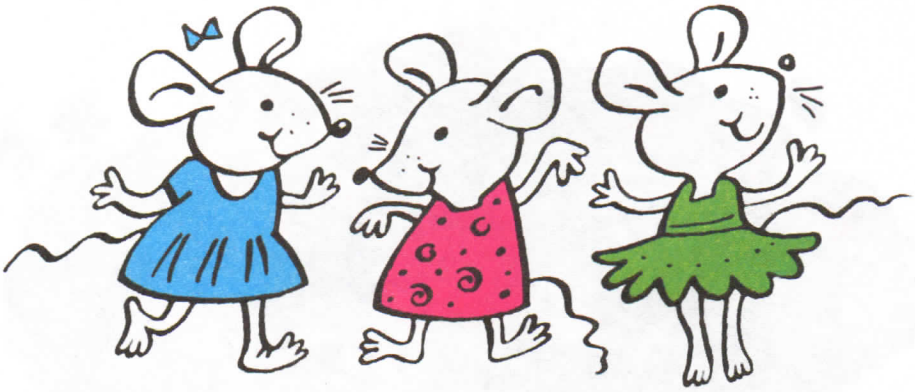

Реши «хитрые» задачки.

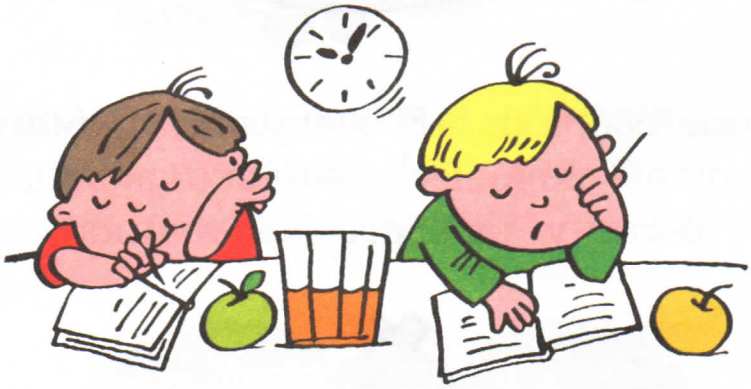

Сколько ушей у трёх мышей? Сколько у них лапок и сколько хвостиков?

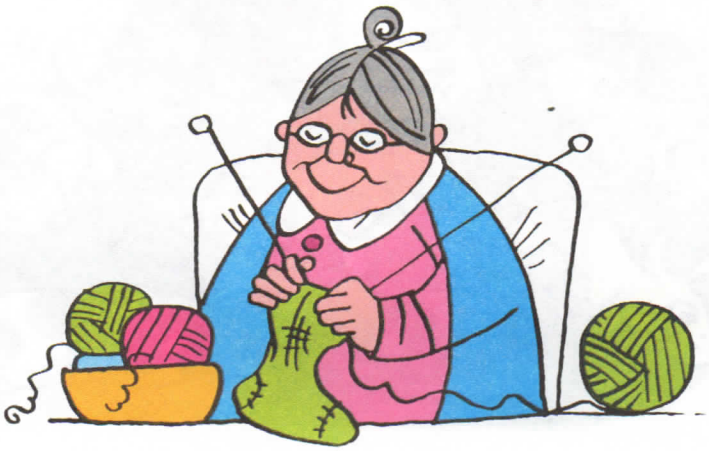

Коля и Миша делали уроки 20 минут. Сколько минут делал уроки каждый из мальчиков?

Бабушка связала внукам 8 носочков. Сколько внуков у бабушки?

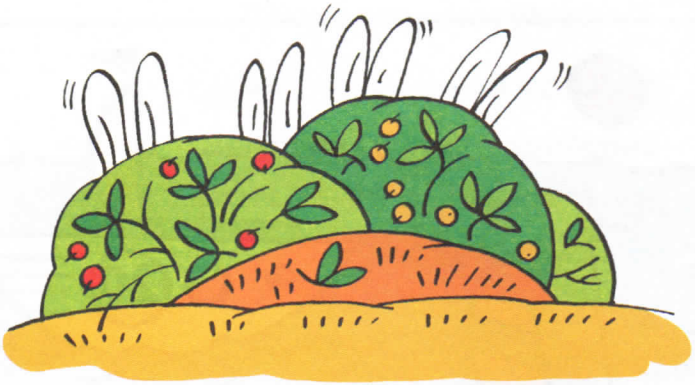

Наклей рядом с каждой картинкой правильный ответ.

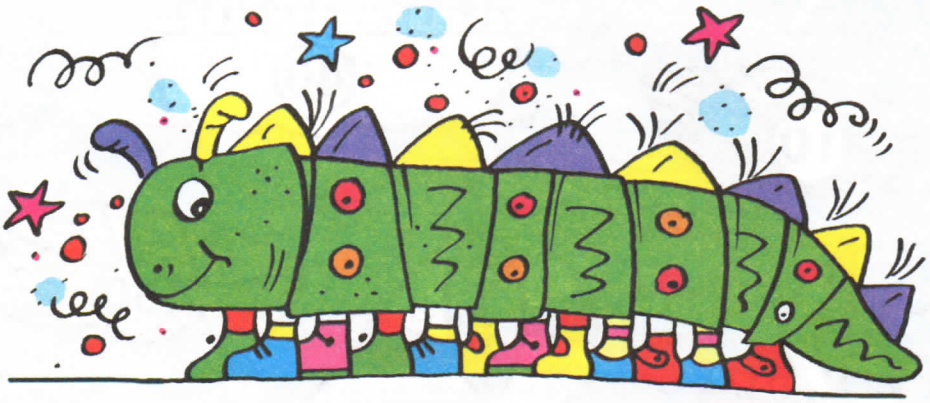

Сколько зайчиков спряталось за кустом?

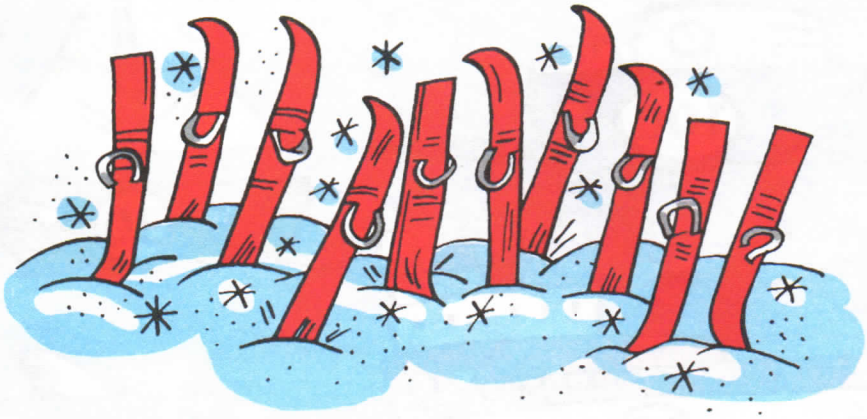

Сколько детей надели костюм гусеницы?

Сколько лыжников смогут прокатиться на этих лыжах?

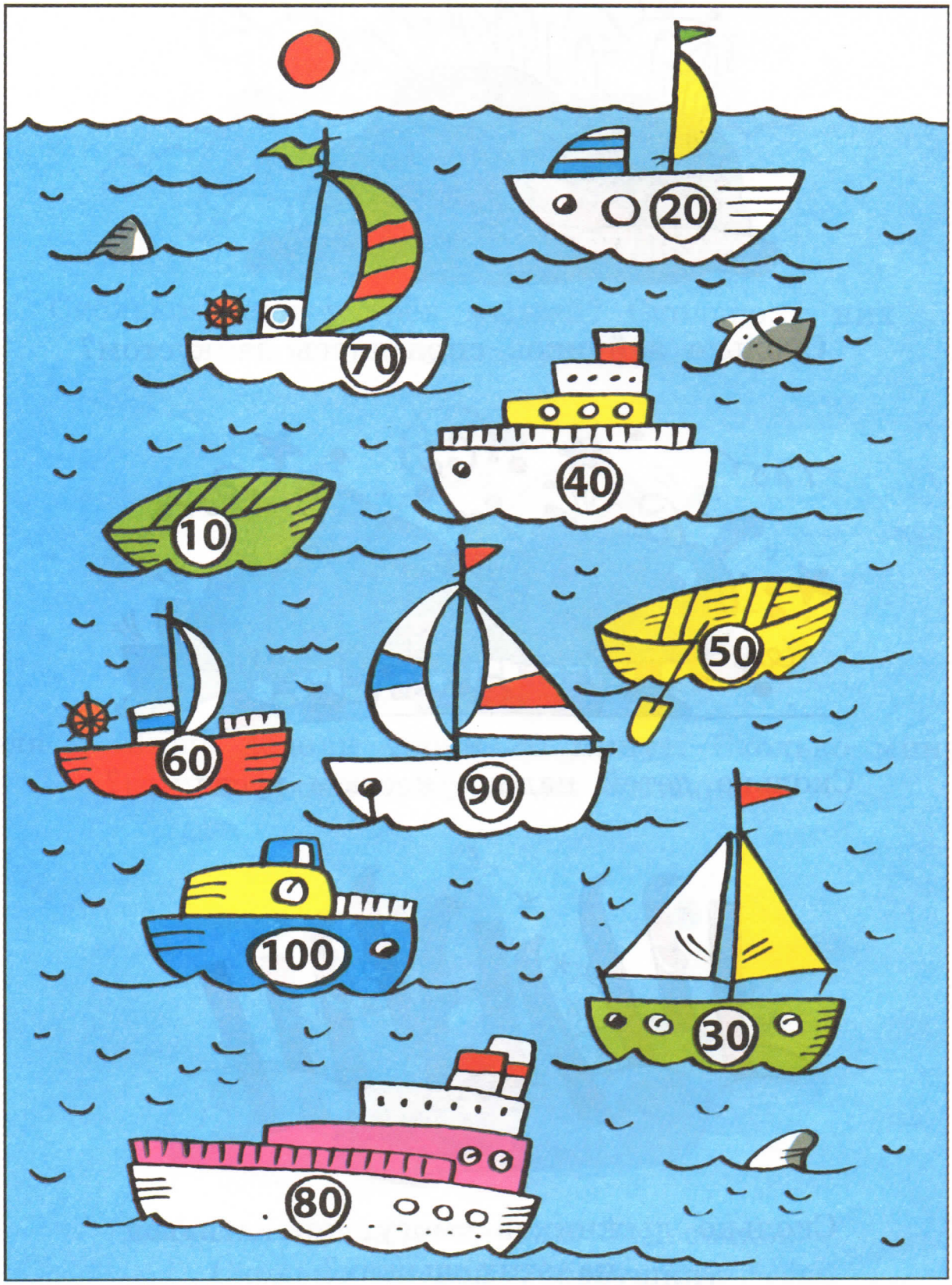

Сосчитай десятками до 100. Соедини кораблики по порядку.